МОСКОВСКИЙ
ФИЗИКО-ТЕХНИЧЕСКИЙ
ИНСТИТУТ

ОЛИМПИАДА "ФИЗТЕХ"
ПО МАТЕМАТИКЕ

11 КЛАСС. Вариант 2

1. [3 балла] Найдите все действительные значения x, при каждом из которых существует геометрическая прогрессия, состоящая из действительных чисел и такая, что её четвёртый член равен $\sqrt{\dfrac{15x+6}{(x-3)^3}}$, десятый член равен $x+4$, а двенадцатый член равен $\sqrt{(15x+6)(x-3)}$.

2. [4 балла] Решите систему уравнений

$$\begin{cases} \sqrt{x+7}-\sqrt{5-x-3z}+6=2\sqrt{y-2x-x^2+z}, \\ |y-20|+2|y-35|=\sqrt{225-z^2}. \end{cases}$$

3. [5 баллов] Найдите все значения параметра p, при которых уравнение

$$\cos 3x + 6\cos x = 3\cos 2x + p$$

имеет хотя бы одно решение. Решите это уравнение при всех таких p.

4. [5 баллов] Две окружности ω_1 и ω_2 пересекаются в точках A и B, а их общая касательная имеет с ω_1 и ω_2 общие точки C и D соответственно, причём точка B расположена ближе к прямой CD, чем точка A. Луч CB пересекает ω_2 в точках B и E. Найдите отношение $ED : CD$, если диагональ AD четырёхугольника $ACDE$ делит отрезок CE в отношении $9:25$, считая от вершины C.

5. [4 балла] Дан клетчатый прямоугольник 150×200. Сколькими способами можно закрасить 8 клеток этого прямоугольника так, чтобы закрашенное множество обладало хотя бы одной из следующих симметрий: относительно центра прямоугольника, относительно любой из двух "средних линий" прямоугольника ("средней линией" прямоугольника назовём отрезок, соединяющий середины двух его противоположных сторон). Ответ дайте в виде выражения, содержащего не более трёх членов (в них могут входить факториалы, биномиальные коэффициенты).

6. [4 балла] Найдите все тройки целых чисел $(a;b;c)$ такие, что:

   - $a > b$,
   - число $a-b$ не кратно 3,
   - число $(a-c)(b-c)$ является квадратом некоторого простого числа,
   - выполняется равенство $a+b^2=820$.

7. [6 баллов] В основании призмы лежит равносторонний треугольник со стороной 2. Площади её боковых граней равны 5, 5 и 4. Найдите высоту призмы.

На одной странице можно оформлять **только одну** задачу. Отметьте **крестиком** номер задачи, решение которой представлено на странице. Также укажите номер страницы и суммарное количество страниц в решении каждой задачи отдельно.

1 [X] 2 [ ] 3 [ ] 4 [ ] 5 [ ] 6 [ ] 7 [ ]

СТРАНИЦА 1 ИЗ 1

Если отмечено более одной задачи или не отмечено ни одной задачи, страница считается черновиком и не проверяется. **Страницы по каждой из задач нумеруются отдельно.** Порча QR-кода недопустима!

Задача 1.

Пусть q – это отношение любого элемента геом. последовательности к предыдущему. Тогда

$$q^8 = \frac{\sqrt{(15x+6)(x-3)}}{\sqrt{(15x+6)(x-3)^{-1}}} = \sqrt{(x-3)^4} = (x-3)^2 \Rightarrow$$

$$\Rightarrow q = \pm\sqrt[8]{(x-3)^2} = \pm\sqrt[4]{|x-3|}$$

$$(x+4)q^2 = \sqrt{(15x+6)(x-3)} \quad \Big| \; x \geq -4, \text{ иначе } (x+4)q^2 < 0 \text{ и } \sqrt{(15x+6)(x-3)} \geq 0 \Rightarrow$$

$$\Rightarrow (x+4)^2 q^4 = (15x+6)(x-3) \Rightarrow (x^2+16+8x)|x-3| = (15x+6)(x-3)$$

$x \neq 3$ (иначе 0 сход.); $x > 3 \Rightarrow x^2+16+8x = 15x+6 \Rightarrow x^2-7x+10=0 \Rightarrow$

$\Rightarrow x \in \{5;2\}$, но $x>3 \Rightarrow \boxed{x=5}$.

$x<3 \Rightarrow -(x^2+16+8x) = 15x+6 \Rightarrow x^2+23x+22=0 \Rightarrow x=-1;-22$.

Но при $x=-22$ 4-ый и 12-ый члены положительны, а 10-й – отрицателен, чего быть не может, т.к. в геом. прогрессии знаки либо постоянны, либо чередуются.

Заметим, что при $x=-1$ все члены последовательности – вещественны; например $\sqrt{(15x+6)(x-3)} = \sqrt{(-9)(-4)} = \sqrt{36} = 6$

Ответ: -1; 5

На одной странице можно оформлять **только одну** задачу. Отметьте **крестиком** номер задачи, решение которой представлено на странице. Также укажите номер страницы и суммарное количество страниц в решении каждой задачи отдельно.

1 ☐ 2 ☒ 3 ☐ 4 ☐ 5 ☐ 6 ☐ 7 ☐

СТРАНИЦА ? ИЗ ?

Если отмечено более одной задачи или не отмечено ни одной задачи, страница считается черновиком и не проверяется. **Страницы по каждой из задач нумеруются отдельно.** Порча QR-кода недопустима!

Задача 2.

$\sqrt{225-z^2} \le \sqrt{225} = 15$

При $y=35$ $|y-20|+2|y-35|=15$ и при увеличении/уменьшении y от $y=35$ ~~[illegible]~~ $2|y-35|$ растёт быстрее, чем уменьшается (а то и увеличивается) $|y-20| \Rightarrow |y-20|+2|y-35|>15$ при $y \ne 35 \Rightarrow y=35;\ z=0$

$\sqrt{x+7}-\sqrt{5-x}+6=2\sqrt{35-2x-x^2}=2\sqrt{-(x+7)(x-5)}$

~~$\sqrt{x+7}-\sqrt{-(x-5)}=2\sqrt{-(x+7)(x-5)}-6$~~

$x \ge -7;\ x \le 5$

$\sqrt{x+7}+6=2\sqrt{-(x+7)(x-5)}+\sqrt{-(x-5)}=\sqrt{-(x-5)}\left(2\sqrt{(x+7)}+1\right)$

~~Решения симметричны относительно -1 (т.е. если x_0 – решение, то и $-x_0-1$ – решение), т.к. выражение~~

~~При $x=-7$ $\sqrt{x+7}+6=\sqrt{5-x}\,(2\sqrt{x+7}+1) \Rightarrow \sqrt{6}+6=\sqrt{6}(2\sqrt{}$~~

При $x=-7$ $\sqrt{6}+6<2\cdot 6+\sqrt{6}$

При $x=-7$ $6>\sqrt{72}$

При $x=5$ $\sqrt{72}+6>0$

Ответ: (; 35; 0); (; 35; 0)

На одной странице можно оформлять **только одну** задачу. Отметьте **крестиком** номер задачи, решение которой представлено на странице. Также укажите номер страницы и суммарное количество страниц в решении каждой задачи отдельно.

1 ☐ 2 ☐ 3 ☒ 4 ☐ 5 ☐ 6 ☐ 7 ☐

СТРАНИЦА __ ИЗ __

Если отмечено более одной задачи или не отмечено ни одной задачи, страница считается черновиком и не проверяется. **Страницы по каждой из задач нумеруются отдельно.** Порча QR-кода недопустима!

Задача 3

$\cos 3x + 6\cos x = 3\cos 2x + p \Leftrightarrow 4\cos^3 x - 3\cos x + 6\cos x = 6\cos^2 x - 3 + p \Leftrightarrow$

$\Leftrightarrow 4\cos^3 x - 6\cos^2 x + 3\cos x + 3 - p = 0.$

$f(t) = 4t^3 - 6t^2 + 3t \Rightarrow f'(t) = 12t^2 - 12t + 3 = 3(4t^2 - 4t + 1) = 3(2t-1)^2 \geq 0$

$\min(f(t); t \in [-1;1]) = f(-1) = -13;\ \max(f(t); t \in [-1;1]) = f(1) = 1 \Rightarrow$

$\boxed{t \in [-1;1] \Rightarrow f(t) \in [-13;1]} \Rightarrow -(3-p) \in [-13;1] \Rightarrow p-3 \in [-13;1] \Rightarrow p \in [-10;4]$

На одной странице можно оформлять **только одну** задачу. Отметьте **крестиком** номер задачи, решение которой представлено на странице. Также укажите номер страницы и суммарное количество страниц в решении каждой задачи отдельно.

1 ☐ 2 ☐ 3 ☐ 4 ☒ 5 ☐ 6 ☐ 7 ☐

СТРАНИЦА 1 ИЗ 1

Если отмечено более одной задачи или не отмечено ни одной задачи, страница считается черновиком и не проверяется. **Страницы по каждой из задач нумеруются отдельно.** Порча QR-кода недопустима!

Задача 4.

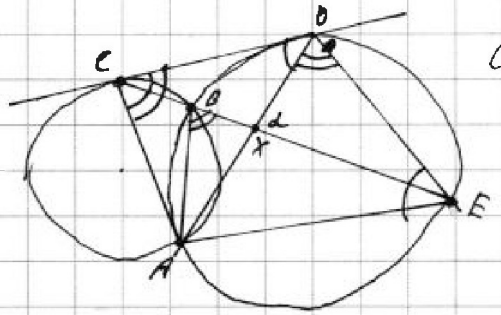

$CX : XE = 9 : 25$

$\angle AED = \angle CDA$

$\angle DCA = 180° - \angle CBA = 180° - (180° - \angle EBA) = \angle EBA = \angle ADE$

$\triangle ADE \sim \triangle ACD$ $(\angle AED = \angle CDA$ и $\angle DCA = \angle EDA) \Rightarrow \frac{CD}{DE} = \sqrt{\frac{S_{ACD}}{S_{ADE}}}$

$\angle DXE = \alpha$

$$\frac{S_{ACD}}{S_{ADE}} = \frac{S_{AXC} + S_{DXC}}{S_{AXE} + S_{DXE}} = \frac{\frac{1}{2}(AX \cdot CX \cdot \sin\alpha) + \frac{1}{2}(DX \cdot CX \cdot \sin(180° - \alpha))}{\frac{1}{2}(AX \cdot EX \cdot \sin(180° - \alpha)) + \frac{1}{2}(DX \cdot EX \cdot \sin\alpha} =$$

$$= \frac{AX \cdot CX \cdot \sin\alpha + DX \cdot CX \cdot \sin\alpha}{AX \cdot EX \cdot \sin\alpha + DX \cdot EX \cdot \sin\alpha} = \frac{CX \cdot \sin\alpha (AX + DX)}{EX \cdot \sin\alpha (AX + DX)} = \frac{CX}{EX} = \frac{9}{25} \Rightarrow$$

$$\Rightarrow \frac{CD}{DE} = \frac{3}{5}$$

Ответ: 5 : 3.

На одной странице можно оформлять **только одну** задачу. Отметьте **крестиком** номер задачи, решение которой представлено на странице. Также укажите номер страницы и суммарное количество страниц в решении каждой задачи отдельно.

1 ☐ 2 ☐ 3 ☐ 4 ☐ 5 ☒ 6 ☐ 7 ☐

СТРАНИЦА 1 ИЗ 2

Если отмечено более одной задачи или не отмечено ни одной задачи, страница считается черновиком и не проверяется. **Страницы по каждой из задач нумеруются отдельно.** Порча QR-кода недопустима!

Задача 5.

Пусть $F(1;2;3)$ – кол-во способов раскрасить в клетках так, чтобы выполнялись условия 1, 2 и 3*. Аналогично, $F(1;2)$ – кол-во способов раскраски с выполнением условий 1 и 2 (условие 3 может выполняться или не выполняться, неважно), $F(1)$ – с выполнением условия 1 и т.д.

Заметим, что выполнение любых двух условий влечёт выполнение всех трех. Вот примеры:

1 и 2 => 3

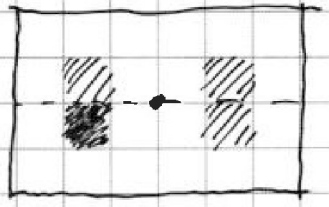

2 и 3 => 1

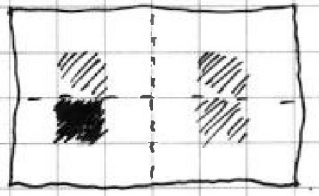

Поэтому $F(1;2)=F(1;2;3)$, $F(2;3)=F(1;2;3)$, $F(1;3)=F(1;2;3)$

По формуле включений-исключений искомый ответ – это $F(1)+F(2)+F(3)-F(1;2)-F(2;3)-F(1;3)+F(1;2;3)=$

$=F(1)+F(2)+F(3)-2\cdot F(1;2;3)$. Посчитаем каждую из функций:

$F(1)$. Мы можем ~~раскрасить~~ закрасить 4 клетки в левой половине прямоугольника и докрасить оставшиеся 4 в правой половине единственным способом. (Из-за симметрии в любой раскраске в каждой из половин одинаковое кол-во закрашенных клеток). Поэтому $F(1)=C_{50\cdot100}^{4}=C_{5000}^{4}$

На одной странице можно оформлять **только одну** задачу. Отметьте **крестиком** номер задачи, решение которой представлено на странице. Также укажите номер страницы и суммарное количество страниц в решении каждой задачи отдельно.

1 ☐ 2 ☐ 3 ☐ 4 ☐ 5 ☒ 6 ☐ 7 ☐

СТРАНИЦА 2 ИЗ 2

Если отмечено более одной задачи или не отмечено ни одной задачи, страница считается черновиком и не проверяется. **Страницы по каждой из задач нумеруются отдельно.** Порча QR-кода недопустима!

Задача 5 (прод.)

Аналогично доказывается, что $F(2) = C_{15000}^4$ и $F(1) = C_{15000}^4$,

(хоть и в $F(2)$ берётся нижняя, а не левая половина, в ней то же кол-во клеток)

$F(1;2;3)$. Мы можем закрасить любые 2 клетки в левой нижней четверти и докрасить оставшиеся единственным образом (в силу 2 и 3 в каждой четверти одинаковое кол-во закрашенных клеток - 2). Поэтому $F(1;2;3) =$

$= C_{35\cdot100}^2 = C_{3500}^2$

Т.е. искомый ответ равен $3\cdot C_{15000}^4 - 2\cdot C_{3500}^2$

* условие 1 - симметрия относительно центра

условие 2 - симметрия относительно горизонтальной сред. лин.

условие 3 - симметрия относительно вертикальной средней линии

Ответ: $3\cdot C_{15000}^4 - 2\cdot C_{3500}^2$

На одной странице можно оформлять **только одну** задачу. Отметьте **крестиком** номер задачи, решение которой представлено на странице. Также укажите номер страницы и суммарное количество страниц в решении каждой задачи отдельно.

1 ☐ 2 ☐ 3 ☐ 4 ☐ 5 ☐ 6 ☒ 7 ☐

СТРАНИЦА 1 ИЗ 1

Если отмечено более одной задачи или не отмечено ни одной задачи, страница считается черновиком и не проверяется. **Страницы по каждой из задач нумеруются отдельно.** Порча QR-кода недопустима!

Задача 6.

$a = 820 - b^2$.

Т.к. $(a-c) \in \mathbb{Z}$ и $(b-c) \in \mathbb{Z}$ и $(a-c)(b-c) = p^2 \Rightarrow \begin{cases} a-c = p^2 \\ b-c = 1 \end{cases}$ или $\begin{cases} a-c = p \\ b-c = p \end{cases}$ или

$\begin{cases} a-c = 1 \\ b-c = p^2 \end{cases}$ или $\begin{cases} a-c = -p^2 \\ b-c = -1 \end{cases}$ или $\begin{cases} a-c = -p \\ b-c = -p \end{cases}$ или $\begin{cases} a-c = -1 \\ b-c = -p^2 \end{cases}$

Т.к. $a-c > b-c$, то $\begin{cases} a-c = p^2 \\ b-c = 1 \end{cases}$ (1) или $\begin{cases} a-c = -1 \\ b-c = -p^2 \end{cases}$ (2)

(1) $(a-c)-(b-c) = p^2-1$

(2) $(a-c)-(b-c) = -1-(-p^2) = p^2-1$

$\Rightarrow a-b = p^2-1 \Rightarrow 820 - b^2 - b = p^2-1 \Rightarrow$

$\Rightarrow b^2+b+p^2-821 = 0 \Rightarrow D = 1+4\cdot 821-4p^2 = 3285-4p^2$. Т.к. $b \in \mathbb{Z}$

$D \geq 0$ и $\sqrt{D} \in \mathbb{Z} \Leftrightarrow D = n^2 (n \in \mathbb{Z})$. $3285 \vdots 3 = 0$. $\forall x \in \mathbb{Z}$ $x^2 \bmod 3 \in \{0;1\}$

$D \bmod 3 = \left[\begin{array}{l} 0-4\cdot 1 \equiv -1 \equiv 2 \Rightarrow D \neq n^2 \\ 0-4\cdot 0 \Rightarrow p^2 \vdots 3 \Rightarrow p = \pm 3 \end{array}\right.$

$D = 3285-4\cdot 9 = 3285-36 = 3249 = 57^2 \Rightarrow b = \frac{-1 \pm 57}{2} \Rightarrow b \in \{-29; 28\}$

(A) $b = -29 \Rightarrow a = 820 - b^2 = 820 - 844 = -24$; $a-b = 5 \not\vdots 3$

$\left[\begin{array}{l} a-c = 9 \Rightarrow c = a-9 = -33 \\ a-c = -1 \Rightarrow c = a+1 = -23 \end{array}\right.$

(B) $b = 28 \Rightarrow a = 820 - 28^2 = 820 - 784 = 36$; $a-b = 8 \not\vdots 3$

$\left[\begin{array}{l} a-c = 9 \Rightarrow c = a-9 = 27 \\ a-c = -1 \Rightarrow c = a+1 = 37 \end{array}\right.$

Ответ: $(-24; -29; -33)$; $(-24; -29; -23)$; $(36; 28; 27)$; $(36; 28; 37)$.

На одной странице можно оформлять **только одну** задачу. Отметьте **крестиком** номер задачи, решение которой представлено на странице. Также укажите номер страницы и суммарное количество страниц в решении каждой задачи отдельно.

1	2	3	4	5	6	7
☐	☐	☐	☐	☐	☐	☐

СТРАНИЦА __ ИЗ __

Если отмечено более одной задачи или не отмечено ни одной задачи, страница считается черновиком и не проверяется. **Страницы по каждой из задач нумеруются отдельно.** Порча QR-кода недопустима!

На одной странице можно оформлять **только одну** задачу. Отметьте **крестиком** номер задачи, решение которой представлено на странице. Также укажите номер страницы и суммарное количество страниц в решении каждой задачи отдельно.

1 ☐ 2 ☐ 3 ☐ 4 ☐ 5 ☐ 6 ☐ 7 ☐

СТРАНИЦА __ ИЗ __

Если отмечено более одной задачи или не отмечено ни одной задачи, страница считается черновиком и не проверяется. **Страницы по каждой из задач нумеруются отдельно.** Порча QR-кода недопустима!

Черновик

$f(t) = f(-1) + \Delta \qquad \Delta = 3\int_{-1}^{t} (2t-1)^2 dt = 3\int_{-1}^{t} (4t^2-4t+1)\,dt = \left(\frac{4}{3}t^3 - 6t^2 + 3t + C\right)\Big|_{-1}^{t}$

$\Delta = 4t^3 - 6t^2 + 3t \Big|_{-1}^{t} = 4t^3 - 6t^2 + 3t + 13$

$225 - 2^2 = y^2 + 400 - 40y + 4y^2 + 5300 - 140y + 4|y-20||y-35|$

$5y^2 - 180y + 5300 + 4|y-20||y-35|$

$\begin{array}{r} 1250 \\ 25 \\ \hline 1225 \end{array}$

$\sqrt{5-x} = 2\sqrt{x+1} + 1$

$\sqrt{x+1} + 6 = \sqrt{5-x}\,(2\sqrt{x+1} + 1)$

$3 + 6 \qquad \sqrt{3} \qquad 6 + 1$

$2\sqrt{2} + 6 = 2(4\sqrt{2} + 1)$

$2\sqrt{2} + 6 = 8\sqrt{2} + 2$

$\sqrt{11} + 6 = 2\sqrt{11} + 1$

$2 + 6 = 2\sqrt{2}(8+1)$

$\sqrt{6} + 6 = \sqrt{6}(2\sqrt{6} + 1)$

$\sqrt{3} + 6 = 3(2\sqrt{3} + 1)$

$\sqrt{6} + 6 = \sqrt{6}(\sqrt{6} + 1)$

$\sqrt{10} + 6 = \sqrt{2}(2\sqrt{10} + 1)$

$3 + 6 = \sqrt{3}(8 + 1)$

На одной странице можно оформлять **только одну** задачу. Отметьте **крестиком** номер задачи, решение которой представлено на странице. Также укажите номер страницы и суммарное количество страниц в решении каждой задачи отдельно.

1 ☐ 2 ☐ 3 ☐ 4 ☐ 5 ☐ 6 ☐ 7 ☐

СТРАНИЦА __ ИЗ __

Если отмечено более одной задачи или не отмечено ни одной задачи, страница считается черновиком и не проверяется. **Страницы по каждой из задач нумеруются отдельно.** Порча QR-кода недопустима!

Черновик

$4\cos^3 x + 3\cos x = 6\cos^2 x - 1 + p$

$4\cos^3 x - 6\cos^2 x + 3\cos x + 1 - p = 0$

$a = 1 - p$

$t = \cos x$

$4t^3 - 6t^2 + 3t + a = 0$

$4t^3 - 6t^2 + 3t$

$\frac{1}{2} - \frac{1}{2} + \frac{1}{2}$

$t(4t^2 - 6t + 3) + a = 0$

$t(4t^2 + 3) + 3 - 6t^2 - 2 - p$

0	0
1	1
2	4
3	0
4	7
5	7
6	0
7	4
8	1

29

-1 1

$c = b - 1$

3,5

$p^2 = a - b - 1 = 820 - b^2 - b - 1$

$b^2 + b + p^2 - 875 = 0$

$D = 1 + 4 \cdot 875 - 4p^2$

3276

$D = 3277 - 4p^2$

$a = 820 - b^2$

-13

$a - c = -1$

$b - c = -p^2$

$a - b = p^2 - 1$

$820 - b^2 - b = p^2$

$b^2 + b + p^2 - 821 = 0$

$D = 1 + 4 \cdot 821 - 4p^2$

3284

$4p^2 \in \{0; 1; 3; 6;\}$

$p^2 \in \{0; 1; 3; 6\}$

$p^2 \in \{0; 1\}$

$p \in \{0; 4; 9\}$

29×29 $900 - 59$

841

841×4

3200

164

$\begin{array}{r} 1 \\ \times 4 \\ \hline 7 \\ \times 1 \\ \hline 7 \\ +35 \\ +35 \\ \hline 3249 \end{array}$

$\begin{array}{r} 1 \\ 28 \\ \times 28 \\ \hline +224 \\ +56 \\ \hline 784 \end{array}$

a

~~3267~~

~~3277~~

~~3081~~

~~3274~~ 484

~~2877 - 84~~

~~2100 - 7~~

~~2753~~ 4

$\begin{array}{r} 17 \\ \times 17 \\ \hline 119 \\ +17 \\ \hline 289 \\ \times 4 \\ \hline 1156 \end{array}$

$3277 - 1694$

400

240

16

2300

2560

2524

361 1200 240 4

3277

1156

2121

2077

2077 - 200

2877

$\begin{array}{r} 23 \\ \times 23 \\ \hline +69 \\ +46 \\ \hline 529 \end{array}$

1161

2116

На одной странице можно оформлять **только одну** задачу. Отметьте **крестиком** номер задачи, решение которой представлено на странице. Также укажите номер страницы и суммарное количество страниц в решении каждой задачи отдельно.

1 ☐ 2 ☐ 3 ☐ 4 ☐ 5 ☐ 6 ☐ 7 ☐

СТРАНИЦА __ ИЗ __

Если отмечено более одной задачи или не отмечено ни одной задачи, страница считается черновиком и не проверяется. **Страницы по каждой из задач нумеруются отдельно.** Порча QR-кода недопустима!

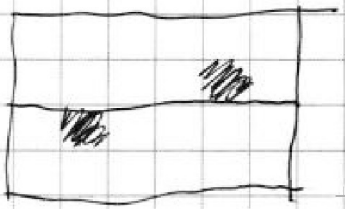

150·100 □ ×4 − (75·100 □ ×2 + Черновик

F(a, ,) + F(, b,)

F(a,b,c) = F(, ,) − F(a, ,) − F(, b,) − F(, , c) +

+ F(a,b,) + F(a, , c) + F(, b, c)

ans = (1) + (2) + (3) − (1,2) − (2,3) − (1;3) + (1;2;3)

ans = (1) + (2) + (3) − 2 · (1;2;3)

$p \equiv 3;4$

$p^2 \equiv 2 \mod 7$

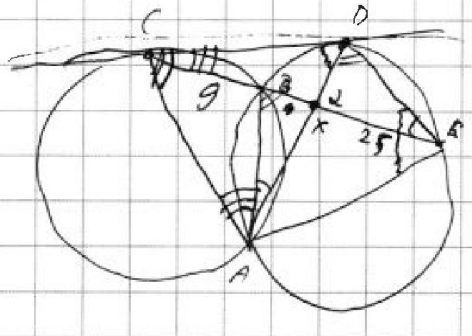

S = Cx · xA · sin α + Cx · xD · sin α =

= Cx · sin α · AD

$D_1 = 3277 - 4p^2$

400

293
4
87
×151
149
285
3249

~~30~~

~~1~~ 35

2 48

3 55

~~4~~ 58

~~5~~ 45

~~6~~ 48

7 68

31

3+5+4+4 = 16 + (?2)

~~29~~ 841

~~28~~ 786

$p < 10$

$a - b - 1 = p^2$

$b - a - 1 = p^2$

$a - b + 1 = p^2$

819

$p^2 \vdots 9 \Rightarrow p \vdots 3$

$p = 3$

$D_2 = 3285 - 4p^2$

3285 − 36

3249

57

$a = 820 - b^2$

$D = 1 - 4p^2 + 4 \cdot 819$

827

$820 - b^2 - b \pm 1 = p^2$

$b = \frac{-1 \pm 55}{2} = \frac{-30}{29}$

$b^2 + b^2 + p^2 - 819 = 0$

− 827

На одной странице можно оформлять **только одну** задачу. Отметьте **крестиком** номер задачи, решение которой представлено на странице. Также укажите номер страницы и суммарное количество страниц в решении каждой задачи отдельно.

1 ☐ 2 ☐ 3 ☐ 4 ☐ 5 ☐ 6 ☐ 7 ☐

СТРАНИЦА __ ИЗ __

Если отмечено более одной задачи или не отмечено ни одной задачи, страница считается черновиком и не проверяется. **Страницы по каждой из задач нумеруются отдельно.** Порча QR-кода недопустима!

$y^8 = \sqrt{(15x+6)(x-3)} / \sqrt{(15x+6)(x-3)^2} = \sqrt{(x-3)} = (x-3)^2$ Черновик

$y = \pm\sqrt[4]{x-3}$

$(x+4)\sqrt[2]{x-3} = \sqrt{(15x+6)(x-3)}$

$(x+4)^2\cancel{\sqrt{x-3}} = (15x+6)\cancel{(x-3)}\sqrt{x-3}$

$(x^2+16+8x)(x^2+16+8x)\cancel{(x-3)} = (225x^2+36+180x)(x-3)$

$x^4+256+\underbrace{64x^2+32x^2}_{96x^2}+256x+16x^3 = 225x^3+36x+180x^2-675x^2-108-540x$

$-495x^2$ $-504x$

$x^4-209x^3+597x^2+770x+364=0$

$256+205.$

$x=-4$

$(x+4)\sqrt{x-3} = \sqrt{(15x+6)(x-3)}$

$(x^2+16+8x)(x-3) = (15x+6)(x-3)$

$x^3+5x^2-8x-48 = 15x^2-39x-18$

$x^3-10x^2+31x-30 \mid x-5$

$-x^3-5x^2$ $\quad x^2-5x+6$

$-5x^2+31x$

$-5x^2+25x$

$6x-30$

$x^3-10x^2+31x-30=0$

$\boxed{x=5}$

$125-250+155-30=0$

$(x-5)(x^2-5x+6)=0$

$D=25-24=1$

$x=\frac{5\pm1}{2}=\cancel{2;3}$

$\frac{9}{\sqrt{8}}$ $\frac{9}{2\sqrt{2}}$ 9 $9\cdot\sqrt{2}$

$\frac{3}{\sqrt{64}}$ $\frac{3}{8}$ 3 $3\cdot2$