МОСКОВСКИЙ
ФИЗИКО-ТЕХНИЧЕСКИЙ
ИНСТИТУТ

ОЛИМПИАДА "ФИЗТЕХ"
ПО МАТЕМАТИКЕ

9 КЛАСС. Вариант 9

1. [3 балла] Найдите все значения параметра t, при каждом из которых уравнение $x^2+2\sqrt{3}tx+4t^2-$ $-4=0$ имеет два различных действительных корня, а их произведение положительно.

2. [4 балла] Натуральные числа a и b таковы, что их сумма равна 40, а значение выражения a^2- $-2ab+b^2+15a-15b$ равно $17p^5$, где p – некоторое простое число. Найдите числа a и b.

3. [5 баллов] На стороне BC треугольника ABC отмечены точки M и N так, что $BM=MN=NC$. Прямая, параллельная AN и проходящая через точку M, пересекает продолжение стороны AC за точку A в такой точке D, что $AB=CD$. Найдите AB, если $BC=12$, $\cos(2\angle CEM)=-\frac{1}{4}$.

4. [5 баллов] В классе для занятий иностранным языком стоят три ряда парт, в каждом из которых по три парты, расположенных друг за другом. Парта рассчитана на одного человека. Школьник хорошо видит доску в любом из следующих случаев (и только в них):

   - он сидит на первой парте в ряду,
   - ближайшая парта перед ним пуста,
   - за ближайшей партой перед ним сидит ученик меньшего роста.

   Сколькими способами можно рассадить в классе 8 учеников группы так, чтобы всем было хорошо видно доску, если известно, что все школьники разного роста? Ответ дайте в виде числа или выражения, содержащего не более двух слагаемых (в слагаемые могут входить факториалы, биномиальные коэффициенты).

5. [5 баллов] Продолжение сторон BC (за точку C) и AD (за точку D) вписанного в окружность четырёхугольника $ABCD$ пересекаются в точке E. Центр O окружности, вписанной в треугольник ABE, лежит на отрезке CD. Найдите наименьшее возможное значение суммы $ED+DO$, если известно, что $BE=10$.

6. [4 балла] На острове расположено несколько деревень. Между некоторыми деревнями проложены дороги. Известно, что из любой деревни в любую другую можно добраться, причём по единственному маршруту. Также известно, что есть четыре деревни, из которых выходят 3, 4, 5 и 7 дорог соответственно, а из остальных деревень выходит ровно по одной дороге. Сколько деревень может быть на острове?

7. [5 баллов] Найдите все пары целых чисел $(x;y)$, удовлетворяющие уравнению

$$\sqrt{2x+2y-x^2-y^2}+\sqrt{1-|x+y-2|}=1.$$

На одной странице можно оформлять **только одну** задачу. Отметьте **крестиком** номер задачи, решение которой представлено на странице. Также укажите номер страницы и суммарное количество страниц в решении каждой задачи отдельно.

1 ☒ 2 ☐ 3 ☐ 4 ☐ 5 ☐ 6 ☐ 7 ☐

СТРАНИЦА 1 ИЗ 1

Если отмечено более одной задачи или не отмечено ни одной задачи, страница считается черновиком и не проверяется. **Страницы по каждой из задач нумеруются отдельно.** Порча QR-кода недопустима!

№1

То, что действительных корня у квадратного уравнения 2 и они различны равносильно тому, что дискриминант > 0

То, что произведение корней больше нуля, если они существуют, равносильно тому, что свободный член > 0

Получаем систему уравнений:

$$\begin{cases} (2\sqrt{3}t)^2 - 4(4t^2-4) > 0 \\ 4t^2 - 4 > 0 \end{cases} \Longleftrightarrow \begin{cases} 4 > t^2 \\ t^2 > 1 \end{cases}$$

если $t \geq 0$ то $\begin{cases} 2 > t \\ t > 1 \end{cases}$, если $t < 0$ то $\begin{cases} t > -2 \\ t < -1 \end{cases}$

значит $t \in (2;1) \cup (-1;-2)$ и любое такое t подходит т.к. все переходы равносильны.

Ответ: $t \in (2;1) \cup (-1;-2)$

На одной странице можно оформлять **только одну** задачу. Отметьте **крестиком** номер задачи, решение которой представлено на странице. Также укажите номер страницы и суммарное количество страниц в решении каждой задачи отдельно.

1 ☐ 2 ☒ 3 ☐ 4 ☐ 5 ☐ 6 ☐ 7 ☐

СТРАНИЦА 1 ИЗ 1

Если отмечено более одной задачи или не отмечено ни одной задачи, страница считается черновиком и не проверяется. **Страницы по каждой из задач нумеруются отдельно.** Порча QR-кода недопустима!

N2

$a^2-2ab+b^2+15a-15b=(a-b)(a-b+15)=17p^5$

$a+b=70$

$a-b=a+b-2b=70-2b$ - чётное число

$(a-b)\vdots 2 \Rightarrow 17p^5\vdots 2 \Rightarrow p=2$ т.к. p-простое.

обозначим ~~разность~~ $a-b$ за x

$x(x+15)=17\cdot 32 \Leftrightarrow x^2+15x-17\cdot 32=0$

$\qquad\qquad\qquad

На одной странице можно оформлять **только одну** задачу. Отметьте **крестиком** номер задачи, решение которой представлено на странице. Также укажите номер страницы и суммарное количество страниц в решении каждой задачи отдельно.

1 ☐ 2 ☐ 3 ☒ 4 ☐ 5 ☐ 6 ☐ 7 ☐

СТРАНИЦА 1 ИЗ 1

Если отмечено более одной задачи или не отмечено ни одной задачи, страница считается черновиком и не проверяется. **Страницы по каждой из задач нумеруются отдельно.** Порча QR-кода недопустима!

№3

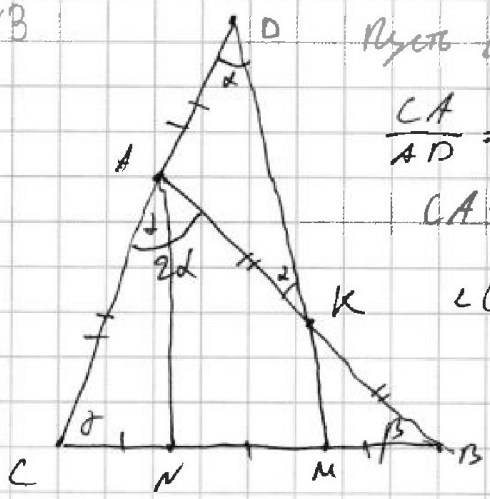

Пусть $\angle CAN = \alpha$ т.к. $AN \parallel MD$ то

$$\frac{CA}{AD} = \frac{CN}{NM} = 1 = \frac{BM}{MN} = \frac{BK}{KA}$$

$$CA = AD = AK = KB = \frac{AB}{2}$$

$\angle CAN = \angle ADM$ ($AN \parallel DM$)

$\angle AKD = \angle KDA$ т.к. $AD = AK$

значит $\angle BAC = 2\alpha$ т.к. внешний к $\triangle AKD$

пусть $\angle CBA = \beta$; $\angle BCA = \gamma$

Запишем т. синусов для $\triangle ABC$

$$\frac{12}{\sin 2\alpha} = \frac{AC}{\sin\beta} = \frac{AB}{\sin\gamma}$$

Пусть $AB = 2x$

$\sin(2\alpha) = \sqrt{1-\cos^2 2\alpha} = \frac{\sqrt{15}}{4}$

$\sin(2\alpha) > 0$ т.к. угол $< 180^\circ$

$$\frac{48}{\sqrt{15}} = \frac{x}{\sin\beta} = \frac{2x}{\sin\gamma}$$

$\beta = (180 - 2\alpha) - \gamma$

$\sin\beta = \cos\gamma \sin(180-2\alpha) - \sin\gamma \cos(180-2\alpha) =$

$= \cos\gamma \cdot \frac{\sqrt{15}}{4} - \sin\gamma \cdot \frac{1}{4}$

$$2x = \frac{48}{\sqrt{15}} \sin\gamma$$

$$x = \frac{48}{\sqrt{15}} \sin\beta = 12\cos\gamma - \frac{12}{\sqrt{15}} \sin\gamma$$

$$(2x + x) = \left(24\cos\gamma - \frac{24}{\sqrt{15}}\sin\gamma\right) + \frac{24}{\sqrt{15}}\sin\gamma = 24\cos\gamma$$

т.к. $\cos 2\alpha < 0 \Leftrightarrow 2\alpha > 90 \Rightarrow \gamma < 90 \Rightarrow \cos\gamma > 0$

$$3x = 24\sqrt{1-\sin^2\gamma}$$

$$x = \frac{24}{\sqrt{15}} \sin^2\gamma$$

$$x = 8\sqrt{1-\sin^2\gamma}$$

$$64 - 64\sin^2\gamma = \frac{64 \cdot 9}{15}\sin^2\gamma$$

$$1 = \frac{24}{15}\sin^2\gamma$$

$$\sin\gamma = \sqrt{\frac{15}{24}}$$

$$x = \frac{24}{\sqrt{15}} \cdot \frac{\sqrt{15}}{\sqrt{24}}$$

$$x = 2\sqrt{6} \quad 2x = 4\sqrt{6}$$

Ответ: $AB = 4\sqrt{6}$

На одной странице можно оформлять **только одну** задачу. Отметьте **крестиком** номер задачи, решение которой представлено на странице. Также укажите номер страницы и суммарное количество страниц в решении каждой задачи отдельно.

1 ☐ 2 ☐ 3 ☐ 4 ☒ 5 ☐ 6 ☐ 7 ☐

СТРАНИЦА 1 ИЗ 1

Если отмечено более одной задачи или не отмечено ни одной задачи, страница считается черновиком и не проверяется. **Страницы по каждой из задач нумеруются отдельно.** Порча QR-кода недопустима!

№4

Пусть мы сначала распределили людей по. в каком ряду идут: посчитаем кол-во способов их рассадить.

1 в ряду 3 человека → самый ~~высокий~~ маленький точно первый, тогда средний точно второй, тогда самый высокий точно последний => 1 вариант.

2. в ряду 2 человека => ~~1. Пустое место первое или~~ ~~→ пару соседей~~

Пару соседей по столбцу можно посадить 1 образом, если их места фиксированы. => Если пустое место первое или последнее 1 способ посадить 2 человека.

Если пустое место посередине то их можно сажать как угодно => т.е. 2 способами.

Получается на каждое распределение по столбцам $(1+1+2)\cdot 1\cdot 1$ способа расстановки. =>

Найдём кол-во распределений по столбцам: в первый столбец C_9^3 способа во второй C_6^3 в третий — однозначно — мы считаем что у нас 9 элементов те мы распределяем и людей и пустое место.

Получаем ответ: $C_9^3 \cdot C_6^3 \cdot 4$

На одной странице можно оформлять **только одну** задачу. Отметьте **крестиком** номер задачи, решение которой представлено на странице. Также укажите номер страницы и суммарное количество страниц в решении каждой задачи отдельно.

1 ☐ 2 ☐ 3 ☐ 4 ☐ 5 ☒ 6 ☐ 7 ☐

СТРАНИЦА 1 ИЗ 1

Если отмечено более одной задачи или не отмечено ни одной задачи, страница считается черновиком и не проверяется. **Страницы по каждой из задач нумеруются отдельно.** Порча QR-кода недопустима!

№5

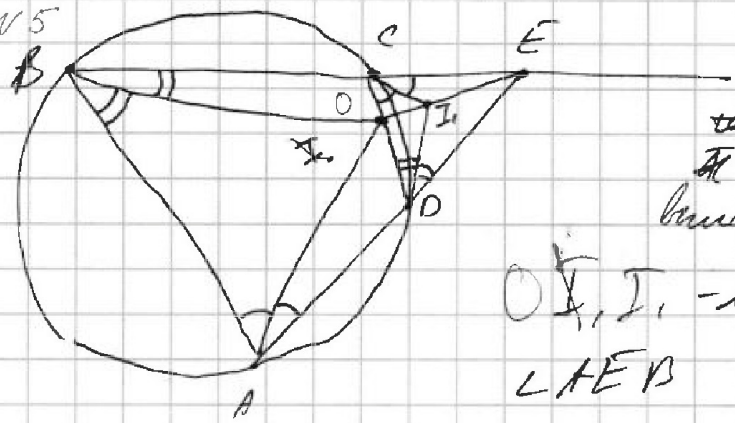

~~Переобозначим точку O на I~~

X_1 I_1 - центр окружности, вписанной в ECD

OX_1I_1 - лежит на биссектрисе $\angle AEB$

треугольники EAB и ECD - подобны

поэтому $\frac{EIO}{EI_1} = \frac{EB}{ED}$ $\quad \frac{EB}{ED} = \frac{DI+DE}{DE}$

$1 + \boxed{\frac{II_1}{EI_1}}$

$10 = EB = DI + DE$

тогда и наименьшее значение $DI + DE = 10$

$\frac{DIO}{DE}$ - т.к. DI_1 бисс в $\triangle IDE$ угла IDE

Ответ: $\min(DI + DE) = 10$

На одной странице можно оформлять **только одну** задачу. Отметьте **крестиком** номер задачи, решение которой представлено на странице. Также укажите номер страницы и суммарное количество страниц в решении каждой задачи отдельно.

1 ☐ 2 ☐ 3 ☐ 4 ☐ 5 ☐ 6 ☒ 7 ☐

СТРАНИЦА 1 ИЗ 1

Если отмечено более одной задачи или не отмечено ни одной задачи, страница считается черновиком и не проверяется. **Страницы по каждой из задач нумеруются отдельно.** Порча QR-кода недопустима!

№6

Перейдём на язык графов дерева - вершина

дорога - ~~дор~~ ребро.

~~Рассмо~~ Единственность всех маршрутов $\Leftrightarrow$ отсутствие

циклов $\Leftrightarrow$ граф-дерево

Рассмотрим подграф из вершин со степенями 3, 4, 5 и 7 в исходном графе и всех рёбрами между ними.

1 ~~этот подграф~~ связен ~~в~~ иначе если есть

2 вершины ~~со~~ без пути между ними, но ти.

из вершины степени 2 можно только вернуться назад, идя по графу то и в исходном графе между ними нет пути (?!)

2 тогда этот подграф - дерево, иначе он имеет цикл, тогда исходный граф - не дерево (!) и он связен.

Значит между ними ровно 3 ребра.

Все остальные рёбра ведут в вершины (в исходном графе) степени 2 и в каждую вершину степени 2 ведёт ребро из вершин степени 3, 4, 5 или 7 $\Rightarrow$ вершин степени 2 $3+4+5+7-3 = 16$, а всего вершин 20

Ответ: 20

На одной странице можно оформлять **только одну** задачу. Отметьте **крестиком** номер задачи, решение которой представлено на странице. Также укажите номер страницы и суммарное количество страниц в решении каждой задачи отдельно.

1 ☐ 2 ☐ 3 ☐ 4 ☐ 5 ☐ 6 ☐ 7 ☒

СТРАНИЦА 1 ИЗ 1

Если отмечено более одной задачи или не отмечено ни одной задачи, страница считается черновиком и не проверяется. **Страницы по каждой из задач нумеруются отдельно.** Порча QR-кода недопустима!

№ 7

Т.к. $\sqrt{1-|x+y-2|} \geq 0$ $\quad |x+y-2| \leq 1$

$x+y-2 \in [-1; 1]$ $\quad x, y \in \mathbb{Z}$

$x+y \in [1; 3]$

$x+y = 1$ или 2 или 3

1) $x+y=1 \Rightarrow \sqrt{1-|1-2|} = 0 \Leftrightarrow 2x+2y-x^2-y^2 = 1$

подставим $y = 1-x$

$\underbrace{2x+2(1-x)}_{2} - x^2 - \underbrace{(1-x)^2}_{1+x^2-2x} = 1$

$-2x^2+2x+2-1 = 1$

$x(-2x+2) = 0$ $\begin{cases} x=0 \\ y=1 \end{cases}$ или $\begin{cases} x=1 \\ y=0 \end{cases}$

2) $x+y=2$ $\sqrt{1-|2-2|} = 1 \Leftrightarrow 2x+2y-x^2-y^2=0$

подставим $y = 2-x$

$2x+2(2-x)-x^2-(2-x)^2=0$

$\cancel{4}-x^2-x^2+4x-\cancel{4}=0$

$x(-2x+4)=0$ $\begin{cases} x=0 \\ y=2 \end{cases}$ или $\begin{cases} x=2 \\ y=0 \end{cases}$

3) $x+y=3$ $\sqrt{1-|3-2|}=0 \Rightarrow 2x+2y-x^2-y^2=1$

подставим $y=3-x$

$2x+2(3-x)-x^2-(3-x)^2=1$

$6-x^2-9-x^2+6x=1$

$-2x^2+6x-4=0 \Leftrightarrow x^2-3x+2=0$ $\begin{cases} x=1 \\ y=2 \end{cases}$ $\begin{cases} x=2 \\ y=1 \end{cases}$

Ответ: $(x,y) = (0,1)$ или $(1,0)$ или $(0,2)$ или $(2,0)$ или $(1,2)$ или $(2,1)$

На одной странице можно оформлять **только одну** задачу. Отметьте **крестиком** номер задачи, решение которой представлено на странице. Также укажите номер страницы и суммарное количество страниц в решении каждой задачи отдельно.

1 ☐ 2 ☐ 3 ☐ 4 ☐ 5 ☐ 6 ☐ 7 ☐

СТРАНИЦА __ ИЗ __

Если отмечено более одной задачи или не отмечено ни одной задачи, страница считается черновиком и не проверяется. **Страницы по каждой из задач нумеруются отдельно.** Порча QR-кода недопустима!

$4\cdot 3\cdot t^2 - 16t^2 > 0$

$-4t^2 + 16 > 0$

$4t^2 - 4 > 0$

$16 > 4t^2 > 4$

$4 > t^2 > 1$ $\quad 2 > t > 1$ $\quad -2 < t < 1$

$x = 17$

$(a-b)^2 + 15(a-b) = (a-b)(a-b+15) = 17p^5$

$17 \quad 32$

$x(x+15) = 17\cdot 32$ $\quad 3 \quad 5$

$x^2 + 15x - 17\cdot 32 = 0$

$(x-17)(x+32)$

$D = 4 - 36 = -32$

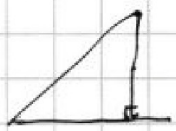

$\cos 2\alpha = -\frac{1}{4}$

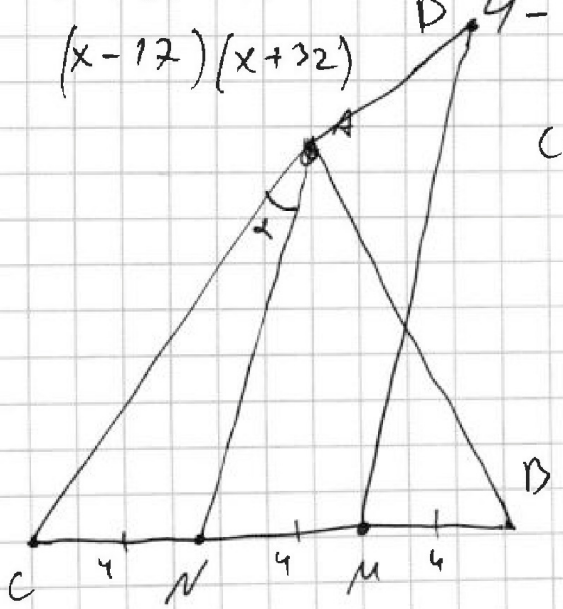

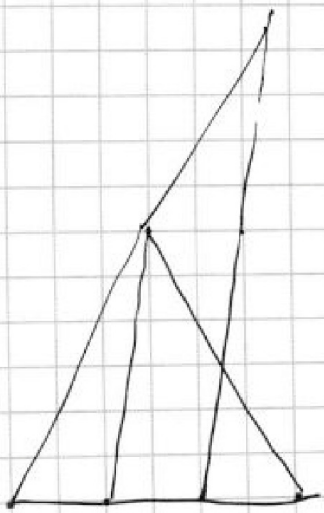

На одной странице можно оформлять **только одну** задачу. Отметьте **крестиком** номер задачи, решение которой представлено на странице. Также укажите номер страницы и суммарное количество страниц в решении каждой задачи отдельно.

1 ☐ 2 ☐ 3 ☐ 4 ☐ 5 ☐ 6 ☐ 7 ☐

СТРАНИЦА __ ИЗ __

Если отмечено более одной задачи или не отмечено ни одной задачи, страница считается черновиком и не проверяется. **Страницы по каждой из задач нумеруются отдельно.** Порча QR-кода недопустима!

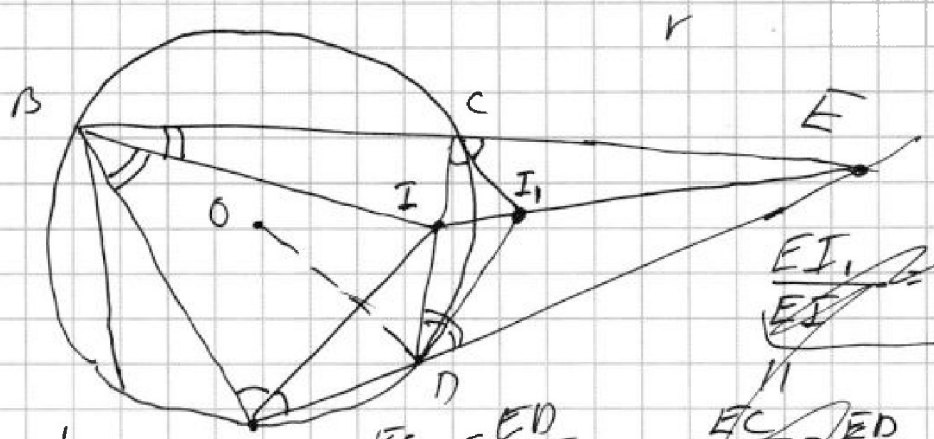

$\frac{EI_1}{EI} = \frac{EC}{EB} = \frac{ED}{EA}$

$\frac{EC}{EI} = \frac{ED}{DI}$

$\frac{EI_1}{EI} = \frac{ED}{EB} = \frac{EC}{EA}$

$\frac{EC}{10} = \frac{ED}{6}$

$CI = EB = 10$

$ED\ EA = DI$

$4 \quad C_9^3 \cdot C_6^3 \cdot 4$

$-3 + 4 + 1 \quad 4 + 1$

$\frac{EI_1}{EI} = \frac{ED}{DI}$

$\sqrt{2x+2y-x^2-y^2} + \sqrt{3-x-y} = 1, \quad x+y-2 \geq 0$

$3 + x + y - x^2 - y^2 + \sqrt{(\quad)} = 0$

$\sqrt{(\quad)} = x^2+y^2-2-x-y$

$(2x+2y)(2x+2y-x^2-y^2)(3-x-y) = (x^2+y^2-2-x-y)^2$

$(x^2+y^2-2x-2y)(x^2+y^2-2x-2y)$

x^3+y^3

$DI = ED \quad IC = EA$

На одной странице можно оформлять **только одну** задачу. Отметьте **крестиком** номер задачи, решение которой представлено на странице. Также укажите номер страницы и суммарное количество страниц в решении каждой задачи отдельно.

1 ☐ 2 ☐ 3 ☐ 4 ☐ 5 ☐ 6 ☐ 7 ☐

СТРАНИЦА __ ИЗ __

Если отмечено более одной задачи или не отмечено ни одной задачи, страница считается черновиком и не проверяется. **Страницы по каждой из задач нумеруются отдельно.** Порча QR-кода недопустима!

$x+y=1$ $\sqrt{1-|1|}=0$

$2x+2y-x^2-y^2=1$ $x=1$

На одной странице можно оформлять **только одну** задачу. Отметьте **крестиком** номер задачи, решение которой представлено на странице. Также укажите номер страницы и суммарное количество страниц в решении каждой задачи отдельно.

1 ☐ 2 ☐ 3 ☐ 4 ☐ 5 ☐ 6 ☐ 7 ☐

СТРАНИЦА __ ИЗ __

Если отмечено более одной задачи или не отмечено ни одной задачи, страница считается черновиком и не проверяется. **Страницы по каждой из задач нумеруются отдельно.** Порча QR-кода недопустима!

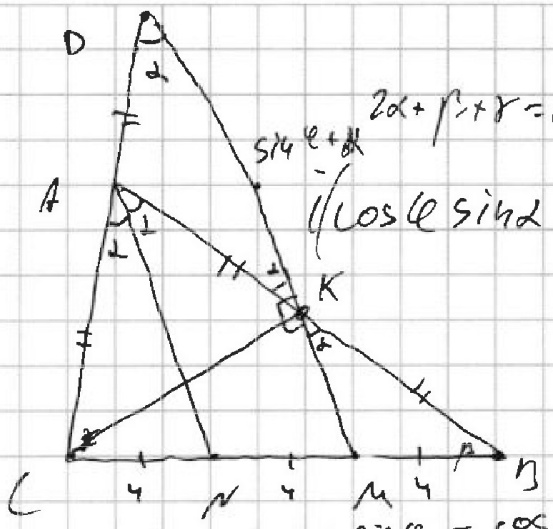

$2\alpha+\beta+\gamma=180$

$\frac{12}{\sin 2\alpha}=\frac{2x}{\sin\gamma}=\frac{x}{\sin\beta}$

$\frac{48}{\sqrt{15}}$

$\sin\varphi+\alpha$

$(\cos\varphi\sin\alpha+\cos\alpha\sin\varphi)$

$\cos\varphi+i\sin\varphi$

$\cos(2\alpha)+i\sin(2\varphi)$

$\sin\alpha=\sqrt{1-\frac{1}{16}}=\frac{\sqrt{15}}{4}$ $\sin\varphi-\alpha=\cos\alpha\sin\varphi-\cos\varphi\sin\alpha$

$\beta=(180-2\alpha)-\gamma$

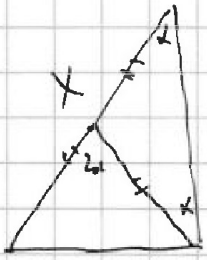

$\frac{12}{\sin 2\alpha}=\frac{AB}{\sin\gamma}\ \frac{AC}{\sin\beta}$

$\sin\beta=\sin((180-2\alpha)-\gamma)$

$\sin\beta=\cancel{\sin}$

$=\cos(\gamma)\sin(180-2\alpha)-$

$-\sin\gamma\cos(180-2\alpha)=$

$=\cos\gamma\sin 2\alpha+\sin\gamma\cos 2\alpha=$

$=\frac{\sqrt{15}}{4}\cos\gamma+\frac{1}{4}\sin\gamma$

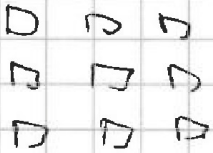

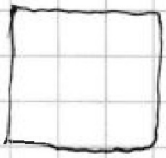

$\frac{2x}{\sin\gamma}=\frac{48}{\sqrt{15}}$ 1 2 ... 8

$x=(\sin\gamma)\frac{24}{\sqrt{15}}$ $x=(\sin\beta)\frac{48}{\sqrt{15}}$

$=X=\sin\gamma\frac{24}{\sqrt{15}}$

$\sin$

$X=\frac{\sqrt{15}}{4}\cancel{\cos\gamma}+12\cos\gamma-\frac{12}{\sqrt{15}}\sin\gamma$

$3x=24\cos\gamma$ $x=\sin\gamma\frac{24}{\sqrt{15}}$

$x=8\cos\gamma$ $\cancel{\sin}\cos\gamma=\frac{3}{\sqrt{15}}\sin\gamma$

$1-\sin^2\gamma=\frac{9}{15}\sin^2\gamma$ $\sqrt{1-\sin^2\gamma}$

На одной странице можно оформлять **только одну** задачу. Отметьте **крестиком** номер задачи, решение которой представлено на странице. Также укажите номер страницы и суммарное количество страниц в решении каждой задачи отдельно.

1 ☐ 2 ☐ 3 ☐ 4 ☐ 5 ☐ 6 ☐ 7 ☐

СТРАНИЦА __ ИЗ __

Если отмечено более одной задачи или не отмечено ни одной задачи, страница считается черновиком и не проверяется. **Страницы по каждой из задач нумеруются отдельно.** Порча QR-кода недопустима!

$\sqrt{x(2-x)+y(2-y)}$ $1 \le x+y \le 3$

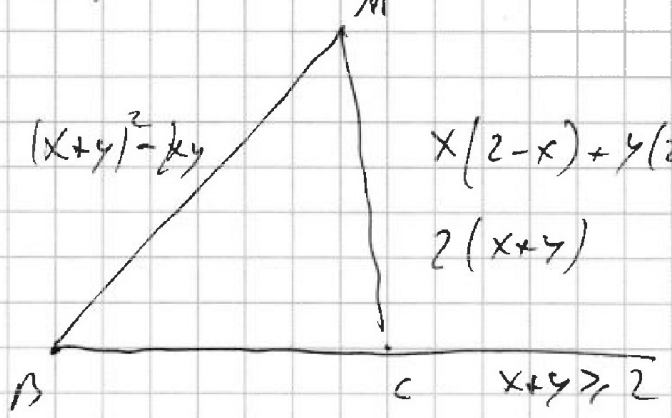

$x+y \geq 2$

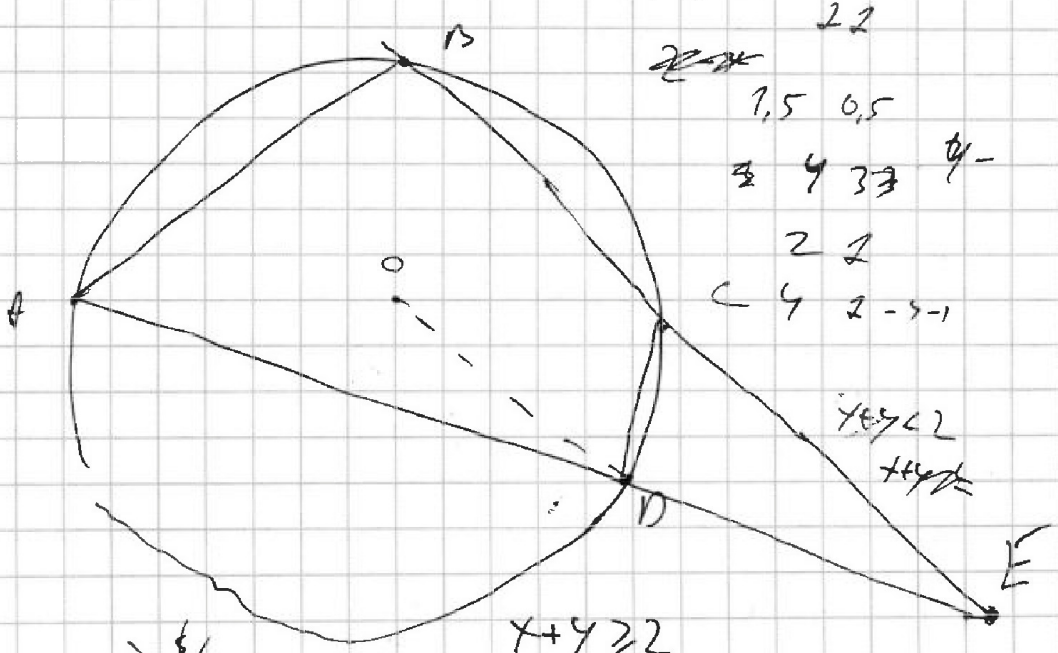

$x+y<2$

$x+y \geq$

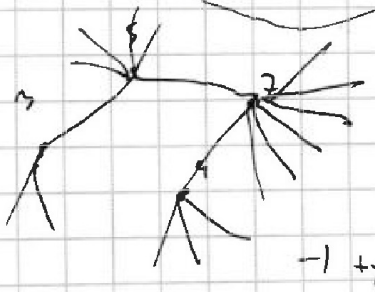

$x+y \geq 2$

$-1+x+y$

$|-1\ x+y-2| = 1-x-y+2$

$x+y \le 3$

$2 \le x+y < 2$

$3 \geq x+y \geq 2$

На одной странице можно оформлять **только одну** задачу. Отметьте **крестиком** номер задачи, решение которой представлено на странице. Также укажите номер страницы и суммарное количество страниц в решении каждой задачи отдельно.

1 ☐ 2 ☐ 3 ☐ 4 ☐ 5 ☐ 6 ☐ 7 ☐

СТРАНИЦА __ ИЗ __

Если отмечено более одной задачи или не отмечено ни одной задачи, страница считается черновиком и не проверяется. **Страницы по каждой из задач нумеруются отдельно.** Порча QR-кода недопустима!

$x^3+y^3-2x^2-2y^2+6x+6y$
$+\ x^2y+xy^2-4xy$

$x^4+y^4+2x^2y^2-x^3-y^3-2x^2y-2xy^2-3x^2-3y^2$
$+2xy+2x+2y$

$x^4+y^2+2x^2y^2-2x^3-2y^3-2x^2y-3xy^2-2x^2+2y^2+6xy-$
$-4x-4y=0$

$\sqrt{a}+\sqrt{b}=1 \quad a+b+2\sqrt{ab}=1 \quad 2a+2b\geq 1$

$2\sqrt{ab}$

$\sqrt{3-x-y}$
$+\sqrt{2x+2y-x^2-y^2}$

$4ab=(1-a-b)^2$

$3\sqrt{ab}=1-a-b+\sqrt{ab}$

$\underline{2\sqrt{ab}}=1-a-b$

$a\neq b$

$3+x+y-x^2-y^2\geq 0 \quad x^2+y^2-x-y-2$

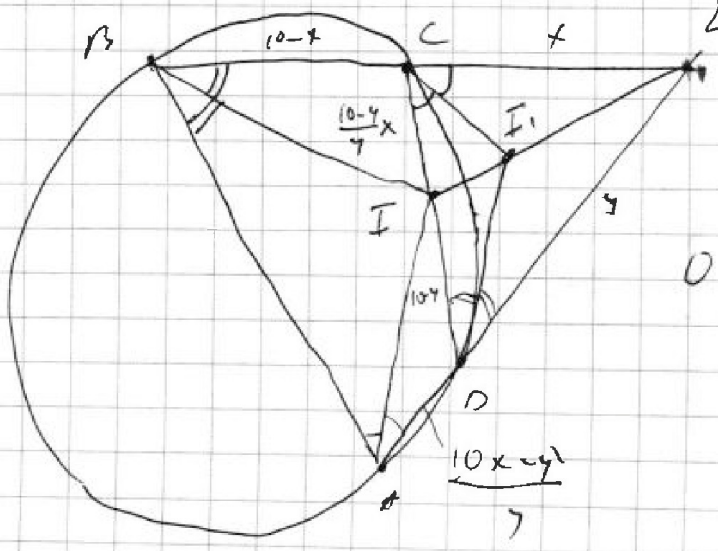

$5+2x+2y-2x^2-2y^2\geq 0$

$0\geq 2x^2-2x+(2y^2-2y-5)$

$\cancel{4}^{1}-\cancel{8}^{2}(2y^2-2y-5)\geq 0$

$0\geq 4y^2-4y-11$

На одной странице можно оформлять **только одну** задачу. Отметьте **крестиком** номер задачи, решение которой представлено на странице. Также укажите номер страницы и суммарное количество страниц в решении каждой задачи отдельно.

1 ☐ 2 ☐ 3 ☐ 4 ☐ 5 ☐ 6 ☐ 7 ☐

СТРАНИЦА __ ИЗ __

Если отмечено более одной задачи или не отмечено ни одной задачи, страница считается черновиком и не проверяется. **Страницы по каждой из задач нумеруются отдельно.** Порча QR-кода недопустима!

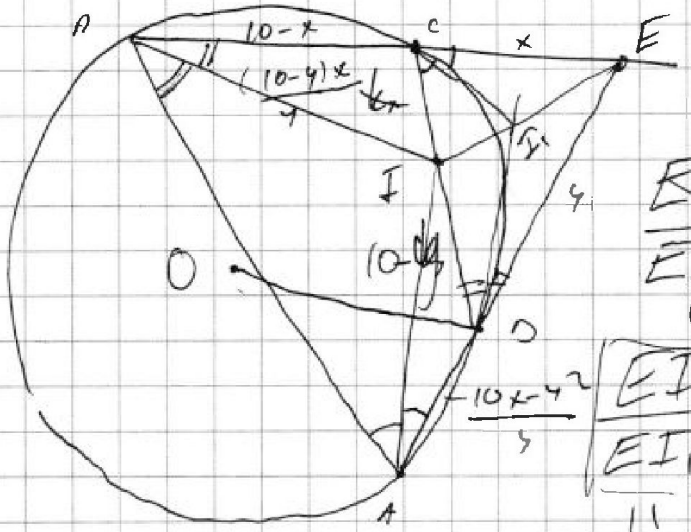

$ID = EB = 10$

$\frac{EI_1}{EI} = \frac{CE}{AE}$ $\quad \frac{CI}{DI} = \frac{EC}{ED}$

$\frac{10-y^2}{y} \left[\frac{EI}{EI_1}\right] = \frac{AE}{CE}$ $\quad \frac{10x}{y}$

$\left[1 + \frac{II_1}{EI_1}\right]$ $\quad \frac{(10-y)x + xy}{y}$

$(x+y)y = 10$

$x = \frac{10-y}{y}$

$\frac{CI + CE}{CE}$

$AE = CI + CE$

$EB = DI + DE$

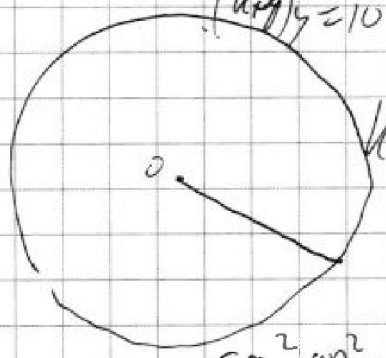

$EO^2 - OD^2 = ED \cdot EA$

$\frac{10x}{y} \cdot y$

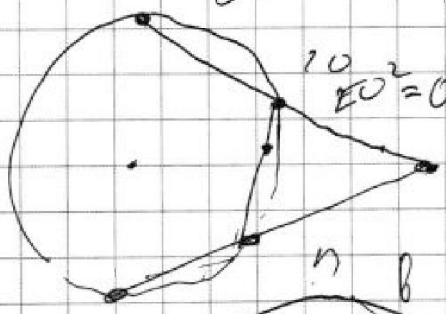

$EO^2 = OD^2 + ED \cdot EA$

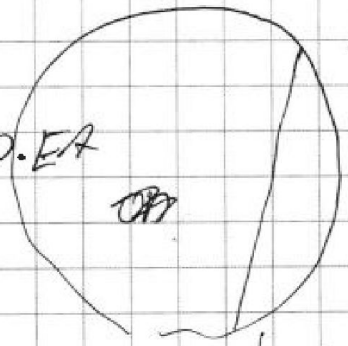

$EA\left(ED + \frac{OD^2}{EA}\right)$

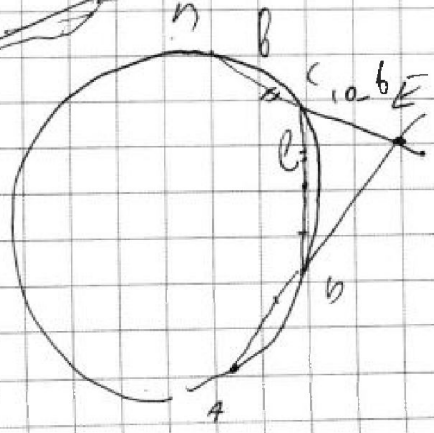