Олимпиада «Физтех» по физике, февраль 2024

Вариант 11-01

В ответах всех задач допустимы обыкновенные дроби и радикалы.

1.

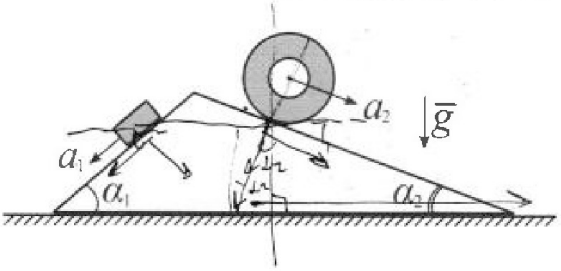

С клина, находящегося на шероховатом горизонтальном столе, соскальзывает брусок массой m с ускорением $a_1 = 5g/13$ и скатывается без проскальзывания полый цилиндр массой $4m$ с ускорением $a_2 = 5g/24$ (см. рис.). Клин остается в покое. Углы наклона поверхностей клина к горизонту $\alpha_1 (\sin\alpha_1 = 3/5, \cos\alpha_1 = 4/5)$ и $\alpha_2 (\sin\alpha_2 = 5/13, \cos\alpha_2 = 12/13)$. Направления всех движений лежат в одной вертикальной плоскости.

1) Найти силу трения F_1 между бруском и клином.
2) Найти силу трения F_2 между цилиндром и клином.
3) Найти силу трения F_3 между столом и клином.

Каждый ответ выразить через m и g с числовым коэффициентом в виде обыкновенной дроби.

2.

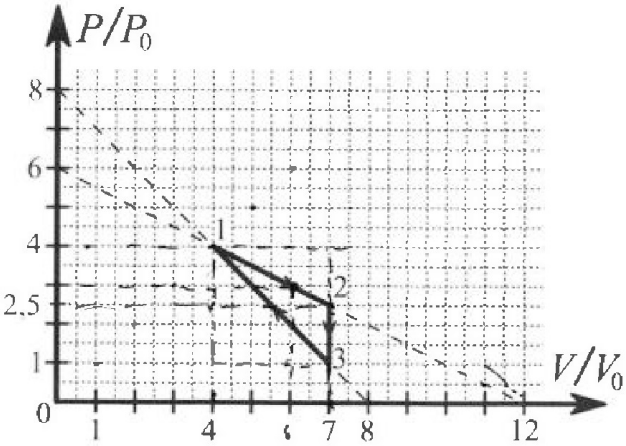

С идеальным одноатомным газом совершают циклический процесс 1-2-3-1. На рисунке представлена зависимость P/P_0 от V/V_0. Здесь V и P - объем и давление газа, V_0 и P_0 - некоторые неизвестные объем и давление.

1) Найдите отношение модуля приращения внутренней энергии газа в процессе 2-3 к работе газа за цикл.
2) Найдите отношение максимальной температуры газа в процессе 1-2 к температуре газа в состоянии 1.
3) Найдите КПД цикла.

Ответы выразите числом в виде обыкновенной дроби или целого числа.

3. В центре полого шара с диэлектрической проницаемостью ε и радиусами поверхностей r и R находится шарик с зарядом Q (см. рис.). Известна графическая зависимость потенциала φ электрического поля внутри диэлектрика от расстояния x от центра полого шара в интервале изменений x от $R/3$ до $2R/3$ (см. рис.). Здесь φ_0 — потенциал в некоторой точке вне шара. Потенциал в бесконечно удаленной точке принят равным нулю.

1) Считая известными r, R, Q, ε, найти аналитическое выражение (в виде формулы) для потенциала внутри диэлектрика при $x = R/4$.
2) Используя график, найти численное значение ε.

$\frac{1}{3}+\frac{1}{6}+\frac{1}{6}=\frac{2}{3}$

$\left(\frac{1}{x}\right)' = x^{-1} = -x^{-2}$

$\frac{1}{x}$ $(-x^{-1})' = -(x^{-1})' = +x^{-2}$

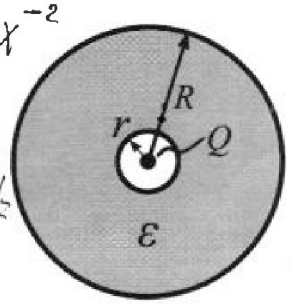

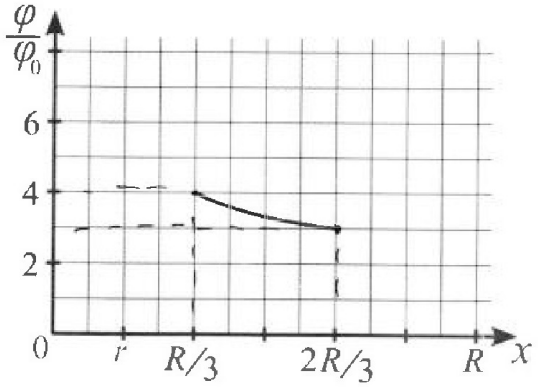

$E(x)$

dx

$\Delta\varphi = \int E_x dx$

Олимпиада «Физтех» по физике, февраль 2024

Вариант 11-01

В ответах всех задач допустимы обыкновенные дроби и радикалы.

4.

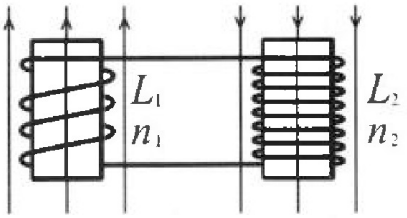

Две катушки с индуктивностями $L_1 = L$ и $L_2 = 4L$ и числами витков $n_1 = n$ и $n_2 = 2n$ помещены во внешние однородные магнитные поля с постоянными во времени индукциями (см. рис.). Площадь витка каждой катушки S. Индукции внешних полей направлены перпендикулярно плоскостям витков катушек. Катушки находятся достаточно далеко друг от друга. Омическое сопротивление катушек и соединительных проводов пренебрежимо мало. Вначале тока в катушках нет.

1) С какой скоростью (по модулю) начнет изменят ься ток в катушках, если в катушке с индуктивностью L_1 индукция внешнего поля начнет возрастать со скоростью $\Delta B / \Delta t = \alpha (\alpha > 0)$, а во второй катушке внешнее поле останется неизменным?
2) За некоторое время индукция внешнего поля в катушке с индуктивностью L_1 уменьшилась от B_0 до $B_0/2$, не изменив направления, а в катушке с индуктивностью L_2 индукция внешнего поля уменьшилась от $2B_0$ до $2B_0/3$, не изменив направления. Внешние поля в катушках изменялись неравномерно. Найти ток (по модулю) в катушках к концу изменения внешних полей. Ответ дать с числовым коэффициентом в виде обыкновенной дроби.

5.

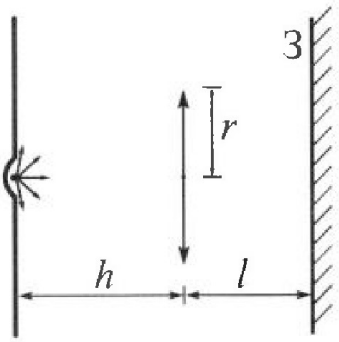

В стене сделана небольшая выемка, внутри которой находится маленькая лампочка так, что прямой свет от лампочки на стену не попадает (см. рис.). Справа от лампочки на некотором расстоянии h расположена тонкая собирающая линза с фокусным расстоянием $F = h/2$. Главная оптическая ось линзы горизонтальна и проходит через лампочку. Радиус линзы $r = 3$ см. Справа от линзы на расстоянии $l = 2h/3$ расположено параллельно стене плоское зеркало 3. Считать, что свет, идущий мимо линзы, проходит плоскость линзы беспрепятственно. Размеры стены и зеркала намного больше размеров линзы.

1) Найдите площадь неосвещённой части зеркала.
2) Найдите площадь неосвещённой части стены.

Ответы дайте в [см^2] в виде $\gamma\pi$, где γ - целое число или простая обыкновенная дробь.

На одной странице можно оформлять **только одну** задачу. Отметьте **крестиком** номер задачи, решение которой представлено на странице. Также укажите номер страницы и суммарное количество страниц в решении каждой задачи отдельно.

1 ☒ 2 ☐ 3 ☐ 4 ☐ 5 ☐ 6 ☐ 7 ☐

СТРАНИЦА 1 ИЗ 2

Если отмечено более одной задачи или не отмечено ни одной задачи, страница считается черновиком и не проверяется. **Страницы по каждой из задач нумеруются отдельно.** Порча QR-кода недопустима!

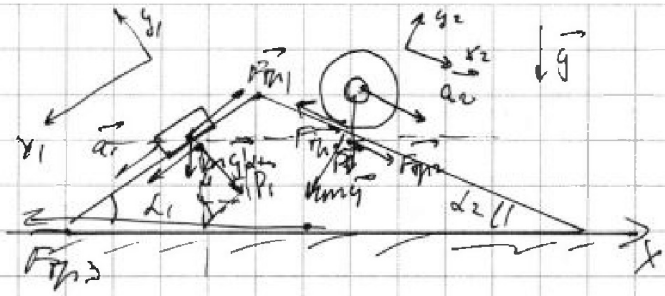

Брусок:

1) 2-ой з-н Ньютона в проекции на Ox_1: $ma_1 = mg\sin\alpha_1 - F_{тр1}$

$$\Rightarrow F_{тр1} = mg\sin\alpha_1 - ma_1 = mg\cdot\frac{3}{5} - m\cdot\frac{5}{13}g$$

$$F_{тр1} = mg\left(\frac{3}{5} - \frac{5}{13}\right) = mg\left(\frac{3\cdot 13 - 25}{65}\right) = mg\,\frac{39-25}{65} = \frac{14}{65}mg$$

Цилиндр:

2) 2-ой з-н Ньютона в проекции на Ox_2:

$$4ma_2 = 4mg\sin\alpha_2 - F_{тр2}$$

$$\Rightarrow F_{тр2} = 4mg\left(\frac{5}{13} - \frac{5}{24}\right) = 20mg\left(\frac{1}{13} - \frac{1}{24}\right) =$$

$$= mg\cdot\frac{20\cdot(24-13)}{13\cdot 24} = mg\cdot\frac{5\cdot 11}{13\cdot 6} = \frac{55}{78}mg$$

3) $P_1 = mg\cos\alpha_1 = \frac{4}{5}mg$; $P_2 = 4mg\cos\alpha_2 = 4mg\cdot\frac{12}{13} = \frac{48}{13}mg$

2-ой з-н Ньютона в проекции на Ox:

$$0 = F_{тр2}\cos\alpha_2 + P_1\sin\alpha_1 - F_{тр1}\cos\alpha_1 - P_2\sin\alpha_2 - F_{тр3}$$

На одной странице можно оформлять **только одну** задачу. Отметьте **крестиком** номер задачи, решение которой представлено на странице. Также укажите номер страницы и суммарное количество страниц в решении каждой задачи отдельно.

1 [X] 2 [ ] 3 [ ] 4 [ ] 5 [ ] 6 [ ] 7 [ ]

СТРАНИЦА 2 ИЗ 2

Если отмечено более одной задачи или не отмечено ни одной задачи, страница считается черновиком и не проверяется. **Страницы по каждой из задач нумеруются отдельно.** Порча QR-кода недопустима!

$$F_{пр3} = \left(\frac{55}{78}\cdot\frac{12^2}{13} + \frac{24}{25}\cdot\frac{3}{5} - \frac{14}{65}\cdot\frac{4}{5} - \frac{48}{13}\cdot\frac{5}{13}\right)mg =$$

$$= \left(\frac{116}{13\cdot13} + \frac{12}{25} - \frac{14\cdot4}{13\cdot5\cdot5} - \frac{48\cdot5}{13\cdot13}\right)mg =$$

$$= \left(\frac{12}{25} - \frac{56}{13\cdot25} - \frac{130}{13\cdot13}\right)mg =$$

$$= \frac{12\cdot13^2 - 56\cdot13 - 130\cdot25}{13^2\cdot25}mg = \frac{13\cdot12 - 56 - 10\cdot25}{13\cdot25}mg =$$

$$= \frac{156 - 56 - 250}{13\cdot25}mg = \frac{-150}{13\cdot25}mg$$

$$= -\frac{6}{13}mg$$ (,,–" – ал-но

не учтем направление и $F_{пр}$ действует вправо)

$$F_{пр3} = \frac{6}{13}mg$$

Ответ: $F_1 = \frac{14}{65}mg$; $F_2 = \frac{55}{78}mg$, $F_3 = \frac{6}{13}mg$

На одной странице можно оформлять **только одну** задачу. Отметьте **крестиком** номер задачи, решение которой представлено на странице. Также укажите номер страницы и суммарное количество страниц в решении каждой задачи отдельно.

1 ☐ 2 ☒ 3 ☐ 4 ☐ 5 ☐ 6 ☐ 7 ☐

Если отмечено более одной задачи или не отмечено ни одной задачи, страница считается черновиком и не проверяется. **Страницы по каждой из задач нумеруются отдельно.** Порча QR-кода недопустима!

1) Процесс 2-3 – изохорный т.к. $V_2 = V_3 = 7V_0 = const$,

м-но у-ние состояния газа для моментов 2 и 3:

$$\begin{cases} p_2V_2 = \nu RT_2 \\ p_3V_3 = \nu RT_3 \\ V_2 = V_3 = 7V_0 \\ p_2 = 2{,}5p_0;\ p_3 = p_0 \end{cases} \Rightarrow \begin{cases} 2{,}5p_0 \cdot 7V_0 = \nu RT_2 \\ p_0 \cdot 7V_0 = \nu RT_3 \end{cases}$$

$$\Rightarrow \Delta T = \frac{2{,}5p_0 \cdot 7V_0 - 7p_0V_0}{\nu R}$$

$$\Rightarrow |\Delta U_{23}| = \frac{3}{2}\nu R\Delta T = \frac{3}{2}(2{,}5p_0 \cdot 7V_0 - 7p_0V_0) = \frac{63}{4}p_0V_0$$

Работа за цикл равна (численно) площади под графиком $p(V)$, м-но

$$A = \frac{(4p_0 - p_0)\cdot(7V_0 - 4V_0)}{2} - \frac{(4p_0 - 2{,}5p_0)(7V_0 - 4V_0)}{2} =$$

$$= \frac{3p_0 \cdot 3V_0 - 1{,}5p_0 \cdot 3V_0}{2} = \frac{9p_0V_0 - 4{,}5p_0V_0}{2} = \frac{4{,}5}{2}p_0V_0 =$$

$$= 2{,}25p_0V_0$$

$$\Rightarrow \beta = \frac{|\Delta U_{23}|}{A} = \frac{\frac{63}{4}p_0V_0}{2{,}25p_0V_0} = \frac{\frac{63}{4}}{\frac{45}{20}} = \frac{\frac{63}{4}}{\frac{9}{4}} = \frac{63}{9} = 7$$

2) У-ние состояния идеального газа для 1 и 2:

$$\begin{cases} p_1V_1 = \nu RT_1 \\ p_2V_2 = \nu RT_2 \end{cases} \Rightarrow \begin{cases} 16p_0V_0 = \nu RT_1 \\ 17{,}5p_0V_0 = \nu RT_2 \end{cases}$$

На одной странице можно оформлять **только одну** задачу. Отметьте **крестиком** номер задачи, решение которой представлено на странице. Также укажите номер страницы и суммарное количество страниц в решении каждой задачи отдельно.

1 ☐ 2 ☒ 3 ☐ 4 ☐ 5 ☐ 6 ☐ 7 ☐

СТРАНИЦА 2 ИЗ 4

Если отмечено более одной задачи или не отмечено ни одной задачи, страница считается черновиком и не проверяется. **Страницы по каждой из задач нумеруются отдельно.** Порча QR-кода недопустима!

$T_1 = 16 \frac{p_0 V_0}{\nu R}$ $\quad T_2 = 17{,}5 \frac{p_0 V_0}{\nu R}$

Рассмотрим зависимость $p(V)$ в процессе 1-2

$p(V)$ - прямая

$p = \frac{\nu R}{V} T$ - из у-ния состояния газа

$p = \cancel{12p_0} b + \alpha V$, где α - коэфф. прямой (тангенс угла наклона); b - своб. коэфф.

$\alpha = -\frac{4{,}5 p_0}{3 V_0} = -\frac{1}{2}\frac{p_0}{V_0}$ - следует из графика

$p = \cancel{12p_0} b - \frac{1}{2}\frac{p_0}{V_0} V$; $b = 6p_0$

$$\Rightarrow \begin{cases} p = 6p_0 - \frac{1}{2}p_0 \cdot \frac{V}{V_0} \\ p = \frac{\nu R}{V} T \end{cases}$$

$$\Rightarrow \frac{\nu R}{V} T = 6p_0 - \frac{1}{2}p_0 \cdot \frac{V}{V_0} \quad | \cdot V$$

$$\nu R T = 6p_0 V - \frac{1}{2}p_0 \frac{V^2}{V_0}$$

$T(V) = \frac{6p_0 V}{\nu R} - \frac{1}{2}\frac{p_0}{\nu R} \cdot \frac{V^2}{V_0}$ - зависимость температуры от объёма в 1-2

~~T_{max} при~~ $T = T_{max}$ при $T'(V) = 0$

$\Rightarrow \frac{6p_0}{\nu R} - \frac{p_0}{\nu R}\frac{V_m}{V_0} = 0 \Rightarrow V_m = 6V_0$ - объём, при

На одной странице можно оформлять **только одну** задачу. Отметьте **крестиком** номер задачи, решение которой представлено на странице. Также укажите номер страницы и суммарное количество страниц в решении каждой задачи отдельно.

1 ☐ 2 ☒ 3 ☐ 4 ☐ 5 ☐ 6 ☐ 7 ☐

СТРАНИЦА 3 ИЗ 4

Если отмечено более одной задачи или не отмечено ни одной задачи, страница считается черновиком и не проверяется. **Страницы по каждой из задач нумеруются отдельно.** Порча QR-кода недопустима!

которым T в процессе 1–2 максимальна

ур-ние $T_{max} = T(V_m) = \frac{6p_0}{\nu R} \cdot 6V_0 - \frac{1}{2}\frac{p_0}{\nu R} \cdot \frac{(6V_0)^2}{V_0} =$

$= 18 \cdot \frac{p_0V_0}{\nu R}$ $\quad T_1 = 16\frac{p_0V_0}{\nu R}$

$\Rightarrow \frac{T_{max}}{T_1} = \frac{18}{16} = \frac{9}{8}$

3) Найду КПД

$\eta = \frac{A}{Q^+}$; $A = 2{,}25 p_0V_0$

Q^+ – полученное за цикл тепло

в процессе 2–3 тепло точно отводится

ν_3 ур-ние состояния газа для 3:

$p_0 \cdot 7V_0 = \nu R T_3 \Rightarrow T_3 = \frac{7p_0V_0}{\nu R}$

$\Rightarrow \Delta U_{13} = \frac{3}{2}\nu R(T_1 - T_3) = \frac{3}{2}\nu R(16-7) \cdot \frac{p_0V_0}{\nu R} = \frac{3}{2} \cdot 9 p_0V_0 =$

$= \frac{27}{2}p_0V_0$

$A_{13} = -\frac{p_0 + 4p_0}{2} \cdot 3V_0 = -\frac{15}{2}p_0V_0 \Rightarrow Q_{13} = \Delta U_{13} + A_{13} =$

$= \frac{12}{2}p_0V_0 = 6p_0V_0 > 0$ – из 1-ого

начала термодинамики

На одной странице можно оформлять **только одну** задачу. Отметьте **крестиком** номер задачи, решение которой представлено на странице. Также укажите номер страницы и суммарное количество страниц в решении каждой задачи отдельно.

1 ☐ 2 ☒ 3 ☐ 4 ☐ 5 ☐ 6 ☐ 7 ☐

СТРАНИЦА 4 ИЗ 4

Если отмечено более одной задачи или не отмечено ни одной задачи, страница считается черновиком и не проверяется. **Страницы по каждой из задач нумеруются отдельно.** Порча QR-кода недопустима!

$Q_{12} = \Delta U_{12} + A_{12}$

$\Delta U_{12} = \frac{3}{2}\nu R(T_2 - T_1) = \frac{3}{2}\nu R\left(\frac{17{,}5 p_0 V_0}{\nu R} - \frac{16 p_0 V_0}{\nu R}\right) =$

$= \frac{3}{2} p_0 V_0 \cdot \frac{3}{2} = \frac{9}{4} p_0 V_0 = 2{,}25 p_0 V_0$

$A_{12} = \frac{2{,}5 p_0 + 4 p_0}{2} \cdot 3V_0 = \frac{6{,}5 p_0}{2} \cdot 3V_0 = 9{,}75 V_0 p_0$

$\Rightarrow Q_{12} = 2{,}25 p_0 V_0 + 9{,}75 p_0 V_0 = 12 p_0 V_0 > 0$

$\Rightarrow \eta = \frac{A}{Q^+} = \frac{A}{Q_{12} + Q_{13}} = \frac{2{,}25}{12+6} = \frac{2{,}25}{18} = \frac{\frac{9}{4}}{18} =$

$= \frac{9}{18 \cdot 4} = \frac{1}{2 \cdot 4} = \frac{1}{8} = 0{,}125 = 12{,}5\%$

Ответ: 1) $p_3 = 4$; 2) $\frac{9}{8}$ 3) $12{,}5\%$

На одной странице можно оформлять **только одну** задачу. Отметьте **крестиком** номер задачи, решение которой представлено на странице. Также укажите номер страницы и суммарное количество страниц в решении каждой задачи отдельно.

1 ☐ 2 ☐ 3 ☒ 4 ☐ 5 ☐ 6 ☐ 7 ☐

СТРАНИЦА 1 ИЗ 2

Если отмечено более одной задачи или не отмечено ни одной задачи, страница считается черновиком и не проверяется. **Страницы по каждой из задач нумеруются отдельно.** Порча QR-кода недопустима!

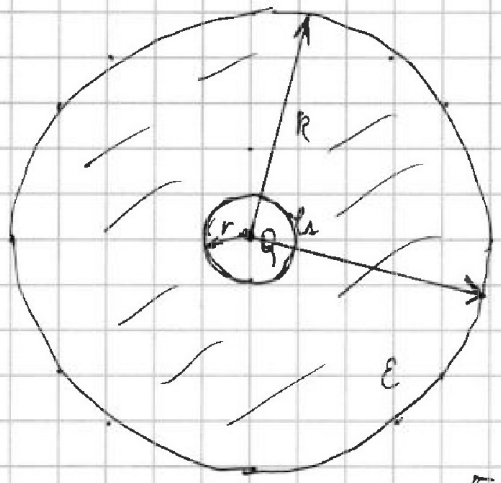

1) ~~Из графика видно~~

Поле, созданное точечным зарядом Q на р-нии x от него:

$E(x) = \frac{1}{4\pi\varepsilon_0} \cdot \frac{Q}{x^2}$; В диэлектрике напряжённость поля уменьшается в ε раз:

$E_\varepsilon(x) = \frac{1}{4\pi\varepsilon\varepsilon_0} \cdot \frac{Q}{x^2}$. Потенциал на границе раздела полости и диэлектрика $\varphi_A = \frac{1}{4\pi\varepsilon_0} \cdot \frac{Q}{r}$

$\Rightarrow \Delta\varphi = \int_r^{\frac{R}{4}} E_\varepsilon(x)\,dx$ – т.к. поле не однородно

$$\Delta\varphi = \int_r^{\frac{R}{4}} \frac{1}{4\pi\varepsilon\varepsilon_0} \cdot \frac{Q}{x^2}\,dx = \frac{Q}{4\pi\varepsilon\varepsilon_0}\int_r^{\frac{R}{4}} \frac{dx}{x^2} = \frac{Q}{4\pi\varepsilon\varepsilon_0}\left(-\frac{1}{x}\right)\Big|_r^{\frac{R}{4}}$$

$$-\Delta\varphi = \frac{Q}{4\pi\varepsilon\varepsilon_0}\left(-\frac{4}{R} + \frac{1}{r}\right)$$

$$-(\varphi_x - \varphi_A) = \frac{Q}{4\pi\varepsilon\varepsilon_0}\left(\frac{1}{r} - \frac{4}{R}\right) \Rightarrow \varphi_x = \varphi_A + \frac{Q}{4\pi\varepsilon\varepsilon_0}\left(\frac{1}{r} - \frac{4}{R}\right)$$

$$\varphi_x = \frac{Q}{4\pi\varepsilon_0}\cdot\frac{1}{r} - \frac{Q}{4\pi\varepsilon_0}\cdot\frac{1}{\varepsilon}\left(\frac{1}{r} - \frac{4}{R}\right) = \frac{Q}{4\pi\varepsilon_0}\left(\frac{1}{r} - \frac{1}{\varepsilon r} + \frac{4}{\varepsilon R}\right)$$

$$\varphi_x = \frac{Q}{4\pi\varepsilon_0}\left(\frac{1}{r}\left(1 - \frac{1}{\varepsilon}\right) + \frac{4}{\varepsilon}\cdot\frac{1}{R}\right) = \frac{Q}{4\pi\varepsilon_0}\left(\frac{\varepsilon R - R + 4r}{\varepsilon r R}\right)$$

На одной странице можно оформлять **только одну** задачу. Отметьте **крестиком** номер задачи, решение которой представлено на странице. Также укажите номер страницы и суммарное количество страниц в решении каждой задачи отдельно.

1 ☐ 2 ☐ 3 ☒ 4 ☐ 5 ☐ 6 ☐ 7 ☐

СТРАНИЦА 2 ИЗ 2

Если отмечено более одной задачи или не отмечено ни одной задачи, страница считается черновиком и не проверяется. **Страницы по каждой из задач нумеруются отдельно.** Порча QR-кода недопустима!

2) Из графика заметим, что $r = \frac{R}{6}$

$$4\varphi_0 = \varphi_A + \int_{\frac{R}{6}}^{\frac{R}{3}} \frac{q}{4\pi\varepsilon\varepsilon_0} \frac{dx}{x^2}$$

$$3\varphi_0 = \varphi_A + \int_{\frac{R}{6}}^{\frac{2R}{3}} \frac{q}{4\pi\varepsilon\varepsilon_0} \frac{dx}{x^2}$$

$$\begin{cases} 4\varphi_0 = \varphi_A - \frac{q}{4\pi\varepsilon\varepsilon_0}\left(\frac{6}{R} - \frac{3}{R}\right) \\ 3\varphi_0 = \varphi_A - \frac{q}{4\pi\varepsilon\varepsilon_0}\left(\frac{6}{R} - \frac{3}{2R}\right) \end{cases}; \quad \begin{cases} 4\varphi_0 = \frac{q}{4\pi\varepsilon_0}\cdot\frac{6}{R} - \frac{q}{4\pi\varepsilon\varepsilon_0}\left(\frac{6}{R} - \frac{3}{R}\right) \\ 3\varphi_0 = \frac{q}{4\pi\varepsilon_0}\cdot\frac{6}{R} - \frac{q}{4\pi\varepsilon_0\varepsilon}\left(\frac{6}{R} - \frac{3}{2R}\right) \end{cases}$$

=> поделим у-ния:

$$\frac{4}{3} = \frac{6 - \frac{1}{\varepsilon}(6-3)}{6 - \frac{1}{\varepsilon}\left(6 - \frac{3}{2}\right)} \Rightarrow \frac{4}{3}\left(6 - \frac{1}{\varepsilon}\cdot\frac{9}{2}\right) = 6 - \frac{1}{\varepsilon}\cdot 3$$

$$8 - \frac{1}{\varepsilon}\cdot\frac{4}{3}\cdot\frac{9}{2} = 6 - \frac{3}{\varepsilon} \Rightarrow \cancel{2 = \frac{3}{\varepsilon}}$$

$$\cancel{\frac{3}{\varepsilon} =} \quad 2 = \frac{6}{\varepsilon} - \frac{3}{\varepsilon} \Rightarrow 2 = \frac{3}{\varepsilon} \Rightarrow \varepsilon = \frac{3}{2} = 1{,}5$$

Ответ: $\varepsilon = 1{,}5$

На одной странице можно оформлять **только одну** задачу. Отметьте **крестиком** номер задачи, решение которой представлено на странице. Также укажите номер страницы и суммарное количество страниц в решении каждой задачи отдельно.

1 ☐ 2 ☐ 3 ☐ 4 ☒ 5 ☐ 6 ☐ 7 ☐

СТРАНИЦА 1 ИЗ 1

Если отмечено более одной задачи или не отмечено ни одной задачи, страница считается черновиком и не проверяется. **Страницы по каждой из задач нумеруются отдельно.** Порча QR-кода недопустима!

1) по з-ну Фарадея:

$$\mathcal{E}_{инд} = -\frac{\Delta\Phi}{\Delta t}; \quad |\mathcal{E}_{инд}| = \frac{d(BS_i)}{dt} = \frac{dB}{dt} \cdot S_i = \alpha n S$$

возникает в 1-ой катушке, т.к. во второй не происходит ни изменения B_i, ни изм. S_i

с другой стороны

$$\mathcal{E}_{инд_i} = L_i \left(\frac{dI}{dt}\right); \quad L_э = L + 4L = 5L \text{ - последов. соединение}$$

$$\Rightarrow \alpha n S = 5L \left(\frac{dI}{dt}\right)_0 \Rightarrow \left(\frac{dI}{dt}\right)_0 = I' = \frac{\alpha n S}{5L}$$

2) ~~По з-ну сохранения магнитного потока~~

$$|\mathcal{E}_{инд}| = 5L \cdot \frac{dI}{dt}$$

$$|\mathcal{E}_{инд}| = \frac{d(BS)}{dt} \Rightarrow 5L\, dI = d(BS)$$

$$\Rightarrow 5L(I - 0) = \left(B_0 - \frac{B_0}{2}\right) nS + \left(2B_0 - \frac{2B_0}{3}\right) 2nS$$

$$5LI = \frac{B_0}{2} nS + \frac{4}{3} B_0 \cdot 2nS$$

$$\frac{1}{2} + \frac{2}{3} = \frac{3}{6} + \frac{4}{6} = \frac{19}{6}$$

$$I = nS \cdot \frac{B_0}{5L}\left(\frac{1}{2} + \frac{2}{3}\right) = I = \frac{19}{30} \frac{B_0 nS}{L}$$

Ответ: 1) $I' = \frac{n\alpha S}{5L}$; 2) $I = \frac{19}{30} \frac{B_0 nS}{L}$

На одной странице можно оформлять **только одну** задачу. Отметьте **крестиком** номер задачи, решение которой представлено на странице. Также укажите номер страницы и суммарное количество страниц в решении каждой задачи отдельно.

1 ☐ 2 ☐ 3 ☐ 4 ☐ 5 ☒ 6 ☐ 7 ☐

СТРАНИЦА 1 ИЗ 3

Если отмечено более одной задачи или не отмечено ни одной задачи, страница считается черновиком и не проверяется. **Страницы по каждой из задач нумеруются отдельно.** Порча QR-кода недопустима!

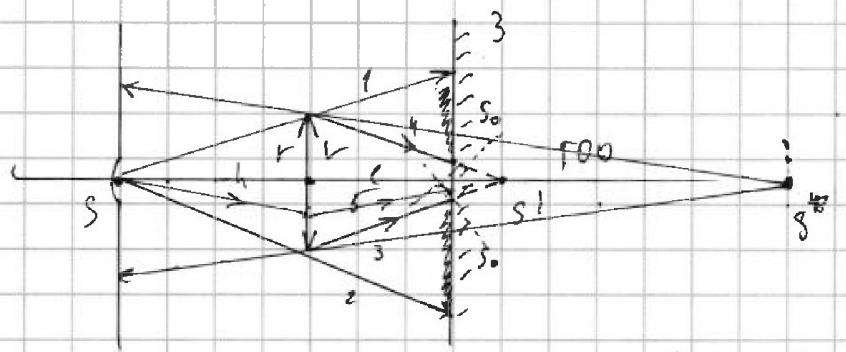

1) Формула тонкой линзы:

$$\frac{1}{h} + \frac{1}{b} = \frac{1}{F}$$

$$\Rightarrow \frac{1}{b} = \frac{1}{F} - \frac{1}{h} = \frac{2}{h} - \frac{1}{h} = \frac{1}{h}$$

$\Rightarrow b = h$; заметим, что $b = h > l$, т.к. $b = \frac{2}{3}h$, м-но ц-ние источника S (назовём его S') строится за зеркалом З. Построим под углом через линзу. Лучи 1 и 2 крайние не прямо дошли через линзу. Лучи 3 и 4 определяют границу тёмной области.

Луч 5 – частный случай хода луча

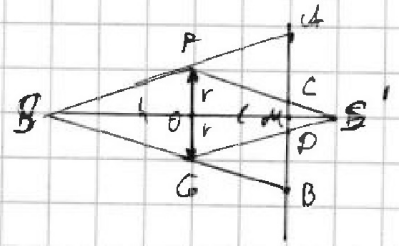

Ввиду симметрии (S на ГОО расположено) $\delta = 2S_0$. Сделаю выносной чертёж

$\triangle SAB \sim \triangle SFG$

$1 + \frac{2}{3} = \frac{5}{3}$

$$\frac{h}{h+l} = \frac{AB}{FG} = \frac{2r}{AB} \Rightarrow AB = 2r \cdot \frac{h+l}{h} = 2r \cdot \frac{5}{3}$$

$$\triangle CDS' \sim \triangle FS'G \Rightarrow \frac{CD}{FG} = \frac{MS'}{OS'}$$

м-но:

На одной странице можно оформлять **только одну** задачу. Отметьте **крестиком** номер задачи, решение которой представлено на странице. Также укажите номер страницы и суммарное количество страниц в решении каждой задачи отдельно.

1 ☐ 2 ☐ 3 ☐ 4 ☐ 5 ☒ 6 ☐ 7 ☐

СТРАНИЦА 2 ИЗ 3

Если отмечено более одной задачи или не отмечено ни одной задачи, страница считается черновиком и не проверяется. **Страницы по каждой из задач нумеруются отдельно.** Порча QR-кода недопустима!

$1-\frac{2}{3}=\frac{1}{3}$

$\frac{CD}{2r}=\frac{h-l}{h} \Rightarrow CD=2r\cdot\frac{h-l}{h}=2r\cdot\frac{1}{3}$

$AC=BD=\frac{AB-CD}{2}=\frac{2r\cdot\frac{5}{3}-2r\cdot\frac{1}{3}}{2}=r\left(\frac{4}{3}\right)=\frac{4}{3}r$

$\Rightarrow AC=4$ см

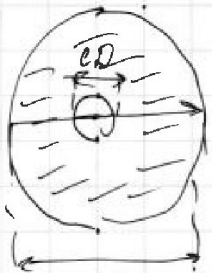

$\Rightarrow S=\frac{\pi\cdot AB^2}{4}-\frac{\pi CD^2}{4}=\frac{\pi}{4}\left(\left(2r\cdot\frac{5}{3}\right)^2-\left(2r\cdot\frac{1}{3}\right)^2\right)$

$S=\frac{\pi}{4}\cdot 4r^2\left(\left(\frac{5}{3}\right)^2-\left(\frac{1}{3}\right)^2\right)=\frac{\pi}{4}\cdot 4r^2\left(\frac{25}{9}-\frac{1}{9}\right)=$

$=\pi\cdot 9\cdot\frac{24}{9}=24\pi$

2) Т.к. лучи всё же попадают на зеркало отразится из-ние S в ~~зер~~ зеркале S^* (см. рисунок 1). Если S' построить из-ние в той же линзе где и S, см-но освещение стенки определяет лишь S^*

По формуле тонкой линзы:

$\frac{1}{a_1}+\frac{1}{b_1}=\frac{1}{F} \Rightarrow \frac{1}{b_1}=\frac{1}{F}-\frac{1}{a_1}$; $a_1=h+2l=3h$, что следует из правила построения из-ния в зеркале

На одной странице можно оформлять **только одну** задачу. Отметьте **крестиком** номер задачи, решение которой представлено на странице. Также укажите номер страницы и суммарное количество страниц в решении каждой задачи отдельно.

1 ☐ 2 ☐ 3 ☐ 4 ☐ 5 ☒ 6 ☐ 7 ☐

СТРАНИЦА 3 ИЗ 3

Если отмечено более одной задачи или не отмечено ни одной задачи, страница считается черновиком и не проверяется. **Страницы по каждой из задач нумеруются отдельно.** Порча QR-кода недопустима!

$$\Rightarrow b_1 = \frac{7}{h} - \frac{3}{7h} = \frac{1}{h}\left(2 - \frac{3}{7}\right) = \frac{4}{7h} =$$

$$\Rightarrow b_1 = \frac{7}{4}h > h$$, см-но тонко будет!

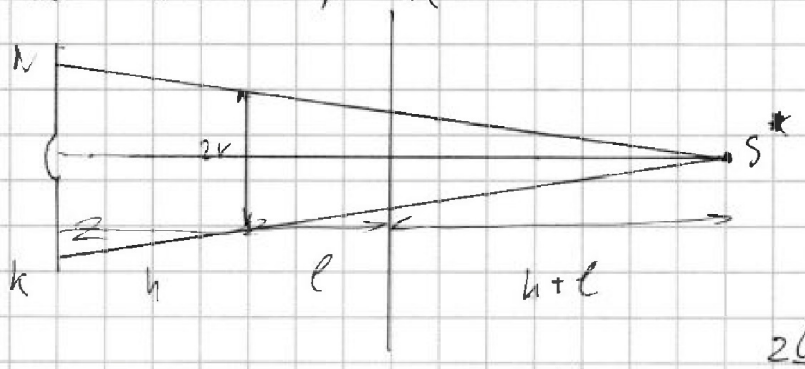

Выполнен чертёж:

Из подобия:

$$\frac{2r}{NK} = \frac{h+2l}{2h+2l}$$

$$\Rightarrow NK = 2r \cdot \frac{2(h+l)}{h+2l}$$

$$NK = 2r \cdot \frac{2\left(1+\frac{2}{3}\right)}{1+\frac{4}{3}} = 2r\,\frac{2\cdot\frac{5}{3}}{\frac{7}{3}} = \frac{10}{7}\cdot 2r = \frac{20}{7}r = \frac{60}{7}\text{ см}$$

$3600 \,|\, 49$
$\quad 49 \,|\, 73$

$$\Rightarrow S_1 = \frac{\pi\cdot\left(\frac{60}{7}\right)^2}{4} = \frac{\pi\cdot 3600}{4\cdot 49} = \frac{900}{49}\pi$$

На одной странице можно оформлять **только одну** задачу. Отметьте **крестиком** номер задачи, решение которой представлено на странице. Также укажите номер страницы и суммарное количество страниц в решении каждой задачи отдельно.

1 ☐ 2 ☐ 3 ☐ 4 ☐ 5 ☐ 6 ☐ 7 ☐

СТРАНИЦА __ ИЗ __

Если отмечено более одной задачи или не отмечено ни одной задачи, страница считается черновиком и не проверяется. **Страницы по каждой из задач нумеруются отдельно.** Порча QR-кода недопустима!

$F_1 = mg \cdot \frac{3}{5} - mg \cdot \frac{5}{13} = mg \cdot \frac{39-25}{65} = \frac{14}{65} mg$

$F_2 = 4mg \cdot \frac{5}{13} - 4m \cdot \frac{5}{24} g = 4mg\left(\frac{5}{13} - \frac{5}{24}\right) =$

$= mg \cdot \frac{20(24-13)}{13 \cdot 24} = \frac{55}{78} mg$

$13 \times 12 = 26 + 13 = 156$

$F_{тр3} = (F_{тр1}\cos\alpha_1 + P_2 \sin\alpha_2 - F_{тр2}\cos\alpha_2 - P_1 \sin\alpha_1)$

$F_{тр3} = mg\left(\frac{14}{65} \cdot \frac{4}{5} + \frac{48}{13} \cdot \frac{5}{13} - \frac{55}{78} \cdot \frac{12}{13} - \frac{4}{5} \cdot \frac{3}{5}\right) =$

$= \left(\frac{56}{13 \cdot 25} + \frac{48 \cdot 5}{13 \cdot 13} - \frac{110}{13 \cdot 13} - \frac{12}{25}\right) =$

$P_1 = mg\cos\alpha_1 = \frac{4}{5} mg$

$= \frac{56 \cdot 13 + 130 \cdot 25 - 12 \cdot 13 \cdot 13}{13^2 \cdot 25}$

$P_2 = 4mg \cdot \frac{12}{13} = \frac{48}{13}$

$= \frac{56 + 250 - 12 \cdot 13}{13 \cdot 25} = \frac{250 - 100}{13 \cdot 25} =$

$\frac{156}{13 \cdot 25}$

$240 \times 13 = 36 + 12 = 156$

$25 \times 6 = 150$

$\frac{6}{13} mg$

$\frac{6}{13}$

На одной странице можно оформлять **только одну** задачу. Отметьте **крестиком** номер задачи, решение которой представлено на странице. Также укажите номер страницы и суммарное количество страниц в решении каждой задачи отдельно.

1 ☐ 2 ☐ 3 ☐ 4 ☐ 5 ☐ 6 ☐ 7 ☐

СТРАНИЦА __ ИЗ __

Если отмечено более одной задачи или не отмечено ни одной задачи, страница считается черновиком и не проверяется. **Страницы по каждой из задач нумеруются отдельно.** Порча QR-кода недопустима!

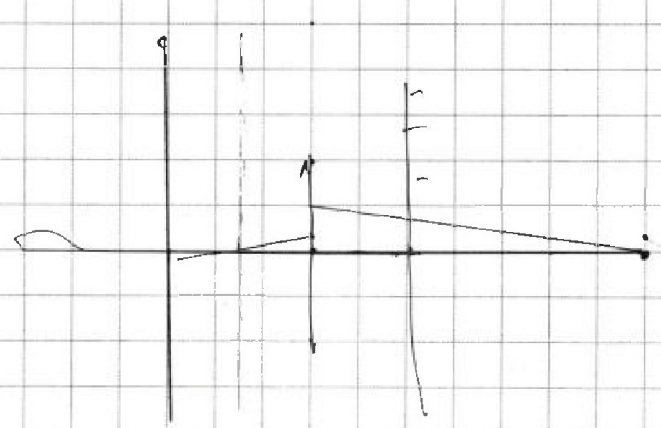

$$L\frac{dI}{dt} = \frac{dBS}{dt} \Rightarrow L\,dI = \underbrace{dB}(S)$$

$$dI = \frac{dBS}{L}$$

$$\Delta I = \frac{\frac{B_0 \cdot 2hS}{L}}{} \qquad \frac{2\frac{4}{3}B_0hS}{4L}$$

$$5L\frac{\Delta I}{\Delta t} = \frac{dBS}{dt}$$

$$5L\,\Delta I = d(BS) = dBS + dSB$$

$$\frac{1}{2l+h} + \frac{1}{l} = \frac{2}{h}$$

$$\frac{1}{l} = \frac{2}{h} - \frac{1}{(\frac{4}{3}+1)h}\ ;\ \frac{1}{l} = \frac{1}{h}\left(2 - \frac{3}{7}\right)$$

$$\frac{9}{7}$$

На одной странице можно оформлять **только одну** задачу. Отметьте **крестиком** номер задачи, решение которой представлено на странице. Также укажите номер страницы и суммарное количество страниц в решении каждой задачи отдельно.

1 ☐ 2 ☐ 3 ☐ 4 ☐ 5 ☐ 6 ☐ 7 ☐

СТРАНИЦА __ ИЗ __

Если отмечено более одной задачи или не отмечено ни одной задачи, страница считается черновиком и не проверяется. **Страницы по каждой из задач нумеруются отдельно.** Порча QR-кода недопустима!

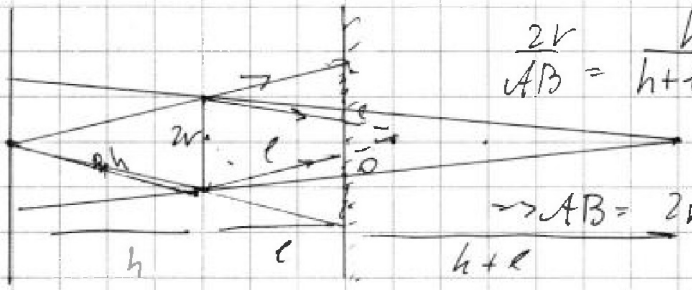

$$\frac{2r}{AB} = \frac{h}{h+l}$$

$$\Rightarrow AB = 2r \cdot \frac{h+\frac{2}{3}h}{h} = \frac{5}{3}\cdot 2r = 10\text{ см}$$

$$\frac{CD}{2r} = \frac{h-l}{h} \Rightarrow CD = 2r \cdot \frac{1-\frac{2}{3}}{1} = 2r\cdot\frac{1}{3} = 2\text{ см}$$

$$\Rightarrow S = \frac{\pi\cdot 100}{4} - \frac{\pi\cdot 4}{4} = 25\pi - \pi = 24\pi$$

$$\frac{h+2l}{2h+2l} = \frac{2r}{d} \Rightarrow d = 2r\cdot\frac{2(h+l)}{2h+2l}$$

$$d = 6\cdot\frac{2(1+\frac{2}{3})}{1+\frac{4}{3}} = \frac{2(\frac{5}{3})}{\frac{7}{3}} = \frac{10}{7}\cdot 6$$

$$\frac{10}{7} \qquad \frac{60}{7} \Rightarrow S = \frac{\pi}{4}\cdot\frac{3600}{49} = \frac{900}{49}\pi$$

На одной странице можно оформлять **только одну** задачу. Отметьте **крестиком** номер задачи, решение которой представлено на странице. Также укажите номер страницы и суммарное количество страниц в решении каждой задачи отдельно.

1 ☐ 2 ☐ 3 ☐ 4 ☐ 5 ☐ 6 ☐ 7 ☐

СТРАНИЦА __ ИЗ __

Если отмечено более одной задачи или не отмечено ни одной задачи, страница считается черновиком и не проверяется. **Страницы по каждой из задач нумеруются отдельно.** Порча QR-кода недопустима!

3) $\eta = \frac{A}{Q^+}$

Q_{12} $A_{12} = \frac{2{,}5p_0 + 4p_0}{2} \cdot 3V_0 = \frac{6{,}5}{2} \cdot 3p_0V_0 = 9{,}75p_0V_0$

$\Delta U_{12} = \frac{3}{2}p_0V_0(2{,}5 \cdot 7 - 16) =$

$= \frac{3}{2} \cdot (17{,}5 - 16) = \left(\frac{3}{4}\right)^2 = \frac{9}{4}$

$\Rightarrow Q_{12} = \frac{9}{4} + 9{,}75 = 2{,}25 + 9{,}75 = 12p_0V_0$

$\Delta U_{23} = \frac{3}{2}p_0V_0(16 - 7) = \frac{27}{2}p_0V_0$

$A = -\frac{15}{2}p_0V_0$

$Q_{13} = \frac{12}{2}p_0V_0 = 6$

$\Rightarrow Q^+ = 18p_0V_0$

$\eta = \frac{9}{4} \Rightarrow \frac{\frac{9}{4}}{18} = \frac{1}{4} \cdot \frac{1}{2} = \frac{1}{8} = 0{,}125$

$6{,}5 \cdot 3 = 19{,}5$

$19{,}5 : 2 = 9{,}75$

$9{,}75 + 9{,}75 = 19{,}50$

$4 \cdot 3 = 12$

$12 - 4{,}5 =$

$= 7{,}5 = \frac{75}{10} =$

$= \frac{15}{2}$

На одной странице можно оформлять **только одну** задачу. Отметьте **крестиком** номер задачи, решение которой представлено на странице. Также укажите номер страницы и суммарное количество страниц в решении каждой задачи отдельно.

1 ☐ 2 ☐ 3 ☐ 4 ☐ 5 ☐ 6 ☐ 7 ☐

СТРАНИЦА __ ИЗ __

Если отмечено более одной задачи или не отмечено ни одной задачи, страница считается черновиком и не проверяется. **Страницы по каждой из задач нумеруются отдельно.** Порча QR-кода недопустима!

$A =$

$4{,}5 \,|\, 2$
4
$2{,}5$
4
10
$2{,}25$

$\frac{3p_0 \cdot 3V_0}{2} = 4{,}5\, p_0 V_0$

$3V_0 \cdot \frac{1{,}5p_0}{2} = \frac{4{,}5 p_0 V_0}{2} \Rightarrow A = \frac{4{,}5}{2} p_0 V_0 = \boxed{2{,}25}$

$\Delta U = \frac{3}{2} \nu R \Delta T$

$7V_0 p_0 = \nu R T_3 \Rightarrow T_3 = 7T_0$

$7V_0 \cdot 2{,}5 p_0 = \nu R T_2 = 17{,}5 T_0$

$\Rightarrow \Delta U = \frac{3}{2} \cdot 10{,}5\, p_0 V_0$

$7 \cdot 2{,}5 =$
$= 6 \cdot 2{,}5 + 1 \cdot 2{,}5$
$= 10 + 200 + 7{,}5$
$= 217{,}5$

$= \frac{3}{2} \cdot \frac{105}{10} = \frac{3}{2} \cdot \frac{21}{2} = \frac{63}{4}$

$\Rightarrow \frac{\frac{9}{4}}{\frac{63}{4}} \quad \frac{\frac{63}{4}}{\frac{9}{4}} = 7$ ✓

2)

$p = \frac{\nu R}{V} T$

$p = 6p_0 - \frac{1}{2}\frac{p_0}{V_0} V \Rightarrow \frac{\nu R}{V} T = 6p_0 - \frac{1}{2}\frac{p_0}{V_0} V \,|\cdot V$

$\Rightarrow T = \frac{6p_0 V}{\nu R} - \frac{1}{2}\frac{p_0}{V_0} V^2$

$\frac{6p_0}{\nu R} - \frac{p_0}{V_0 \nu} V = 0 \Rightarrow \frac{p_0 V}{V_0} = \frac{6p_0}{\nu R} \Rightarrow \underline{V = 6V_0}$

$\Rightarrow T = \frac{36 p_0 V_0}{\nu R} - \frac{36}{2}\frac{p_0 V_0}{\nu} \ldots = \frac{36}{2} = \underline{18}$ ✓

На одной странице можно оформлять **только одну** задачу. Отметьте **крестиком** номер задачи, решение которой представлено на странице. Также укажите номер страницы и суммарное количество страниц в решении каждой задачи отдельно.

1 ☐ 2 ☐ 3 ☐ 4 ☐ 5 ☐ 6 ☐ 7 ☐

СТРАНИЦА __ ИЗ __

Если отмечено более одной задачи или не отмечено ни одной задачи, страница считается черновиком и не проверяется. **Страницы по каждой из задач нумеруются отдельно.** Порча QR-кода недопустима!