МОСКОВСКИЙ
ФИЗИКО-ТЕХНИЧЕСКИЙ
ИНСТИТУТ

ОЛИМПИАДА "ФИЗТЕХ"
ПО МАТЕМАТИКЕ

10 КЛАСС. Вариант 6

1. [3 балла] Второй член арифметической прогрессии равен $12-12x$, четвёртый член равен $(x^2+4x)^2$, а восьмой равен $(-6x^2)$. Найдите x.

2. [4 балла] Найдите наименьшее значение выражения $10x+5y$ при условии

$$\begin{cases} |2x-3y| \leqslant 6, \\ |3x-2y| \leqslant 4. \end{cases}$$

3. [5 баллов] Найдите все пары (m,n) натуральных чисел, для которых одно из чисел $A = m^2 - 4mn + 4n^2 + 13m - 26n$ и $B = m^2n - 2mn^2 - 2mn$ равно $17p^2$, а другое равно $15q^2$, где p и q – простые числа.

4. [5 баллов] Прямая, параллельная биссектрисе AX треугольника ABC, проходящая через середину M его стороны BC, пересекает сторону AC и продолжение стороны AB в точках Z и Y соответственно. Найдите BC, если $AC = 18$, $AZ = 6$, $YZ = 8$.

5. [4 балла] Решите систему уравнений

$$\begin{cases} \sqrt{x+4} - \sqrt{3-y} + 5 = 2\sqrt{12-x-y^2}, \\ 2x^5 + 4x^2 - \sqrt[4]{3y} = 2y^5 - \sqrt[4]{3x} + 4y^2. \end{cases}$$

6. [4 балла] На тетрадном листе нарисован квадрат 7×7 клеток (стороны квадрата идут вдоль границ клеток), а все узлы сетки внутри квадрата или на его границе покрашены в чёрный цвет. Найдите количество способов перекрасить два узла в белый цвет, если раскраски, получающиеся друг из друга поворотом, считаются одинаковыми.

7. [6 баллов] В треугольнике ABC на медиане AM и биссектрисе CL как на диаметрах построены окружности Ω и ω соответственно, пересекающиеся в точках P и Q. Отрезок PQ параллелен высоте треугольника ABC, проведённой из вершины B. Окружность Ω пересекает сторону AC повторно в точке N. Найдите длины сторон AC и BC, если $AB = 6$, $AN = 5$.

На одной странице можно оформлять **только одну** задачу. Отметьте **крестиком** номер задачи, решение которой представлено на странице. Также укажите номер страницы и суммарное количество страниц в решении каждой задачи отдельно.

1 ☒ 2 ☐ 3 ☐ 4 ☐ 5 ☐ 6 ☐ 7 ☐

СТРАНИЦА 1 ИЗ 1

Если отмечено более одной задачи или не отмечено ни одной задачи, страница считается черновиком и не проверяется. **Страницы по каждой из задач нумеруются отдельно.** Порча QR-кода недопустима!

$a_2 = 12 - 12x$

$a_4 = (x^2 + 4x)^2$

$a_8 = -6x^2$

Пусть d - разность прогрессии

тогда $\frac{a_8 - a_2}{6} = d$

$d = \frac{-6x^2 + 12x - 12}{6} = -x^2 + 2x - 2$

$a_2 + 2d = a_4$

$12 - 12x + 2(-x^2 + 2x - 2) = x^4 + 8x^3 + 16x^2$

$12 - 12x - 2x^2 + 4x - 4 = x^4 + 8x^3 + 16x^2$

$x^4 + 8x^3 + 18x^2 + 8x - 8 = 0$

На одной странице можно оформлять **только одну** задачу. Отметьте **крестиком** номер задачи, решение которой представлено на странице. Также укажите номер страницы и суммарное количество страниц в решении каждой задачи отдельно.

1 ☐ 2 ☒ 3 ☐ 4 ☐ 5 ☐ 6 ☐ 7 ☐

СТРАНИЦА 1 ИЗ 1

Если отмечено более одной задачи или не отмечено ни одной задачи, страница считается черновиком и не проверяется. **Страницы по каждой из задач нумеруются отдельно.** Порча QR-кода недопустима!

$$\begin{cases} |2x-3y| \le 6 & (1) \\ |3x-2y| \le 4 & (2) \end{cases}$$

(1) $|2x-3y| \le 6 \Leftrightarrow \begin{cases} 2x-3y \le 6, & y \le \frac{2}{3}x \\ -(2x-3y) \le 6, & y > \frac{2}{3}x \end{cases} \Leftrightarrow \begin{cases} y \ge \frac{2}{3}x-2, & y \le \frac{2}{3}x \\ y \le \frac{2}{3}x+2, & y > \frac{2}{3}x \end{cases}$

(2) $|3x-2y| \le 4 \Leftrightarrow \begin{cases} 3x-2y \le 4, & y \le \frac{3}{2}x \\ -(3x-2y) \le 4, & y > \frac{3}{2}x \end{cases} \Leftrightarrow \begin{cases} y \ge \frac{3}{2}x-2, & y \le \frac{3}{2}x \\ y \le \frac{3}{2}x+2, & y > \frac{3}{2}x \end{cases}$

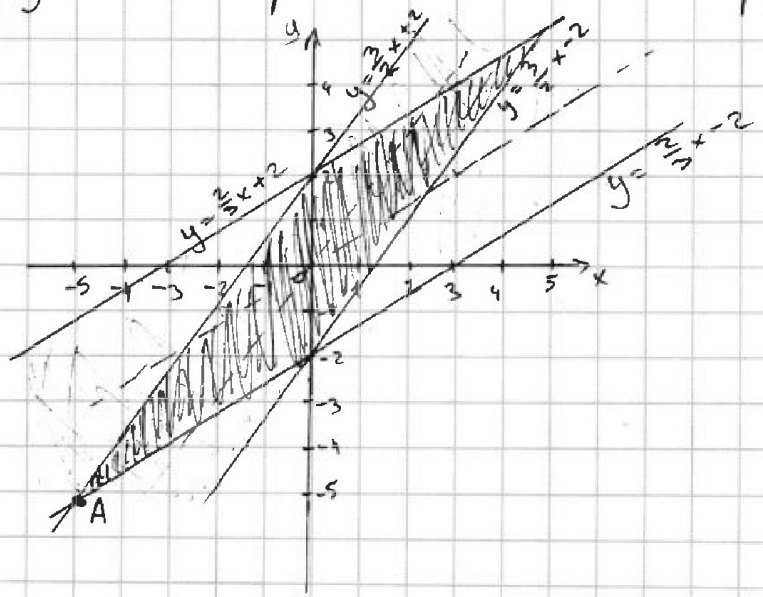

Изобразим область решения систем на коорд. плоскости:

Заметим, что $10x+5y=\min$ при $x=\min$, $y=\min$

В точке A значения x, y минимальны $\Rightarrow$ значение $10x+5y=\min$

Найдем координаты точки A:

$\frac{3}{2}x+2=\frac{2}{3}x-2$

$x=-4{,}8$

$y=\frac{3}{2}x+2=-5{,}2$

$10x+5y=10\cdot(-4{,}8)+5(-5{,}2)=-74$

Ответ: -74

На одной странице можно оформлять **только одну** задачу. Отметьте **крестиком** номер задачи, решение которой представлено на странице. Также укажите номер страницы и суммарное количество страниц в решении каждой задачи отдельно.

1 ☐ 2 ☐ 3 ☒ 4 ☐ 5 ☐ 6 ☐ 7 ☐

СТРАНИЦА 1 ИЗ 2

Если отмечено более одной задачи или не отмечено ни одной задачи, страница считается черновиком и не проверяется. **Страницы по каждой из задач нумеруются отдельно.** Порча QR-кода недопустима!

$A = m^2 - 4mn + 4n^2 + 13m - 26n = (m-2n)(m-2n+13)$

$B = m^2n - 2mn^2 - 2mn = mn(m-2n-2)$

A, B равны $15q^2$ и $17p^2$ $\Rightarrow A, B \in \mathbb{N} \Rightarrow m-2n-2 \in \mathbb{N} \Rightarrow$

$\Rightarrow m-2n,\ m-2n+13 \in \mathbb{N}$

1) $\begin{cases} A = 17p^2 \\ B = 15q^2 \end{cases}$

$(m-2n)(m-2n+13) = 17p^2$

Заметим, что $m-2n$ и $m-2n+13$ разной чётности $\Rightarrow$

$\Rightarrow 17p^2$ – чётное $\Rightarrow p^2 \vdots 2 \Rightarrow p = 2$ (т.к. p – простое)

$m-2n < m-2n+13 \Rightarrow \begin{cases} m-2n = 17 \\ m-2n+13 = 4 \end{cases}$ – не возм.

тогда: $\begin{cases} m-2n = 4 \\ m-2n+13 = 17 \end{cases}$

$B = mn(m-2n-2) = mn(4-2) = 2mn = 15q^2 \Rightarrow q^2 \vdots 2 \Rightarrow q = 2$

(т.к. q – простое)

получаем: $\begin{cases} 2mn = 60 \\ m-2n = 4 \end{cases}$, $\begin{cases} mn = 30 \\ m = 4+2n \end{cases}$; $\begin{cases} n^2+2n-15 = 0 \\ m = 4+2n \end{cases}$;

$\left[\begin{array}{l} \begin{cases} n = 3 \\ m = 10 \end{cases} \\ \begin{cases} n = -5 \\ m = -6 \end{cases} \text{ – не подходит} \end{array}\right.$

2) $\begin{cases} A = 15q^2 \\ B = 17p^2 \end{cases}$

$(m-2n)(m-2n+13) = 15q^2$

$m-2n$, $m-2n+13$ разной чётности $\Rightarrow q^2 \vdots 2 \Rightarrow q = 2$

Откуда $(m-2n)(m-2n+13) = 60$

$(m-2n)^2 + 13(m-2n) - 60 = 0$

$D = 169 + 240 = 409 \neq k^2 \Rightarrow$ нет решений в натуральных числах

На одной странице можно оформлять **только одну** задачу. Отметьте **крестиком** номер задачи, решение которой представлено на странице. Также укажите номер страницы и суммарное количество страниц в решении каждой задачи отдельно.

1 ☐ 2 ☐ 3 ☒ 4 ☐ 5 ☐ 6 ☐ 7 ☐

СТРАНИЦА 2 ИЗ 2

Если отмечено более одной задачи или не отмечено ни одной задачи, страница считается черновиком и не проверяется. **Страницы по каждой из задач нумеруются отдельно.** Порча QR-кода недопустима!

Значит, 2 случай невозможен

Ответ: $m = 10$; $n = 3$

На одной странице можно оформлять **только одну** задачу. Отметьте **крестиком** номер задачи, решение которой представлено на странице. Также укажите номер страницы и суммарное количество страниц в решении каждой задачи отдельно.

1 ☐ 2 ☐ 3 ☐ 4 ☒ 5 ☐ 6 ☐ 7 ☐

СТРАНИЦА 1 ИЗ 2

Если отмечено более одной задачи или не отмечено ни одной задачи, страница считается черновиком и не проверяется. **Страницы по каждой из задач нумеруются отдельно.** Порча QR-кода недопустима!

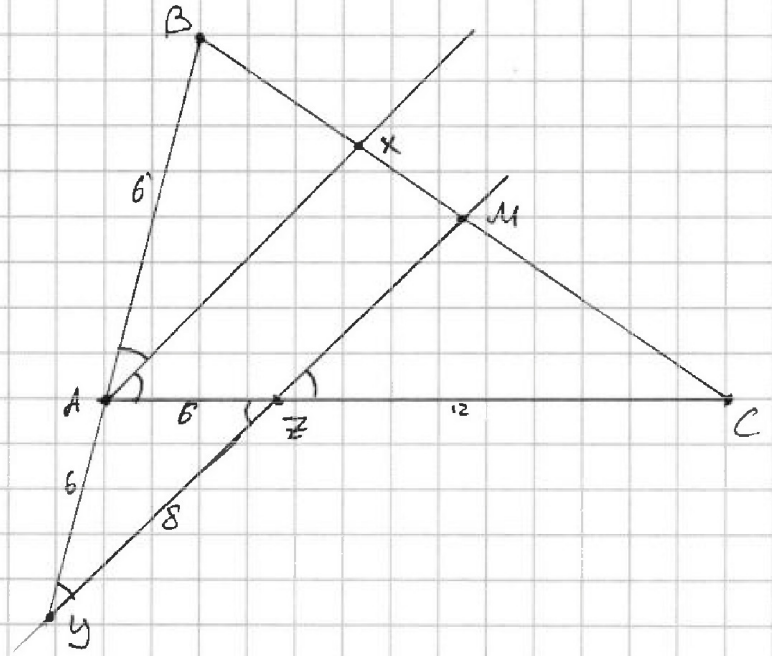

1) $AX \parallel YM \Rightarrow \angle BAX = \angle BYM$; $\angle XAC = \angle AZY$

AX - биссектр. $\Rightarrow \angle BAX = \angle BYM = \angle XAC = \angle AZY = \alpha$

$\angle BYM = \angle AZY \Rightarrow \triangle AZY$ - р/б $\Rightarrow AZ = AY = 6$;

$\cos\alpha = \frac{0{,}5 \cdot YZ}{AZ} = \frac{4}{6} = \frac{2}{3}$

2) по т. Фалеса: $\frac{CM}{MX} = \frac{CZ}{ZA} = \frac{18-6}{6} = \frac{2}{1}$

пусть $CM = 2a$; $MX = a$

M - середина $BC \Rightarrow CM = BM = 2a \Rightarrow BX = 2a - a = a$

3) по св-ву биссектрисы:

$\frac{AB}{AC} = \frac{BX}{CX} = \frac{a}{2a+a} = \frac{1}{3} \Rightarrow AB = \frac{1}{3}AC = \frac{1}{3} \cdot 18 = 6$

4) $\cos\angle BAC = \cos 2\alpha = 2\cos^2\alpha - 1 = 2 \cdot \left(\frac{2}{3}\right)^2 - 1 = -\frac{1}{9}$

На одной странице можно оформлять **только одну** задачу. Отметьте **крестиком** номер задачи, решение которой представлено на странице. Также укажите номер страницы и суммарное количество страниц в решении каждой задачи отдельно.

1 ☐ 2 ☐ 3 ☐ 4 ☒ 5 ☐ 6 ☐ 7 ☐

СТРАНИЦА 2 ИЗ 2

Если отмечено более одной задачи или не отмечено ни одной задачи, страница считается черновиком и не проверяется. **Страницы по каждой из задач нумеруются отдельно.** Порча QR-кода недопустима!

5) По т. косинусов в $\triangle ABC$:

$BC^2 = AB^2 + AC^2 - 2AB \cdot AC \cdot \cos\angle BAC =$

$= 36 + 324 - 2 \cdot 6 \cdot 18 \cdot \left(-\frac{1}{9}\right) = 360 + 24 = 384$

$BC = \sqrt{384} = 8\sqrt{6}$

Ответ: $BC = 8\sqrt{6}$

На одной странице можно оформлять **только одну** задачу. Отметьте **крестиком** номер задачи, решение которой представлено на странице. Также укажите номер страницы и суммарное количество страниц в решении каждой задачи отдельно.

1 ☐ 2 ☐ 3 ☐ 4 ☐ 5 ☐ 6 ☒ 7 ☐

СТРАНИЦА 1 ИЗ 1

Если отмечено более одной задачи или не отмечено ни одной задачи, страница считается черновиком и не проверяется. **Страницы по каждой из задач нумеруются отдельно.** Порча QR-кода недопустима!

Всего узлов клеток: 64

Кол-во способов выбрать 2 из них: C_{64}^{2}

При этом каждый несимметричный относительно центра вариант выбора узлов мы учли по 4 раза (4 поворота на 90°), а каждый симметричный относительно центра — по 2 раза (т.к. повороты на 180° совпадают)

Кол-во способов выбрать 2 симметричных друг другу относительно центра узла: 32, т.к. достаточно выбрать 1 узел в правой половине квадрата — 2 получится симметрией из 1-го

Тогда всего способов:

$$\frac{C_{64}^{2}-32}{4}+\frac{32}{2}=\frac{2C_{64}^{2}+32}{4}=\frac{64\cdot 63+32}{4}=1016$$

Ответ: 1016

На одной странице можно оформлять **только одну** задачу. Отметьте **крестиком** номер задачи, решение которой представлено на странице. Также укажите номер страницы и суммарное количество страниц в решении каждой задачи отдельно.

1 ☐ 2 ☐ 3 ☐ 4 ☐ 5 ☐ 6 ☐ 7 ☒

СТРАНИЦА 1 ИЗ 1

Если отмечено более одной задачи или не отмечено ни одной задачи, страница считается черновиком и не проверяется. **Страницы по каждой из задач нумеруются отдельно.** Порча QR-кода недопустима!

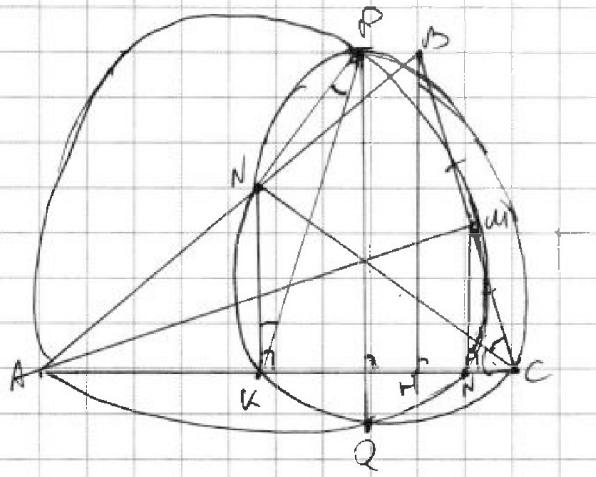

$\angle M$ - диаметр $\Rightarrow MN \perp AC$

~~по т. Пифагора 6 д.1~~

$\triangle BHC \sim \triangle MNC \Rightarrow MN = \frac{1}{2} BH$

пусть $\omega \cap AC = K$

$\angle NPK = \angle NCK = \angle NCP = \angle NKP \Rightarrow \triangle NKP$ - р/б; $NK = KP$

На одной странице можно оформлять **только одну** задачу. Отметьте **крестиком** номер задачи, решение которой представлено на странице. Также укажите номер страницы и суммарное количество страниц в решении каждой задачи отдельно.

1 ☒ 2 ☒ 3 ☐ 4 ☐ 5 ☐ 6 ☐ 7 ☐

СТРАНИЦА __ ИЗ __

Если отмечено более одной задачи или не отмечено ни одной задачи, страница считается черновиком и не проверяется. **Страницы по каждой из задач нумеруются отдельно.** Порча QR-кода недопустима!

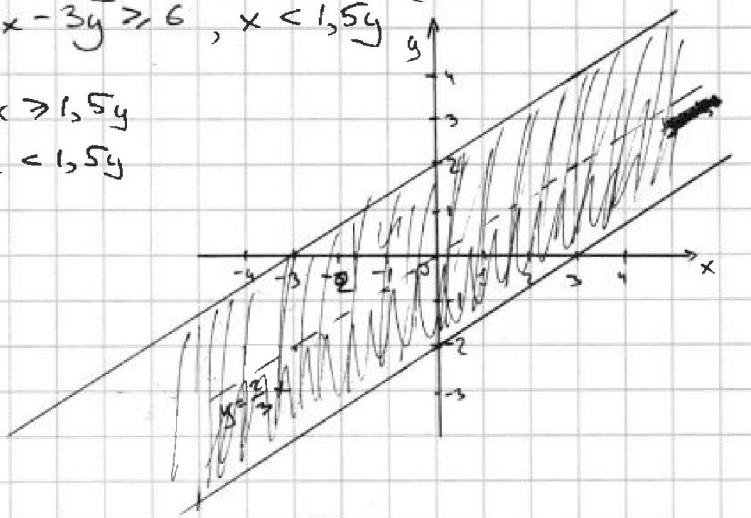

$$\begin{cases} |2x-3y| \le 6 & (1) \\ |3x-2y| \le 4 & (2) \end{cases}$$

(1) $|2x-3y| \le 6 \iff \begin{cases} 2x-3y \le 6, & x \ge 1{,}5y \\ 2x-3y \ge 6, & x < 1{,}5y \end{cases} \iff$

$\iff \begin{cases} y \ge \frac{2}{3}x - 2, & x \ge 1{,}5y \\ y \le \frac{2}{3}x - 2, & x < 1{,}5y \end{cases}$

(2) $|3x-2y| \le 4 \iff \begin{cases} 3x-2y \le 4, & x \ge \frac{2}{3}y \\ 3x-2y \ge 4, & x < \frac{2}{3}y \end{cases} \iff$

$\iff \begin{cases} y \ge \frac{3}{2}x - 2, & y \le \frac{3}{2}x \\ y \le \frac{3}{2}x - 2 & y \ge \frac{3}{2}x \end{cases}$

$\begin{array}{r} 3{,}6 \\ \times\ 3 \\ \hline 10{,}8 \end{array}$

$\begin{array}{r} 2{,}4 \\ \times\ 3 \\ \hline 7{,}2 \end{array}$

$\begin{array}{r} 3{,}6 \\ -3{,}6 \\ \hline 7\ 2 \end{array}$

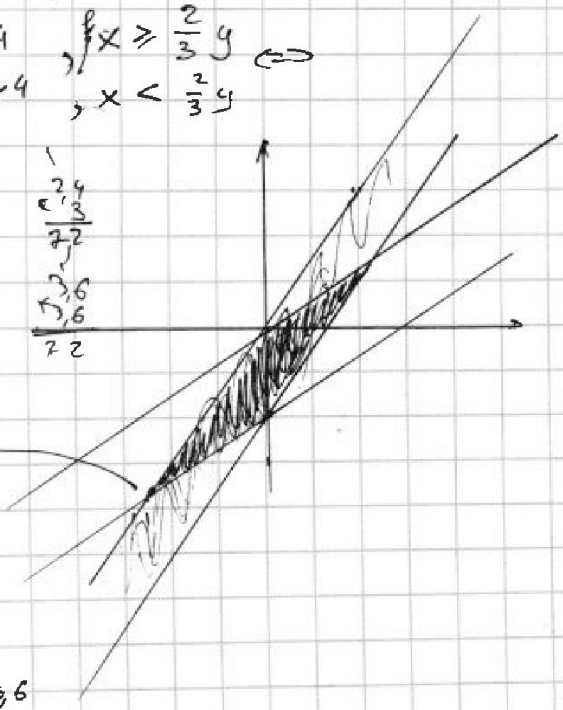

$|2\cdot(-2{,}4) - 3\cdot(-3{,}6)| =$

$= |-4{,}8 + 10{,}8| = 6$

$|3x-2y| =$

$= |3\cdot(-2{,}4) - 2\cdot(-3{,}6)| =$

$= |-7{,}2 + 7{,}2| = 0$

$\frac{3}{2}x = \frac{2}{3}x - 2 \quad |\cdot 6$

$9x = 4x - 12$

$5x = -12$

$x = -2{,}4$

$y = \frac{3}{2}\cdot -2{,}4 =$

$= -1{,}2\cdot 3 = -3{,}6$

На одной странице можно оформлять **только одну** задачу. Отметьте **крестиком** номер задачи, решение которой представлено на странице. Также укажите номер страницы и суммарное количество страниц в решении каждой задачи отдельно.

1 ☐ 2 ☐ 3 ☐ 4 ☐ 5 ☐ 6 ☐ 7 ☐

СТРАНИЦА __ ИЗ __

Если отмечено более одной задачи или не отмечено ни одной задачи, страница считается черновиком и не проверяется. **Страницы по каждой из задач нумеруются отдельно.** Порча QR-кода недопустима!

1) $A = m^2 - 4mn + 4n^2 + 13m - 26n = 17p^2$

$m^2n - 2mn^2 - 2mn = 15q^2$

$m^2 - 4mn + 4n^2 + 13m - 26n = (m-2n)^2 + 13(m-2n) =$

$= (m-2n)(m-2n+13) = 17p^2$

$\cancel{\begin{cases} m-2n = 17 \\ m-2n+13 = p^2 \end{cases}}$

$\cancel{m-2n = 17p}$

$\cancel{m-2n+13 =}$

$\begin{cases} m-2n = 17 \\ m-2n+13 = p^2 \end{cases}$ $p^2 = 17+13 = 30$ - нет корней.

$\begin{cases} m-2n = -17 \\ m-2n+13 = -p^2 \end{cases}$ $-p^2 = 13-17 = -4 \Rightarrow \underline{p=2}$

$\cancel{m-2n = 17p}$

$m-2n+13$

~~При $m-2n>0$:~~ $m-2n+13 > m-2n \Rightarrow$

$\Rightarrow$ возможны случаи:

$\begin{cases} m-2n = 17 \\ m-2n+13 = p^2 \end{cases}$ - нет корней

$\begin{cases} m-2n = a \\ m-2n+13 = b \end{cases} \Rightarrow \begin{cases} m-2n = -b \\ m-2n+13 = -a \end{cases}$

$\begin{cases} m-2n = -17 \\ m-2n+13 = -p^2 \end{cases}$ $p = 2$

$\begin{cases} m-2n = 1 \\ m-2n+13 = 17p^2 \end{cases} \Rightarrow 17p^2 = 14$

$p = \sqrt{\frac{14}{17}}$ - не простое

$\begin{cases} m-2n = 17 \\ m-2n+13 = p^2 \end{cases} \Rightarrow p^2 = \sqrt{30}$ - не простое

$\begin{cases} m-2n = -17p \\ m-2n+13 = -p \end{cases}$

$-17p + 13 = -p$

$16p = 13$

$p = \frac{13}{16}$ - не простое

$\begin{cases} m-2n = p \\ m-2n+13 = 17p \end{cases} \Rightarrow p+13 = 17p$

$p = \frac{13}{16}$ - не прост.

$\begin{cases} m-2n = p^2 \\ m-2n+13 = 17p \end{cases}$ $p^2+13 = 17$

$\underline{p=2}$

$\begin{cases} m-2n = -17p^2 \\ m-2n+13 = -1 \end{cases}$

$-17p^2 + 13 = 1$

$-17p^2 = -12$

$p^2 = \frac{12}{17}$ - не простое

получаем:

$\begin{cases} m-2n = p^2 \\ m-2n+13 = 17 \end{cases}$ или

$\begin{cases} m-2n = -17 \\ m-2n+13 = -p^2 \end{cases} \Rightarrow$

$\begin{cases} m-2n = 4 \\ m-2n = -17 \end{cases}$

$\begin{cases} m-2n = p^2 \\ m-2n+13 = 17 \end{cases}$ $\begin{cases} m-2n = 4 \\ m-2n = p^2 \end{cases}$ $p^2 = 4$ $\underline{p=2}$

$\begin{cases} m-2n = p \\ m-2n+13 = 17p \end{cases}$ $p+13 = 17p$

$16p =$

На одной странице можно оформлять **только одну** задачу. Отметьте **крестиком** номер задачи, решение которой представлено на странице. Также укажите номер страницы и суммарное количество страниц в решении каждой задачи отдельно.

1 ☐ 2 ☐ 3 ☐ 4 ☐ 5 ☐ 6 ☐ 7 ☐

СТРАНИЦА __ ИЗ __

Если отмечено более одной задачи или не отмечено ни одной задачи, страница считается черновиком и не проверяется. **Страницы по каждой из задач нумеруются отдельно.** Порча QR-кода недопустима!

384 | 2
192 | 2
96 | 2
48 | 2
24 | 2
12 | 2
6 | 2
3 | 3
1

384 | 2

$64 \times 6 = 384$

$128 \times 3 = 384$

$x \geq \frac{3}{2}y \quad | \cdot \frac{2}{3}$

$y \leq \frac{2}{3}x$

$y \geq \frac{2}{3}x - 2$

$\cos 2x = \cos^2 x - \sin^2 x$

$= \cos$

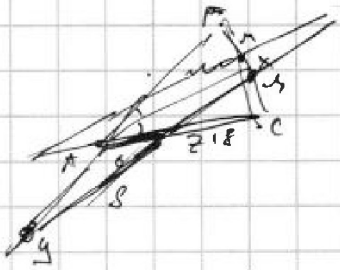

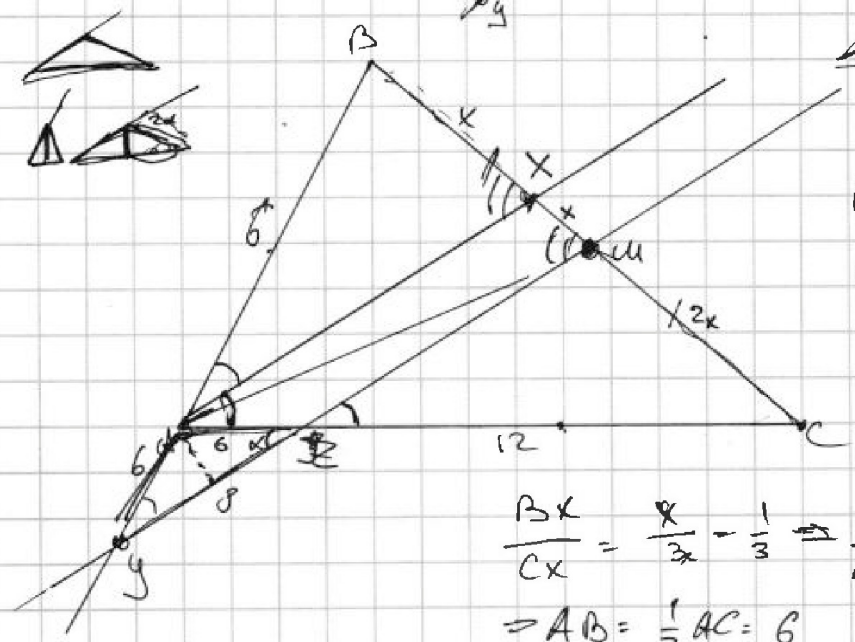

BC - ?

$\frac{18 \cdot 6 \cdot 2}{8} = \frac{18 \cdot 6 \cdot 2}{8} = 6 \cdot 4$

$18 \times 8 = 144$

$\frac{BX}{CX} = \frac{x}{3x} = \frac{1}{3} \Rightarrow \frac{AB}{AC} \Rightarrow$

$\Rightarrow AB = \frac{1}{3}AC = 6$

$\cos x = \frac{4}{6} = \frac{2}{3} \Rightarrow \cos 2x = 2\cos^2 x - 1 = 2 \cdot \frac{4}{9} - 1 =$

$= \frac{8}{9} - 1 = -\frac{1}{9}$

$18 \times 18 = 324$

$BC^2 = AB^2 + AC^2 - 2AB \cdot AC \cdot \cos 2\alpha =$

$= 36 + 324 - 2 \cdot 6 \cdot 18 \cdot \left(-\frac{1}{9}\right) =$

$= 360 + 24 = 384 \Rightarrow BC = \sqrt{384} = 8\sqrt{6}$

На одной странице можно оформлять **только одну** задачу. Отметьте **крестиком** номер задачи, решение которой представлено на странице. Также укажите номер страницы и суммарное количество страниц в решении каждой задачи отдельно.

1 ☐ 2 ☐ 3 ☐ 4 ☐ 5 ☐ 6 ☐ 7 ☐

СТРАНИЦА __ ИЗ __

Если отмечено более одной задачи или не отмечено ни одной задачи, страница считается черновиком и не проверяется. **Страницы по каждой из задач нумеруются отдельно.** Порча QR-кода недопустима!

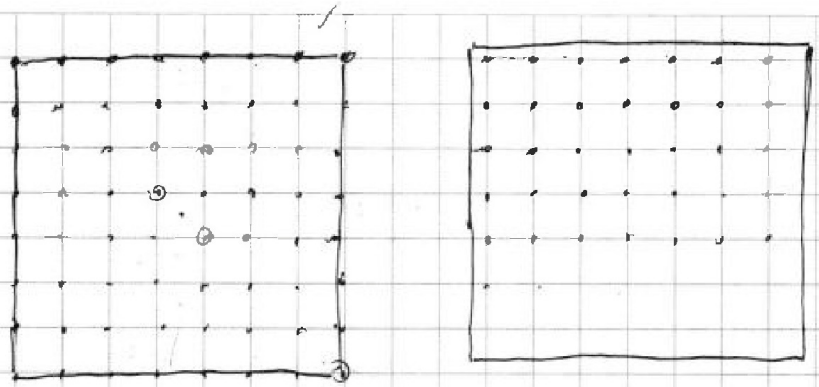

C_{64}^{2}

Каждый несимметричный выбор узлов мы учли 4 раза (4 поворота на 90°)
каждый симметричный выбор узлов учли 2 раза (2 поворота на 180° совпадают)

Симметрично выбрать: C_{32}^{1}
Достаточно выбрать 1 точку в правой половине квадрата, левая получается из нее

Всего вариантов: $\frac{C_{32}^{1}}{2} + \frac{C_{64}^{2}-C_{32}^{1}}{4} = \frac{C_{64}^{2}}{4} + C_{32}^{1} =$

$36-28=4$

54

$= \frac{64\cdot 63}{8} + 32 = 8\cdot 63 + 32 = 532$

63×8

$504 + 32 = 532$

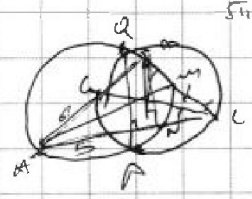

$x^4+8x^3+18x^2+8x-8=0 \quad |:x^2$

$x^2+8x+18+\frac{8}{x}-\frac{8}{x^2}=0$

$x^2-\frac{8}{x^2}+8\left(x+\frac{1}{x}\right)+18=0$

$-x^2+2x-2$

$\sqrt{x+4}-\sqrt{3-y}+5=2\sqrt{12-x-y^2}$

$\cancel{x+4+3-y-2\sqrt{(x+4)(3-y)}}=$

$(x(x+4))^2=x^2(x+4)^2+2(-x^2+2x-2)=$

$=x^2(x+4)^2+2x^2-4x+4$

$2=9-4$
$8=9-1$
$10=2k$
$k=5$

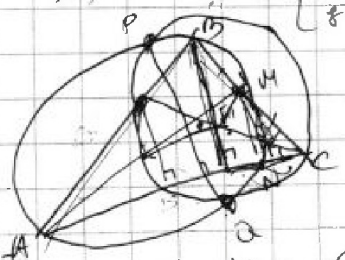

$12-\frac{12x-6x^2}{2}=-3x^2+4x+4$

$-2. \quad 12+24-9x^2=a_2 \quad \frac{16+12}{2}=14$

$(4-8)^2=16$

$-5\cdot 4=-24$

$x^4+8x^3+16x^2+x^2-2x+2=-x^2-4x+4$

$x^4+8x^3+16x^2=-2x^2+2$

На одной странице можно оформлять **только одну** задачу. Отметьте **крестиком** номер задачи, решение которой представлено на странице. Также укажите номер страницы и суммарное количество страниц в решении каждой задачи отдельно.

1 ☐ 2 ☐ 3 ☐ 4 ☐ 5 ☐ 6 ☐ 7 ☐

СТРАНИЦА __ ИЗ __

Если отмечено более одной задачи или не отмечено ни одной задачи, страница считается черновиком и не проверяется. **Страницы по каждой из задач нумеруются отдельно.** Порча QR-кода недопустима!

1.2) $y<0 \Rightarrow \frac{2}{3}y \geq 1{,}5y \Leftrightarrow x \geq \frac{2}{3}y$

$$\begin{cases} 2x-3y\leq 6 \\ 3x-2y\leq 4 \end{cases}$$

$2x-3y\geq 6$

$2x-6\geq 3y$

$\frac{2}{3}x-2\geq y$

$x-y\leq 2$

$y\geq x-2 > \frac{2}{3}y-2$

$\frac{1}{3}y>-2$

$y>-6 \Rightarrow x>\frac{2}{3}\cdot(-6)=-4$

$10x+5y=k$

$y=\frac{1}{5}k-2x$

$2x+y\geq k$

$y\geq k-2x$

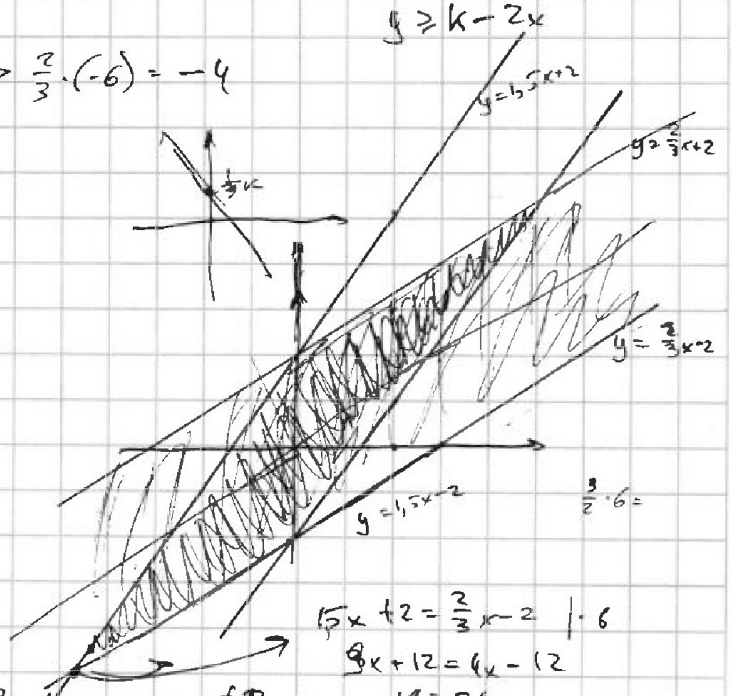

1) $|2x-3y|\leq 6$

$x\geq 1{,}5y$: $2x-3y\leq 6$ $\quad y\geq \frac{2}{3}x-2$

$x<1{,}5y$: $3y-2x\leq 6$ $\quad y\leq 2+\frac{2}{3}x$

$-(2x-3y)\leq 6$

при $x\geq 1{,}5y$: $2x-3y\leq 6$

$y\geq \frac{2}{3}x-2\geq \frac{2}{3}\cdot 1{,}5y-2=y-2$

$0\geq -2 \Rightarrow$ всегда верно

$1{,}5x+2=\frac{2}{3}x-2 \quad |\cdot 6$

$9x+12=4x-12$

$5x=-24$

$x=-\frac{24}{5}=-\frac{48}{10}=-4{,}8$

$y=-4{,}8\cdot 1{,}5+2=$

$=-5{,}2$

2) $|3x-2y|\leq 4$

$x\geq\frac{2}{3}y$ $\quad 3x-2y\leq 4$ $\quad y\geq 1{,}5x-2$

$x<\frac{2}{3}y$ $\quad 2y-3x\leq 4$ $\quad y\leq 2+1{,}5x$

$x=-4{,}8$

$y=-5{,}2$

$|2\cdot(-4{,}8)-3(-5{,}2)|=$

$|-9{,}6+15{,}6|=6$

$|3(-4{,}8)-2(-5{,}2)|=$

$|-14{,}4+10{,}4|=4$

$(2x+y)\cdot 5=(-4{,}8\cdot 2-5{,}2)\cdot 5=$

$=\left(-\frac{48}{5}-\frac{26}{5}\right)\cdot 5=-48-26=$

$=-74$

$4{,}8+4{,}8=9{,}6$

$52\cdot 3=156$

$4{,}8\cdot 3=14{,}4$

На одной странице можно оформлять **только одну** задачу. Отметьте **крестиком** номер задачи, решение которой представлено на странице. Также укажите номер страницы и суммарное количество страниц в решении каждой задачи отдельно.

1 ☐ 2 ☐ 3 ☐ 4 ☐ 5 ☐ 6 ☐ 7 ☐

СТРАНИЦА __ ИЗ __

Если отмечено более одной задачи или не отмечено ни одной задачи, страница считается черновиком и не проверяется. **Страницы по каждой из задач нумеруются отдельно.** Порча QR-кода недопустима!

$$\begin{cases} |2x-3y| \le 6 \\ |3x-2y| \le 4 \end{cases}$$

$10x+5y \to \min$

$5(2x+y) \to \min$

если $2x-3y \ge 0 \Rightarrow x \ge 1{,}5y$,

то $3x-2y \ge 0$, т.к. $x \ge 1{,}5y > \frac{2}{3}y$

(1) $|2x-3y| \le 6$

$2x \ge 3y$ $\quad x \ge 1{,}5y$

$2x-3y \le 6$

1) $\begin{cases} 2x-3y \le 6 \\ 3x-2y \le 4 \end{cases}$ $\quad \cancel{2x \ge 3y}$ $\quad \cancel{3x \ge 2y}$ $\quad x \ge 1{,}5y$ $\quad \begin{cases} x \ge 1{,}5y \\ x \ge \frac{2}{3}y \end{cases}$

$\cancel{1{,}5y - \frac{2}{3}y = \left(\frac{3}{2} - \frac{2}{3}\right)y = \frac{5}{6}y}$

$5x-5y \le 10$

$\cancel{x+y \le 2}$

$10x-15y \le 30$

$\cancel{5(2x+y) \ge 3y+y = 4y \ge -16}$

$5x-5y \le 10$

$x-y \le 2$

$y \ge x-2$

$y \ge 1{,}5y-2$

$0{,}5y \ge -2$

$y \ge -4$

$y=-4,\ x=-6$

$5x-5y \le 10$

$x-y \le 2$

$y \ge x-2$

$y \ge 1{,}5y-2$

$y \ge$

$-48 + 26 = -24$

2) $2x-3y$

1.1) $y \ge 0 \Rightarrow 1{,}5y \ge \frac{2}{3}y \Rightarrow x \ge 1{,}5y \ge 0$

тогда: $x-y \le 2$

$y \ge x-2 \ge 1{,}5y-2$ $\quad y \ge -4$ выполн. при $y \ge 0 \Rightarrow x \le 0$

$0 \le x \le 2$

$2x+y \ge 2x+x-2 = 3x-2$

$10x+5y \ge 0$ при $x, y \ge 0$

На одной странице можно оформлять **только одну** задачу. Отметьте **крестиком** номер задачи, решение которой представлено на странице. Также укажите номер страницы и суммарное количество страниц в решении каждой задачи отдельно.

1 ☐ 2 ☐ 3 ☐ 4 ☐ 5 ☐ 6 ☐ 7 ☐

СТРАНИЦА __ ИЗ __

Если отмечено более одной задачи или не отмечено ни одной задачи, страница считается черновиком и не проверяется. **Страницы по каждой из задач нумеруются отдельно.** Порча QR-кода недопустима!

$a_2 = 12 - 12x$ $\quad x - ?$

$a_4 = (x^2+4x)^2 = x^4 + 8x^3 + 16x^2$

$a_8 = (-6x^2)$

$a_4 = a_2 + 2d = 12 - 12x + 2d = (x^2+4x)^2$

$2d = (x^2+4x)^2 - 12 + 12x = x^4 + 8x^3 + 16x^2 - 12 + 12x =$

$= x^4 + 8x^3 + \cancel{28x - 12}\ 16x^2 + 12x - 12$

$a_8 = a_4 + 4d = (x^2+4x)^2 + 4d = -6x^2$

$4d = -6x^2 - x^4 - 8x^3 - 16x^2 = -x^4 - 8x^3 - 22x^2$

$\cancel{x^4 + 8x^3 + 28x - 12 = \frac{-x^4 - 8x^3 - 22x^2}{2}} \quad | \cdot 2$

$\cancel{2x^4 + 8x^3 + 28x - 12 + x^4}$

$\cancel{2x^4 + 16x^3 + 56x - 24 + x^4 + 8x^3 + 22x^2 = 0}$

$\cancel{3x^4 + 24x^3} +$

$x^4 + 8x^3 + 16x^2 + 12x - 12 = \frac{-x^4 - 8x^3 - 22x^2}{2} \quad | \cdot 2$

$2x^4 + 16x^3 + 32x^2 + 24x - 24 + x^4 + 8x^3 + 22x^2 = 0$

$3x^4 + 24x^3 + 54x^2 + 24x - 24 = 0$

$x^4 + 8x^3 + 18x^2 + 8x - 8 = 0$

$\cancel{1 - 8 + 18 - 8 -}$

$1 - 8 + 18 - 8 - 8$

$\cancel{2 - 4 + 4}$

$\cancel{2^4 - 8 \cdot 2^3 + 18 \cdot 2^2 - 8 \cdot 2 - 8 =}$

$16 - 64 + 72 - 16 - 8$

$\cancel{4 - 8 + 20 - 4 - 4}$

$\cancel{16 - 64 + 80 - 8 - 4}$

$\cancel{81 - 3^4 - 8 \cdot 3^3 + 20 \cdot 3^2 - 4 \cdot 3 - 4}$

$81 - 216 +$

$54 \mid 3$, -3, 24

$0 \cdot 3 + 3$

$6d = -6x^2 + 12x - 12$

$d = \cancel{-2x^2 + 4x - 4} \quad -x^2 + 2x - 2$

$12 - 12x + 2(-2x^2 + 4x - 4) = x^4 + 8x^3 + 16x^2$

$12 - 12x - 4x^2 + 8x - 8 = x^4 + 8x^3 + 16x^2$

$x^4 + 8x^3 + 20x^2 + 4x - 4 = 0$

$28 \times 28 = 56$

20×9

$27 \times 8 = 216$

На одной странице можно оформлять **только одну** задачу. Отметьте **крестиком** номер задачи, решение которой представлено на странице. Также укажите номер страницы и суммарное количество страниц в решении каждой задачи отдельно.

1 ☐ 2 ☐ 3 ☐ 4 ☐ 5 ☐ 6 ☐ 7 ☐

СТРАНИЦА __ ИЗ __

Если отмечено более одной задачи или не отмечено ни одной задачи, страница считается черновиком и не проверяется. **Страницы по каждой из задач нумеруются отдельно.** Порча QR-кода недопустима!

$x^4+8x^3+20x^2+4x-4=0$

$x^4+(2x)^3+5\cdot(2x)^2+2\cdot 2x-4=0$

$x^4+2x(4x^2+10x+2)-4=0$

$Q_1=12-12x$

$12-12x+2(-x^2+2x-2)=$

$=x^4+8x^3+16x^2$

$12-12x-2x^2+4x-4=x^4+8x^3+16x^2$

$\boxed{x^4+8x^3+18x^2+8x-8=0}$

$x=-8:$

$8^4-8\cdot 8^3+18\cdot 8^2-8^2-8=0$

$17\cdot 8^2-8=0$

$4^4-8\cdot 4^3+18\cdot 4^2-8\cdot 4-8$

$256-512+288-32-8=$

$=544-$

$Q_1=12-12x+x^2-2x+2=$

$=x^2-14x+14$

$\frac{-6x^2-x^4-8x^3-16x^2}{4}=-x^2+2x-2$

$-x^4-8x^3-22x^2=-4x^2+8x-8$

$x=-58$

1	1
2	4
3	9
4	10
5	2
6	4
7	

$x=-4:$

$4^4-8\cdot 4^3+20\cdot 4^2-4\cdot 4-4=0$

$4^4-2\cdot 4^4+20\cdot 4^2-4^3-4=0$

$-4^4+18\cdot 4^2-4=0$

$-256+$

$256-512+320-16-4$

$16\times 16=96+16=256$

$64\times 8=512$

$16\times 20=320$

$256+320=576$

1

$(a+b)^4=$

$=(a^2+2ab+b^2)(a^2+2ab+b^2)=$

$=a^4+2a^3b+a^2b^2+$

$+2a^3b+4a^2b^2+2ab^3+$

$+a^2b^2+2ab^3+b^4=$

$=a^4+4a^3b+2a^2b^2+4ab^3+b^4$

$4x^3\cdot 2$

$18\times 16=108+18=288$

$256+288=544$

$512+32=8$

$d=-x^2+2x-2=-(x^2-2x+2)=$

$=-((x-1)^2+1)=$

$=-(x-1)^2-1$

$x^4+18x^2 \vdots 8$

$x^2(x^2+18)\vdots 8$

$x^2\vdots 8$

$x^2+18\vdots 8$

$x^2\equiv_8 6$

На одной странице можно оформлять **только одну** задачу. Отметьте **крестиком** номер задачи, решение которой представлено на странице. Также укажите номер страницы и суммарное количество страниц в решении каждой задачи отдельно.

1 ☐ 2 ☐ 3 ☐ 4 ☐ 5 ☐ 6 ☐ 7 ☐

СТРАНИЦА __ ИЗ __

Если отмечено более одной задачи или не отмечено ни одной задачи, страница считается черновиком и не проверяется. **Страницы по каждой из задач нумеруются отдельно.** Порча QR-кода недопустима!

$1, q, q^2, 3, 5, 3q, 3q^2, 5q, 5q^2, 15q, 15$

г) $A = 15q^2$, $B = 17q^2$ $\Rightarrow$ $(m-2n)(m-2n+13) = 3\cdot 5\cdot q^2$

т.к. $m-2n < m-2n+13$, возможны случаи:

$\begin{cases} m-2n = 1 \\ m-2n+13 = 15q^2 \end{cases}$ $q = \sqrt{\frac{14}{15}}$ — не подх

(т.к. $m-2n-2 < m \le mn$, возможны варианты)

$m-2n$ $\quad mn(m-2n-2) = 17p^2$

$\begin{cases} mn = 17p^2 \\ m-2n-2 = 15p^2 \end{cases}$

$\begin{cases} mn = 17p^2 \\ m-2n-2 = 1 \end{cases} \Rightarrow m-2n = 3$

$\begin{cases} mn = 17 \\ m-2n-2 = p^2 \end{cases} \Rightarrow m-2n = p^2+2$

$\begin{cases} mn = 17p \\ m-2n-2 = p \end{cases} \Rightarrow m-2n = p+2$

$\begin{cases} mn = p^2 \\ m-2n-2 = 17 \end{cases} \Rightarrow m-2n = 19$

$\begin{array}{r} 16 \\ \times 3 \\ \hline 48 \end{array}$ $\quad \begin{array}{r} 19 \\ \times 3 \\ \hline 32 \end{array}$

(1) $A = (m-2n)(m-2n+13) = 3\cdot 16 = 48 = 15q^2$ — нет простых корней

(2) $A = (p^2+2)(p^2+15) = 15q^2$

$p^2 \not\vdots 15 \Rightarrow p^2+15 \not\vdots 5$

$p^2+2 = 15 \Rightarrow p = \sqrt{13}$ — не подх

$p^2+2 < p^2+15 \Rightarrow \begin{cases} p^2+2 = 15q \\ p^2+15 = q \end{cases}$ — невозм.

$\begin{cases} p^2+2 = 15q^2 \\ p^2+15 = 1 \end{cases}$ — невозм.

(3) $A = (p+2)(p+15) = 15q^2$

$p \not\vdots 15 \Rightarrow p+15 \not\vdots 15 \Rightarrow$

$\Rightarrow p+2 = 15 \Rightarrow p = 13$ — не подх.

$q^2 = p+15 \quad q = \sqrt{28}$

$p+15 > p+2 \Rightarrow \begin{cases} p+2 = 15q \\ p+15 = q \end{cases}$ — невозм.

$\begin{cases} p+2 = 15q^2 \\ p+15 = 1 \end{cases}$ — невозм.

28

$\frac{2C_{64}^2 + 32}{4} =$

(4) $A = 19\cdot 32 = 15q^2$ — нет простых корней

$\begin{array}{r} 64 \\ \times 63 \\ \hline 192 \\ 384 \\ \hline 4032 \end{array}$ $\quad \begin{array}{r|l} 4064 & 4 \\ -4 & 1016 \\ \hline 6 & \\ -4 & \\ \hline 24 & \end{array}$

На одной странице можно оформлять **только одну** задачу. Отметьте **крестиком** номер задачи, решение которой представлено на странице. Также укажите номер страницы и суммарное количество страниц в решении каждой задачи отдельно.

1 ☐ 2 ☐ 3 ☐ 4 ☐ 5 ☐ 6 ☐ 7 ☐

СТРАНИЦА __ ИЗ __

Если отмечено более одной задачи или не отмечено ни одной задачи, страница считается черновиком и не проверяется. **Страницы по каждой из задач нумеруются отдельно.** Порча QR-кода недопустима!

$m^2n - 2mn^2 - 2mn = mn(m-2n-2) = 15q^2 = 3\cdot 5\cdot q^2 = 15\cdot 4 = 60$

$(m-2)(n+1)$

$x_1 = 1+5 = 6$

$n =$

(1) $m - 2n = 4 \Rightarrow$

$\Rightarrow B = mn(4+2) = 6mn = 60$

$\begin{cases} mn = 10 \\ m-2n = 4 \end{cases}$ $\begin{cases} m = 4+2n \\ (4+2n)n = 10 \end{cases}$ $\begin{cases} m = 4+2n \\ 4n + 2n^2 = 10 \end{cases}$ $\begin{cases} m = 4+2n \\ n^2+2n-5=0 \end{cases}$ $D_1 = 1+5 = 6$

нет решения

нет реш. в $\mathbb{N}$-числах

(2) $m - 2n = -17$

$B = mn(-17-2) =$

$A = m^2 - 4mn + 4n^2 + 13m - 26n = (m-2n)(m-2n+13)$

$B = m^2n - 2mn^2 - 2mn = mn(m-2n-2)$

$m, n \in \mathbb{N}$, $\begin{cases} A = 17p^2 \\ B = 15q^2 \end{cases}$ $\begin{cases} A = 15q^2 \\ B = 17p^2 \end{cases}$ $\Rightarrow A, B \in \mathbb{N} \Rightarrow m-2n-2 \in \mathbb{N} \Rightarrow m-2n \geq 2$

1) $\begin{cases} A = 17p^2 \\ B = 15q^2 \end{cases}$

$(m-2n)(m-2n+13) = 17p^2$

т.к. $m-2n+13 > m-2n$, возможны случаи:

$\begin{cases} m-2n = 1 \\ m-2n+13 = 17p^2 \end{cases}$ $p = \sqrt{\frac{14}{17}}$ – не подх. $\begin{cases} m-2n = p^2 \\ m-2n+13 = 17 \end{cases}$ $p^2 = 4$, $p = 2$

$\begin{cases} m-2n = p \\ m-2n+13 = 17p \end{cases}$ $16p = 13$, $p = \frac{13}{16}$ – не подх. $\begin{cases} m-2n = 17 \\ m-2n+13 = p^2 \end{cases}$ $p^2 = 30$, $p = \sqrt{30}$ – не подх.

При $p = 2$: $m - 2n = 4 \Rightarrow$

$\Rightarrow B = mn(m-2n-2) = 2mn = 15q^2 \Rightarrow q \vdots 2$

q – простое $\Rightarrow q = 2$

получаем: $\begin{cases} 2mn = 60 \\ m-2n = 4 \end{cases}$ $\begin{cases} mn = 30 \\ m = 4+2n \end{cases}$ $\begin{cases} 2n^2+4n-30=0 \\ m = 4+2n \end{cases}$ $\begin{cases} n^2+2n-15=0 \\ m = 4+2n \end{cases}$

$\begin{cases} n = 3 \\ m = 10 \end{cases}$

$\begin{cases} n = -5 \\ m = -6 \end{cases}$ – не подх.

$x(x+13) = 60$

$x^2 + 13x - 60 = 0$

$D = 169 + 240 = 409$

$21 \cdot 21 = 441$