Олимпиада «Физтех» по физике, февраль 2024

Вариант 09-01

В ответах всех задач допустимы обыкновенные дроби и радикалы.

1.

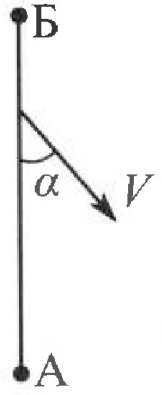

Беспилотные летательные аппараты применяют для доставки полезных грузов. Продолжительность полета аппарата по маршруту А → Б в безветренную погоду составляет T_0=400 с. Расстояние АБ равно S=9,6 км.

1.Найдите скорость U аппарата в спокойном воздухе.

Допусти м, что в течение всего времени полета ветер дует с постоянной скоростью $V = 16$ м/с под углом α к прямой АБ (см. рис.) таким, что $\sin\alpha = 0{,}6$.

2. Найдите продолжительность T_1 полета по маршруту А → Б в этом случае. Скорость аппарата относительно воздуха постоянна и равна U.
3. При каком значении угла α продолжительность полета по маршруту А → Б → А максимальная? Движение аппарата прямолинейное.
4. Найдите максимальную продолжительность T_{MAX} полета по маршруту А → Б → А. Движение аппарата прямолинейное.

2. Школьник наносит удар по мячу, лежащему на горизонтальной площадке. Модуль скорости мяча через $t_1 = 1$ с и $t_2 = 2$ с после старта одинаков. За этот промежуток времени вектор скорости повернулся на угол $2\beta = 60^0$. Ускорение свободного падения $g = 10$ м/с^2.

1. Найдите продолжительность T полета от старта до падения на площадку.
2. Найдите максимальную высоту H полета.
3. Найдите радиус R кривизны траектории в момент времени $t_1 = 1$ с.

3.

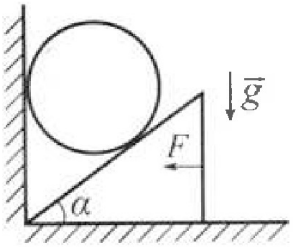

Клин с углом при вершине $\alpha = 30^0$ находится на горизонтальной поверхности. На наклонной плоскости клина покоится однородный шар (см. рис.), касающийся вертикальной стенки. Массы шара и клина одинаковы и равны m=1кг. Трения нет. Ускорение свободного падения $g = 10$ м/с^2.

1. Найдите горизонтальную силу F, которой систему удерживают в покое.

Силу F снимают, шар и клин приходят в поступательное прямолинейное движение с нулевой начальной скоростью. После перемещения по вертикали на H=0,8м шар абсолютно упруго сталкивается с горизонтальной поверхностью.

2. Найдите перемещение h шара после соударения до первой остановки.
3. Найдите ускорение a клина в процессе разгона.
4. При каком значении угла α ускорение клина максимальное?
5. Найдите максимальное ускорение a_{MAX} клина.

Олимпиада «Физтех» по физике, февраль 2024

Вариант 09-01

В ответах всех задач допустимы обыкновенные дроби и радикалы.

4.

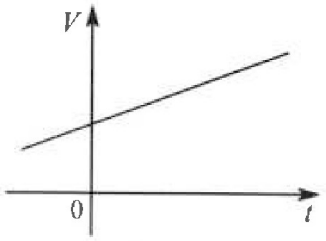

На шкале ртутного термометра расстояние между отметками $t_1 = 35°C$ и $t_2 = 42°C$ равно L=5 см. В термометре находится m=2 г ртути.

Экспери ментально установлено, что с ростом температуры объем ртути увеличивается по линейному закону. График зависимости объема V ртути от температуры t, измеренной в градусах Цельсия, представлен на рисунке к задаче. При температуре $t_{100} = 100$ °C объем ртути в $\beta = 1{,}018$ раза больше объема ртути при $t_0 = 0°C$. Плотность ртути при температуре $t_0 = 0°C$ считайте равной $\rho = 13{,}6$ г/см^3. Тепловое расширение стекла пренебрежимо мало.

1. Следуя представленным опытным данным, запишите формулу зависимости объема $V(t)$ ртути от температуры t, измеренной в градусах Цельсия. Формула должна содержать величины: m, ρ, β, t_0, t_{100}, t.
2. Найдите приращение ΔV объема ртути при увеличении температуры от $t_1 = 35°C$ до $t_2 = 42°C$. В ответе приведите формулу и число в мм^3.
3. Найдите площадь S поперечного сечения капилляра термометра. Ответ представьте в мм^2.

5.

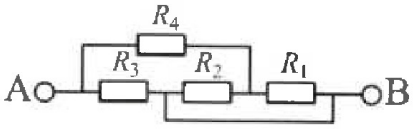

В цепи, схема которой представлена на рисунке к задаче, сопротивления резисторов $R_1 = 5$ Ом, $R_2 = 20$ Ом, $R_3 = 10$ Ом, $R_4 = 6$ Ом.

1. Найдите эквивалентное сопротивление $R_{ЭКВ}$ цепи.

Контакты А и В подключают к источнику постоянного напряжения U=10 В.

2. Найдите мощность P, которая рассеивается на всей цепи.
3. На каком резисторе рассеивается наименьшая мощность? Найдите эту наименьшую мощность P_{MIN}.

На одной странице можно оформлять **только одну** задачу. Отметьте **крестиком** номер задачи, решение которой представлено на странице. Также укажите номер страницы и суммарное количество страниц в решении каждой задачи отдельно.

1 ☒ 2 ☐ 3 ☐ 4 ☐ 5 ☐ 6 ☐ 7 ☐

СТРАНИЦА 2 ИЗ 33

Если отмечено более одной задачи или не отмечено ни одной задачи, страница считается черновиком и не проверяется. **Страницы по каждой из задач нумеруются отдельно.** Порча QR-кода недопустима!

3) Т.к. аппарат двигался прямолинейно, вектор суммы векторов его скоростей и ск-сти ветра принадлежит прямой АБ. Мы уже рассматривали движение ~~самолёта~~ ~~аппарата~~ из пункта А в пункт Б.

Время которое затратил Билл на этот путь, $T_{АБ} = \frac{S}{v'} = \frac{S}{v\sqrt{1-\sin^2\alpha} + u\sqrt{1-\sin^2\beta}} =$

$$= \frac{S}{v\sqrt{1-\sin^2\alpha} + u\sqrt{1-\frac{v^2\cdot\sin^2\alpha}{u^2}}}$$

+ путь из Б в А. $T_{БА}$ – время пути из Б в А.

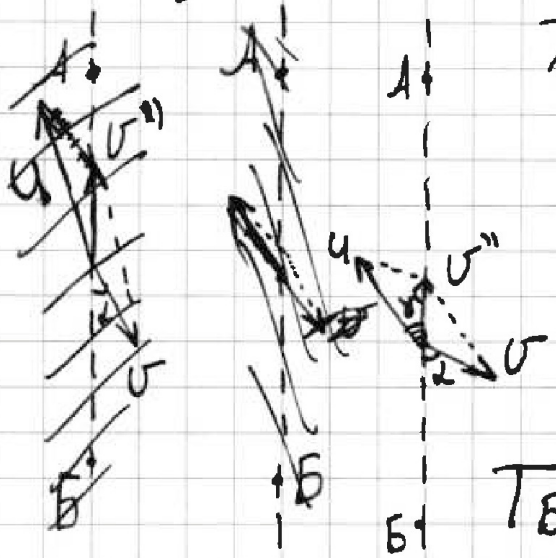

Т.к. $\vec{v''} \in АБ$

$u\cdot\sin\gamma = v\cdot\sin\alpha$

$\sin\gamma = \frac{v\cdot\sin\alpha}{u}$

$v'' = u\cdot\cos\gamma =$

$= v\cdot\cos\alpha$

$$T_{БА} = \frac{S}{v''} = \frac{S}{u\sqrt{1-\frac{v^2\cdot\sin^2\alpha}{u^2}} - v\sqrt{1-\sin^2\alpha}}$$

На одной странице можно оформлять **только одну** задачу. Отметьте **крестиком** номер задачи, решение которой представлено на странице. Также укажите номер страницы и суммарное количество страниц в решении каждой задачи отдельно.

1 ☒ 2 ☐ 3 ☐ 4 ☐ 5 ☐ 6 ☐ 7 ☐

СТРАНИЦА 3 ИЗ 3

Если отмечено более одной задачи или не отмечено ни одной задачи, страница считается черновиком и не проверяется. **Страницы по каждой из задач нумеруются отдельно.** Порча QR-кода недопустима!

$$T_{АБА} = T_{АБ} + T_{БА} = \frac{S\left(2\,u\sqrt{1-\frac{v^2\cdot\sin^2\alpha}{u^2}}\right)}{u^2 - v^2\cdot\sin^2\alpha - v^2 + v^2\cdot\sin^2\alpha} =$$

$T_{АБА}$ – время полёт

На одной странице можно оформлять **только одну** задачу. Отметьте **крестиком** номер задачи, решение которой представлено на странице. Также укажите номер страницы и суммарное количество страниц в решении каждой задачи отдельно.

1 ☒ 2 ☐ 3 ☐ 4 ☐ 5 ☐ 6 ☐ 7 ☐

СТРАНИЦА 1 ИЗ 23

Если отмечено более одной задачи или не отмечено ни одной задачи, страница считается черновиком и не проверяется. **Страницы по каждой из задач нумеруются отдельно.** Порча QR-кода недопустима!

Дано:
$S = 9{,}6$ км
$T_0 = 400$ с
$v = 16 \frac{м}{с}$
$\sin\alpha = 0{,}6$
u – ?
T_1 – ?
T_{max} – ?
α при T_{max} – ?

1) $u = \frac{S}{T_0} = \frac{9600 м}{400 с} = 24 \frac{м}{с}$ – т.к. аппарат движется с постоянной скоростью и прямолинейно.

2)

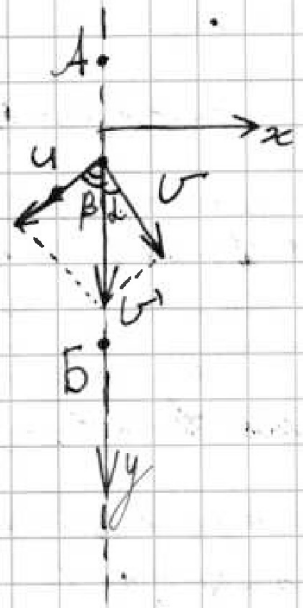

Т.к. аппарат двигался прямолинейно, вектор суммы векторов его скорости и скорости ветра принадлежит прямой АБ.

v' – ск-сть с которой движется БПЛА относительно земли.

Введём оси x и y. Oy совп. с прямой АБ, Ox ⊥ ей и лежит в плоскости ∥ плоскости земли.

Т.к. $\vec{v'}$ ~~[illegible]~~ с прямой АБ,

$$u \cdot \sin\beta = v \cdot \sin\alpha$$

$$\sin\beta = \frac{v \cdot \sin\alpha}{u} = \frac{16 \frac{м}{с} \cdot 0{,}6}{24 \frac{м}{с}} = 0{,}4$$

$$v' = v \cdot \cos\alpha + u \cdot \cos\beta =$$

$$= v \cdot \sqrt{1 - \sin^2\alpha} + u \cdot \sqrt{1 - \sin^2\beta} = 16 \frac{м}{с}\sqrt{1 - 0{,}36} + 24 \frac{м}{с}\sqrt{1 - 0{,}16} =$$

$$= 16 \frac{м}{с} \cdot 0{,}8 + 24 \frac{м}{с} \cdot \sqrt{0{,}84} = \frac{16 \cdot 8}{10} \frac{м}{с} + 24 \cdot 0{,}92 \frac{м}{с} = \frac{8 \cdot 8}{5} \frac{м}{с} + \frac{24 \cdot 92}{100} \frac{м}{с} =$$

$$= \frac{64}{5} \frac{м}{с} + \frac{2208}{100} \frac{м}{с} = \frac{64 м}{5 с} + 22 \frac{м}{с} = 12{,}8 \frac{м}{с} + 22 \frac{м}{с} = 34{,}8 \frac{м}{с}$$

$$T_1 = \frac{S}{v'} = \frac{9{,}6 км}{34{,}8 \frac{м}{с}} = 275{,}8 с.$$

На одной странице можно оформлять **только одну** задачу. Отметьте **крестиком** номер задачи, решение которой представлено на странице. Также укажите номер страницы и суммарное количество страниц в решении каждой задачи отдельно.

1 ☐ 2 ☒ 3 ☐ 4 ☐ 5 ☐ 6 ☐ 7 ☐

СТРАНИЦА 1 ИЗ 2

Если отмечено более одной задачи или не отмечено ни одной задачи, страница считается черновиком и не проверяется. **Страницы по каждой из задач нумеруются отдельно.** Порча QR-кода недопустима!

№2

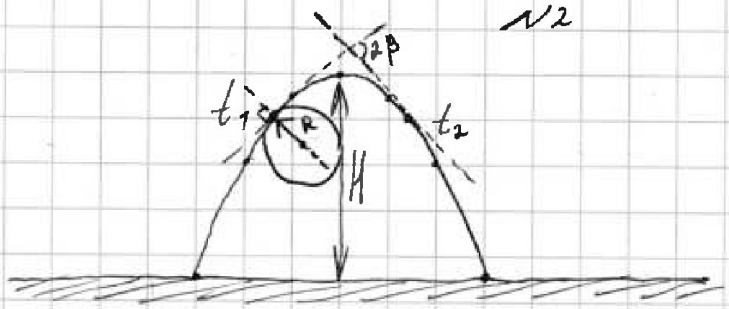

Дано:
$2\beta = 60^\circ$
$t_1 = 1c$
$t_2 = 2c$
$g = 10\frac{м}{c^2}$
τ-?
H-?
R-?

Т.к. в моменты t_1 и t_2 модуль ск-сти мяча был одинаков, мяч в момент t_1 ~~находился~~ не достиг до верхней т. траектории, а в момент t_2 ~~прошел~~ уже пролетел её. Т.к. вектор ск-сти повернулся на 2β, ск-сти в моменты t_1 и t_2 сост. угол β с горизонтом.

τ-момент вр. когда мяч достиг верхней т. траектории.

Т.к. модули ск-стей в м-ты t_1 и t_2 - равны,

$\tau - t_1 = t_2 - \tau$.

V - модуль ск-сти в моменты t_1 и t_2.

Т.к. в верхн. т. траектории ск-сть н. горизонт.:

$(\tau - t_1)\cdot g = V\cdot \sin\beta$

$(t_2 - \tau)\cdot g = V\cdot \sin\beta$

$(t_2 - t_1)g = 2V\cdot \sin\beta$

$\beta = \frac{60^\circ}{2} = 30^\circ;\ \sin\beta = 0{,}5$

$V = \frac{(t_2 + t_1)\cdot g}{2\sin\beta} = 10\frac{м}{c}$

На одной странице можно оформлять **только одну** задачу. Отметьте **крестиком** номер задачи, решение которой представлено на странице. Также укажите номер страницы и суммарное количество страниц в решении каждой задачи отдельно.

1 ☐ 2 ☒ 3 ☐ 4 ☐ 5 ☐ 6 ☐ 7 ☐

СТРАНИЦА 2 ИЗ 2

Если отмечено более одной задачи или не отмечено ни одной задачи, страница считается черновиком и не проверяется. **Страницы по каждой из задач нумеруются отдельно.** Порча QR-кода недопустима!

Т.к. в верхн. т. ск-сть горизонтальна:

$$v\cdot\sin\beta + g\cdot t_1 = g\tau \qquad \tau = \frac{1}{2}T \text{ в силу симметрии}$$

$$\Downarrow$$

$$2v\sin\beta + 2g t_1 = gT$$

$$T = \frac{2v\sin\beta}{g} + 2t_1 = 1c + 2c = \underline{\underline{3c}}$$

$$H = \tau\cdot(v\cdot\sin\beta + g\cdot t_1) = \frac{T}{2}\cdot(v\sin\beta + g t_1) =$$

$$= 1{,}5c\cdot\left(5\frac{м}{c} + 10\frac{м}{c}\right) = 1{,}5\cdot 15м = \underline{\underline{22{,}5м}}$$

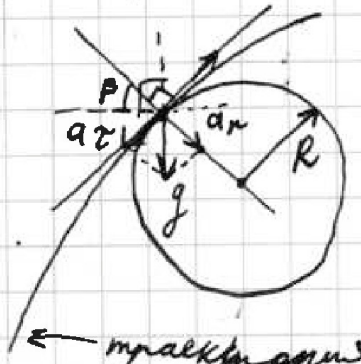

Радиус кривизны траектории найдём через нормальное ускорение.

$$a_n = g\cdot\cos(90^\circ - \beta) = g\cdot\sin\beta = 5\frac{м}{c^2}$$

$$a_n = \frac{v^2}{R}$$

$$R = \frac{v^2}{a_n} = \frac{100\frac{м^2}{c^2}}{5\frac{м}{c^2}} = \underline{\underline{20м}}$$

← траектория движения тела.

Ответ: 3с; 22,5м; 20м

На одной странице можно оформлять **только одну** задачу. Отметьте **крестиком** номер задачи, решение которой представлено на странице. Также укажите номер страницы и суммарное количество страниц в решении каждой задачи отдельно.

1 ☐ 2 ☐ 3 ☒ 4 ☐ 5 ☐ 6 ☐ 7 ☐

СТРАНИЦА 2 ИЗ 3

Если отмечено более одной задачи или не отмечено ни одной задачи, страница считается черновиком и не проверяется. **Страницы по каждой из задач нумеруются отдельно.** Порча QR-кода недопустима!

~~Т.к. сист. изначально удерживалась в покое лишь силой F, $F=ma$. $\Rightarrow a=\frac{F}{m}=\frac{10}{\sqrt{3}}\frac{м}{с^2}$~~

a_1 – ускорение с которым шар двигался до столкновения.

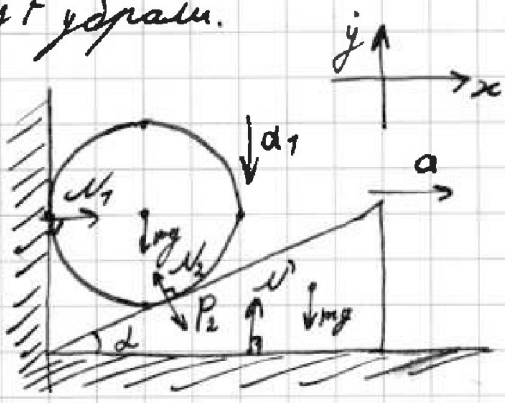

Расставим силы действ. на сист. когда силу F убрали.

I з.н. для клина:

$$\vec{N}+m\vec{g}+\vec{P}=m\vec{a}$$

II з.н. для шара:

$$\vec{N}+\vec{N_1}+m\vec{g}=m\vec{a_1}$$

x: $P_2\cdot\sin\alpha=ma$ ~~$ma=F \Rightarrow a=\frac{F}{m}=\frac{10}{\sqrt{3}}\frac{м}{с^2}$~~

N_2 – сила р-и опоры с.к. д. на шар клин.

y: $mg=N_2+ma_1\cos\alpha$

P_2 – вес шара д. на клин. $P_2=N_2$

$\frac{a_1}{a}=tg\alpha$ – т.к. клин несжимаем.

Сост. сист. уравнений:

$$\begin{cases} a_1=tg\alpha\cdot a \\ N_2=mg-ma_1 \\ P_2\cdot\sin\alpha=ma \end{cases}$$

$a_1=tg\alpha\cdot a$

$\frac{\cos\alpha}{\sin\alpha}=\frac{g-a_1}{a}$; $tg\alpha=\frac{a}{g-tg\alpha\cdot a}$

$tg\alpha\cdot g=a\cdot(tg^2\alpha+1)$ $a=\frac{tg\alpha}{tg^2\alpha+1}\cdot g$

На одной странице можно оформлять **только одну** задачу. Отметьте **крестиком** номер задачи, решение которой представлено на странице. Также укажите номер страницы и суммарное количество страниц в решении каждой задачи отдельно.

1 ☐ 2 ☐ 3 ☒ 4 ☐ 5 ☐ 6 ☐ 7 ☐

СТРАНИЦА 1 ИЗ 3

Если отмечено более одной задачи или не отмечено ни одной задачи, страница считается черновиком и не проверяется. **Страницы по каждой из задач нумеруются отдельно.** Порча QR-кода недопустима!

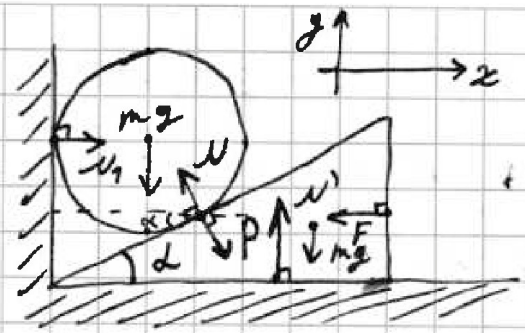

Расставим силы действующие на клин и шар.

Дано:
$\alpha = 30°$
$m = 1$ кг
$g = 10 \frac{м}{с^2}$
$H = 0{,}8$ м
h - ?
a - ?
α - ?, a - max
a_{max} - ?
F - ?

N_1 - сила реакции опоры с к. стена действ. на шар.

N - сила р-и опоры с к. клин действ. на шар.

P - вес шара действ. на клин

N' - сила р-и опоры с к. пол д. на клин.

$N = P$

Т.к. сист. в покое:

для клина можем записать:

$x: \; P \cdot \cos(90° - \alpha) = F$

для шара можем записать:

$y: \; N \cdot \sin(90° - \alpha) = mg$

Запишем сист. уравнений:

$$\begin{cases} N = P \\ N \cdot \cos\alpha = mg \\ P \cdot \sin\alpha = F \end{cases}$$

$$1 \cdot \frac{\cos\alpha}{\sin\alpha} = \frac{mg}{F} \Rightarrow F = \frac{mg \cdot \sin\alpha}{\cos\alpha} = \frac{10 Н \cdot 0{,}5 \cdot 2}{\sqrt{3}} = \frac{10}{\sqrt{3}} Н$$

На одной странице можно оформлять **только одну** задачу. Отметьте **крестиком** номер задачи, решение которой представлено на странице. Также укажите номер страницы и суммарное количество страниц в решении каждой задачи отдельно.

1 ☐ 2 ☐ 3 ☐ 4 ☒ 5 ☐ 6 ☐ 7 ☐

СТРАНИЦА 1 ИЗ 2

Если отмечено более одной задачи или не отмечено ни одной задачи, страница считается черновиком и не проверяется. **Страницы по каждой из задач нумеруются отдельно.** Порча QR-кода недопустима!

~~$V(t) = \frac{m \cdot t}{\rho \cdot (t_{100}-t_0)} \cdot (\beta-1) + \frac{m}{\rho}$~~

$\frac{m(\beta-1)}{\rho\cdot(t_{100}-t_0)}$ – угловой к-т прямой на графике $V(t)$

$\frac{m}{\rho}$ – координата по оси V т.к. – пересечение оси V. => зависимость $V(t)$ имеет вид:

$$V(t) = \frac{m(\beta-1)}{\rho\cdot(t_{100}-t_0)}\cdot t + \frac{m}{\rho}$$

Дано:

$t_1 = 35\,°C$

$t_2 = 42\,°C$

$L = 5$ см

$m = 22$ г.

$t_0 = 0\,°C$

$t_{100} = 100\,°C$

$\beta = 1{,}078$

$\rho = 13{,}6\,\frac{г}{см^3}$

$V(t)$ – ?

ΔV – ?

S – ?

$$\Delta V = V(t_2) - V(t_1) = \frac{m(\beta-1)}{\rho\cdot(t_{100}-t_0)}\cdot(t_2-t_1) =$$

$$= \frac{22\cdot 0{,}078}{13{,}6\,\frac{г}{см^3}\cdot 100\,°C}\cdot 7\,°C = \frac{11\cdot 0{,}078}{100\cdot 13{,}6}\,см^3 = \frac{18}{100}\,мм^3 = 0{,}18\,мм^3$$

На одной странице можно оформлять **только одну** задачу. Отметьте **крестиком** номер задачи, решение которой представлено на странице. Также укажите номер страницы и суммарное количество страниц в решении каждой задачи отдельно.

1 ☐ 2 ☐ 3 ☐ 4 ☒ 5 ☐ 6 ☐ 7 ☐

СТРАНИЦА 2 ИЗ 2

Если отмечено более одной задачи или не отмечено ни одной задачи, страница считается черновиком и не проверяется. **Страницы по каждой из задач нумеруются отдельно.** Порча QR-кода недопустима!

Нам известно что р-е между делениями, $L = 5см$.

$$S = \frac{\Delta V}{L} = \frac{918 мм^3}{50 мм} = \underline{\underline{36 \cdot 10^{-4} мм^2}}$$

Ответ: $V(t) = \frac{m(B-1)}{\rho(t_{100}-t_0)} \cdot t + \frac{m}{\rho}$

$$\Delta V = \frac{m(B-1)}{\rho(t_{100}-t_0)}(t_2 - t_1) = 918 мм^3$$

$$S = 36 \cdot 10^{-4} мм^2$$

На одной странице можно оформлять **только одну** задачу. Отметьте **крестиком** номер задачи, решение которой представлено на странице. Также укажите номер страницы и суммарное количество страниц в решении каждой задачи отдельно.

1 ☐ 2 ☐ 3 ☐ 4 ☐ 5 ☒ 6 ☐ 7 ☐

СТРАНИЦА 1 ИЗ 2

Если отмечено более одной задачи или не отмечено ни одной задачи, страница считается черновиком и не проверяется. **Страницы по каждой из задач нумеруются отдельно.** Порча QR-кода недопустима!

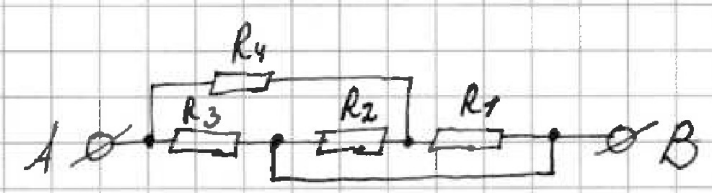

Дано:

$R_1 = 5$ Ом
$R_2 = 20$ Ом
$R_3 = 10$ Ом
$R_4 = 60$ Ом
$U = 10$ В
$R_{экв}$ - ?
P - ?
P_{min} - ?

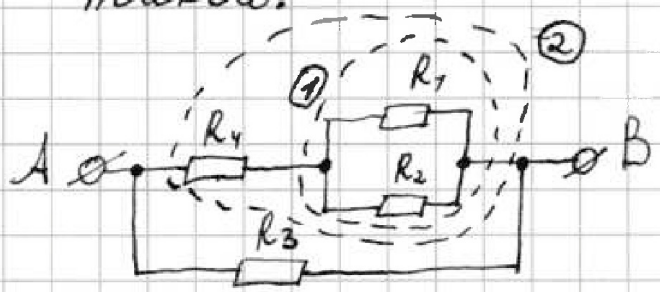

Данная схема эквивалентна такой:

Найдём чему равно сопротивление участка 1, r_1.

Т.к. на уч. 1 2 р-ра соединены ||,

$$r_1 = \frac{R_1 \cdot R_2}{R_1 + R_2} = \frac{100 \text{ Ом}}{25} = 4 \text{ Ом}.$$

Участок 2. Его ~~сопр~~ экв. сопротивление = сумме r_1 и R_4 т.к. ~~2~~ 2 участок состоит из последовательно соединённых резистора сопротивлением R_4 и уч. 1.

r_2 - экв сопротивление 2-го участка.

$r_2 = R_4 + r_1 = 70$ Ом

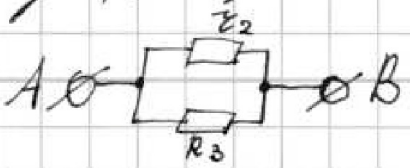

Таким образом, ~~экв~~ начальн. цепь эквивалентна такой:

Её сопротивление = $R_{экв.}$ = $\frac{R_3 \cdot r_2}{R_3 + r_2} = \underline{\underline{5 \text{ Ом}}}$

На одной странице можно оформлять **только одну** задачу. Отметьте **крестиком** номер задачи, решение которой представлено на странице. Также укажите номер страницы и суммарное количество страниц в решении каждой задачи отдельно.

1 ☐ 2 ☐ 3 ☐ 4 ☐ 5 ☒ 6 ☐ 7 ☐

СТРАНИЦА 2 ИЗ 2

Если отмечено более одной задачи или не отмечено ни одной задачи, страница считается черновиком и не проверяется. **Страницы по каждой из задач нумеруются отдельно.** Порча QR-кода недопустима!

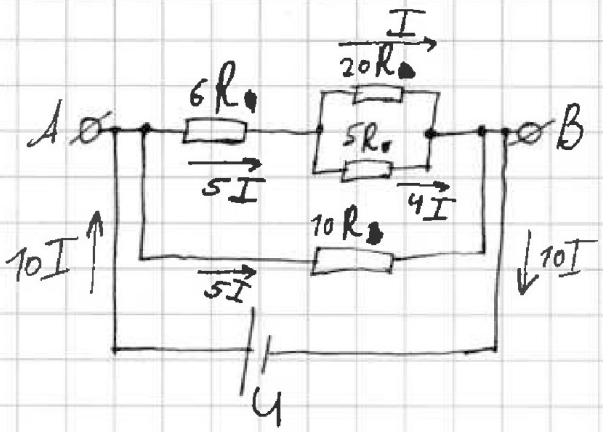

$R = 1\,Ом$. $R_1 = 5R$ $R_2 = 20R$; $R_3 = 10R$; $R_4 = 6R$

Расставим токи.

$10I = \frac{U}{R_{экв}} \Rightarrow I = \frac{U}{10R_{экв}} = 0{,}2\,А$

Мощность рассеивающаяся на всей цепи, $P = \frac{U^2}{R_{экв}} = \frac{(10В)^2}{5Ом} = \underline{\underline{20\,Вт}}$

• Вычислим мощность на каждом из резисторов.

p_1 – мощность выд. на р-ре сопр. R_1

p_2 – мощность выд. на р-ре сопр. R_2

p_3 – мощность выд. на р-ре сопр. R_3

p_4 – мощность выд. на р-ре сопр. R_4

$p_1 = 20R \cdot I^2$

$p_2 = 5R\,(4I)^2 = 16 \cdot 5\,I^2 R = 80\,I^2 \cdot R$

$p_3 = 10R\,(5I)^2 = 10 \cdot 25\,I^2 \cdot R = 250\,I^2 \cdot R$

$p_4 = 6R\,(5I)^2 = 6 \cdot 25\,I^2 R = 150\,I^2 \cdot R$

$p_1 < p_2 < p_4 < p_3 \Rightarrow p_1 = p_{min} = 20R \cdot I^2 = 20\,Ом \cdot (0{,}2\,А)^2 =$

$= 20 \cdot 4 \cdot 10^{-2}\,Вт = \underline{\underline{0{,}8\,Вт}}$

На одной странице можно оформлять **только одну** задачу. Отметьте **крестиком** номер задачи, решение которой представлено на странице. Также укажите номер страницы и суммарное количество страниц в решении каждой задачи отдельно.

1 ☐ 2 ☐ 3 ☒ 4 ☐ 5 ☐ 6 ☐ 7 ☐

СТРАНИЦА 3 ИЗ 3

Если отмечено более одной задачи или не отмечено ни одной задачи, страница считается черновиком и не проверяется. **Страницы по каждой из задач нумеруются отдельно.** Порча QR-кода недопустима!

$$a = \frac{tg\alpha}{tg^2\alpha+1}\cdot g = \frac{\frac{1}{\sqrt{3}}}{\frac{1}{3}+1}\cdot g = \frac{3g}{\sqrt{3}\cdot 4} = \frac{\sqrt{3}}{4}\cdot g = 2{,}5\sqrt{3}\ \frac{м}{с^2}$$

$tg\alpha = \frac{\sin\alpha}{\cos\alpha}$ => при увеличении α $tg\alpha$ возрастает.

$a = \frac{tg\alpha}{tg^2\alpha+1}\cdot g$ ~~Числитель этой дроби возрастает~~ ~~$tg\alpha$, а знаменатель~~ ~~$tg^2\alpha$,~~ ~~максимальное значение~~ ~~будет достигнуто~~ ~~когда $tg\alpha$ станет $= tg^2\alpha+1$.~~

~~$tg^2\alpha - tg\alpha + 1 = 0$~~

Числитель этой дроби возрастает $- tg\alpha$, а знаменатель $- tg^2\alpha$. => max зн. a будет получено при $tg\alpha = 1$. т.к. $tg\alpha = 1$, $\alpha = 45°$

$$a_{max} = \frac{1}{1+1}\cdot g = 5\ \frac{м}{с^2}$$

На одной странице можно оформлять **только одну** задачу. Отметьте **крестиком** номер задачи, решение которой представлено на странице. Также укажите номер страницы и суммарное количество страниц в решении каждой задачи отдельно.

1 ☐ 2 ☐ 3 ☐ 4 ☐ 5 ☐ 6 ☐ 7 ☐

СТРАНИЦА __ ИЗ __

Если отмечено более одной задачи или не отмечено ни одной задачи, страница считается черновиком и не проверяется. **Страницы по каждой из задач нумеруются отдельно.** Порча QR-кода недопустима!

На одной странице можно оформлять **только одну** задачу. Отметьте **крестиком** номер задачи, решение которой представлено на странице. Также укажите номер страницы и суммарное количество страниц в решении каждой задачи отдельно.

1 ☐ 2 ☐ 3 ☐ 4 ☐ 5 ☐ 6 ☐ 7 ☐

СТРАНИЦА __ ИЗ __

Если отмечено более одной задачи или не отмечено ни одной задачи, страница считается черновиком и не проверяется. **Страницы по каждой из задач нумеруются отдельно.** Порча QR-кода недопустима!

$96000 - 696 = 2640$

$2640 - 2436 = 2040$

$2040 - 1740 = 300$

$348 \times 3 = 1044$

$2088 + 348 = 2436$

$2088 - 348 = 1740$

$348 \times 2 = 696$

$275{,}8$

$78 \times 74 = 312$

$78 \times 2 = 156$

$0{,}91$

$0{,}92$

$91 \times 91 = 91 + 819 = 8281$

$73{,}6$

$92 \times 92 = 184 + 828 = 8464$

$96000 : 348 = 276$

$276 - 270 = 600$

$96000 - 696 = 640$

$640 - 348 = 292$

$292 \times 348 = 101616$

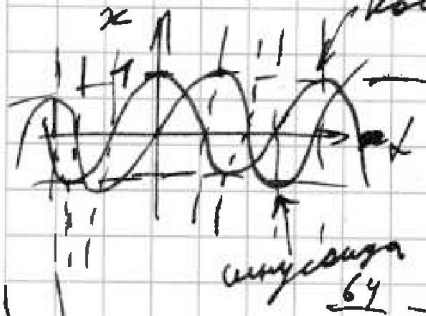

$92 \times 24 = 368 + 184 = 2208$

$|\sin| = \cos\alpha$

$(\cos\alpha)' = -\sin\alpha$

$\frac{64}{5} = 12{,}8$

$\left(\frac{tg\alpha}{tg^2\alpha+1}\right)' =$

$\frac{(tg\alpha)' \cdot (tg^2\alpha+1) - (tg^2\alpha+1)' \cdot tg\alpha}{(tg^2\alpha+1)^2} =$

$9600 : 70 = 271$

$260 - 255 = 50$

$50 - 35 = 150$

$150 : 35 = 4{,}28$

$9600 : 70 = 271{,}42$

$9600 - 70 = 260$

$260 - 255 = 50$

$50 - 35 = 150$

$150 - 140 = 100$

$100 - 70 = 300$

$0{,}078 : 5 = 0{,}0036$

$tg\alpha = \frac{\sin\alpha}{\cos\alpha} = \frac{0{,}5 \cdot 2}{\sqrt{3}} = \frac{1}{\sqrt{3}}$

$tg\alpha \cdot g - tg^2\alpha \cdot a = a$

$tg\alpha \cdot g = a(tg^2\alpha + 1)$

$a = \frac{tg\alpha}{tg^2\alpha+1} \cdot g$