МОСКОВСКИЙ
ФИЗИКО-ТЕХНИЧЕСКИЙ
ИНСТИТУТ

ОЛИМПИАДА "ФИЗТЕХ"
ПО МАТЕМАТИКЕ

10 КЛАСС. Вариант 6

1. [3 балла] Второй член арифметической прогрессии равен $12-12x$, четвёртый член равен $(x^2+4x)^2$, а восьмой равен $(-6x^2)$. Найдите x.

2. [4 балла] Найдите наименьшее значение выражения $10x+5y$ при условии

$$\begin{cases} |2x-3y| \leqslant 6, \\ |3x-2y| \leqslant 4. \end{cases}$$

3. [5 баллов] Найдите все пары (m,n) натуральных чисел, для которых одно из чисел $A = m^2 - 4mn + 4n^2 + 13m - 26n$ и $B = m^2n - 2mn^2 - 2mn$ равно $17p^2$, а другое равно $15q^2$, где p и q – простые числа.

4. [5 баллов] Прямая, параллельная биссектрисе AX треугольника ABC, проходящая через середину M его стороны BC, пересекает сторону AC и продолжение стороны AB в точках Z и Y соответственно. Найдите BC, если $AC = 18$, $AZ = 6$, $YZ = 8$.

5. [4 балла] Решите систему уравнений

$$\begin{cases} \sqrt{x+4} - \sqrt{3-y} + 5 = 2\sqrt{12-x-y^2}, \\ 2x^5 + 4x^2 - \sqrt[4]{3y} = 2y^5 - \sqrt[4]{3x} + 4y^2. \end{cases}$$

6. [4 балла] На тетрадном листе нарисован квадрат 7×7 клеток (стороны квадрата идут вдоль границ клеток), а все узлы сетки внутри квадрата или на его границе покрашены в чёрный цвет. Найдите количество способов перекрасить два узла в белый цвет, если раскраски, получающиеся друг из друга поворотом, считаются одинаковыми.

7. [6 баллов] В треугольнике ABC на медиане AM и биссектрисе CL как на диаметрах построены окружности Ω и ω соответственно, пересекающиеся в точках P и Q. Отрезок PQ параллелен высоте треугольника ABC, проведённой из вершины B. Окружность Ω пересекает сторону AC повторно в точке N. Найдите длины сторон AC и BC, если $AB = 6$, $AN = 5$.

На одной странице можно оформлять **только одну** задачу. Отметьте **крестиком** номер задачи, решение которой представлено на странице. Также укажите номер страницы и суммарное количество страниц в решении каждой задачи отдельно.

1 ☐ 2 ☒ 3 ☐ 4 ☐ 5 ☐ 6 ☐ 7 ☐

СТРАНИЦА 2 ИЗ 2

Если отмечено более одной задачи или не отмечено ни одной задачи, страница считается черновиком и не проверяется. **Страницы по каждой из задач нумеруются отдельно.** Порча QR-кода недопустима!

Тогда в A во 2 случае будет min значение $10x+5y$, т.к. во всех остальных возможных точках ~~либо~~ и ~~x, и y~~ абсц. и ордин. будут больше или равны соотв. коорд. у A

A – точка пересеч прямых $y=\frac{2}{3}x-2$ и $y=2+\frac{3}{2}x$

$\frac{2}{3}x-2=2+\frac{3}{2}x \Leftrightarrow \frac{5}{6}x+4=0 \Leftrightarrow x+\frac{4\cdot 6}{5}=0$

$x=-\frac{24}{5}$ $\quad y=\frac{2}{3}x-2=\frac{-2\cdot 24-30}{3\cdot 5}=-\frac{78}{15}=$

$=-\frac{26}{5}$; тогда $5(2x+y)=-\frac{5(48+26)}{5}=-48-26=-74$

Отв: -74

На одной странице можно оформлять **только одну** задачу. Отметьте **крестиком** номер задачи, решение которой представлено на странице. Также укажите номер страницы и суммарное количество страниц в решении каждой задачи отдельно.

1 ☐ 2 ☒ 3 ☐ 4 ☐ 5 ☐ 6 ☐ 7 ☐

СТРАНИЦА 1 ИЗ 2

Если отмечено более одной задачи или не отмечено ни одной задачи, страница считается черновиком и не проверяется. **Страницы по каждой из задач нумеруются отдельно.** Порча QR-кода недопустима!

Рассмотрим 4 случая

1сл.

$2x \geq 3y$; $3x \geq 2y$

$\Updownarrow$

$$\begin{cases} \frac{2}{3}x \geq y \\ \frac{3}{2}x \geq y \\ y \geq \frac{2}{3}x - 2 \\ y \geq \frac{3}{2}x - 2 \end{cases}$$

2сл.

$2x \geq 3y$; $3x \leq 2y$

$\Updownarrow$

$$\begin{cases} \frac{2}{3}x \geq y \\ \frac{3}{2}x \leq y \\ y \geq \frac{2}{3}x - 2 \\ y \leq \frac{3}{2}x + 2 \end{cases}$$

3сл.

$2x \leq 3y$; $3x \geq 2y$

$\Updownarrow$

$$\begin{cases} \frac{2}{3}x \leq y \\ \frac{3}{2}x \geq y \\ y \leq 2 + \frac{2}{3}x \\ y \geq \frac{3}{2}x - 2 \end{cases}$$

4сл.

$2x \leq 3y$; $3x \leq 2y$

$\Updownarrow$

$\frac{2}{3}x \leq y$

$\frac{3}{2}x \leq y$

$y \leq 2 + \frac{3}{2}x$

$y \leq 2 + \frac{2}{3}x$

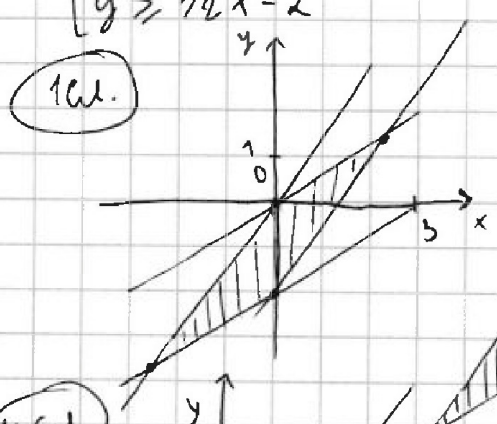

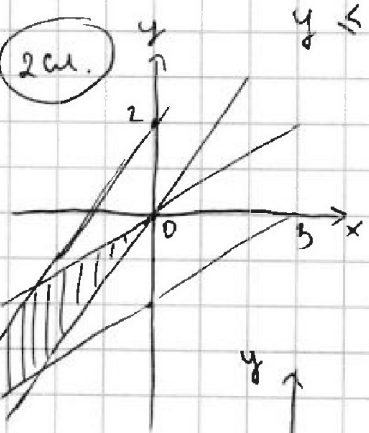

Где заштрих. область – это возможные зн. x и y.

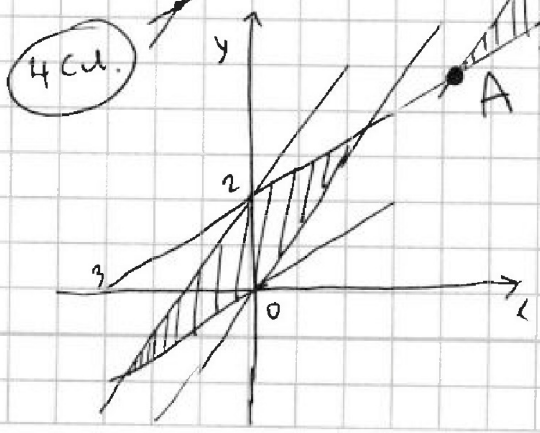

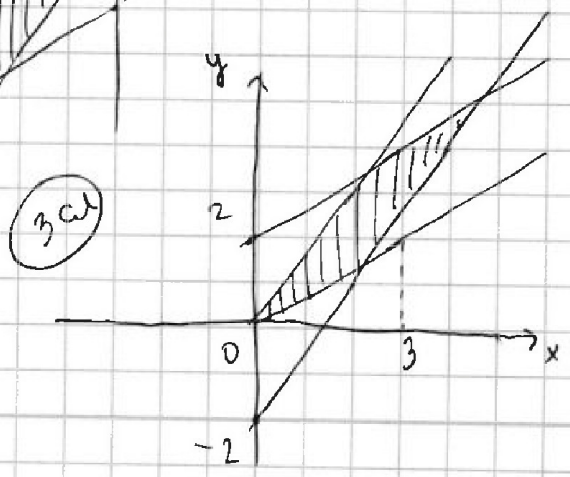

На одной странице можно оформлять **только одну** задачу. Отметьте **крестиком** номер задачи, решение которой представлено на странице. Также укажите номер страницы и суммарное количество страниц в решении каждой задачи отдельно.

1 ☐ 2 ☐ 3 ☒ 4 ☐ 5 ☐ 6 ☐ 7 ☐

СТРАНИЦА 1 ИЗ 1

Если отмечено более одной задачи или не отмечено ни одной задачи, страница считается черновиком и не проверяется. **Страницы по каждой из задач нумеруются отдельно.** Порча QR-кода недопустима!

$A = (m-2n)(m-2n+13) > 0$ A и B > 0, т.к. $17p^2$ и
$B = mn(m-2n-2) > 0$ $15q^2 > 0$

Допустим, что $m \not\vdots 2 \Rightarrow (m-2n) \not\vdots 2$ и $m-2n+13 \vdots 2$

$\Rightarrow$ либо p, либо $q = 2 \Rightarrow A \vdots 4 \Rightarrow m-2n+13 \vdots 4$

Заметим, что $m-2n < m-2n+13 \Rightarrow$ 1сл. $m-2n=1$, но тогда $B<0$!!! $\Rightarrow$ 2сл. $m-2n=3 \Rightarrow A = 3\cdot 16$, чего не может быть !!! $\Rightarrow$ 3сл. $m-2n=5 \Rightarrow A = 5\cdot 18 = 5\cdot 3\cdot 3\cdot 2$!!! $\Rightarrow m \vdots 2$

$\Rightarrow A \vdots 2$ и $B \vdots 2 \Rightarrow p=q=2$. Тогда $m-2n+13 \not\vdots 2$

$\Rightarrow m-2n \vdots 4$ и $m-2n=4 \Rightarrow A = 4\cdot 17$; $B = m\cdot n\cdot 2$

$\Rightarrow mn \vdots 30 \Rightarrow$ 1сл. $m = 2\cdot 3$ и $n=5$ не подх. т.к. $m-2n \neq 4$

2сл. $m = 2\cdot 5$ и $n=3$ подходит

$(10-2\cdot 6)(10-2\cdot 6+13) = 17\cdot 2^2$
$10\cdot 3(10-2\cdot 6-2) = 15\cdot 2^2$

3сл. $m=2$ $n=15$ не подх. т.к. $m-2n \neq 4$

Ответ: $m=10$, $n=3$

На одной странице можно оформлять **только одну** задачу. Отметьте **крестиком** номер задачи, решение которой представлено на странице. Также укажите номер страницы и суммарное количество страниц в решении каждой задачи отдельно.

1 ☐ 2 ☐ 3 ☐ 4 ☒ 5 ☐ 6 ☐ 7 ☐

СТРАНИЦА 1 ИЗ 1

Если отмечено более одной задачи или не отмечено ни одной задачи, страница считается черновиком и не проверяется. **Страницы по каждой из задач кумеруются отдельно.** Порча QR-кода недопустима!

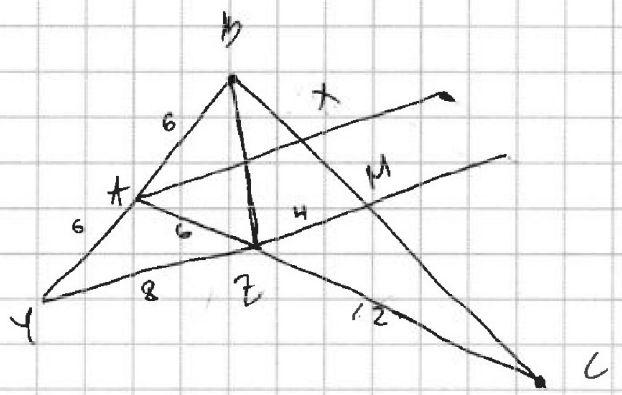

т.к. AX - биссектриса,

$\frac{AC}{CX} = \frac{AB}{BX}$

т.к. $AX \parallel YM \Rightarrow \triangle AXC \sim \triangle ZMC$

$\Rightarrow \frac{AC}{CX} = \frac{ZC}{CM}$

$\triangle ABX \sim \triangle YBM \Rightarrow$

$\Rightarrow \frac{AB}{BX} = \frac{YB}{BM}$

$\Rightarrow \frac{YB}{BM} = \frac{ZC}{CM}$, но $BM = MC \Rightarrow YB = ZC = AC - AZ = 12 \Rightarrow$

$\Rightarrow AB = 6$

$ZM = 2x \Rightarrow AX = 3x$ ($\triangle ZCM \sim ACX$ и $CZ/CA = 2/3$)

Тогда $\frac{AX}{YM} = \frac{1}{2} \Rightarrow 6x = 8 + 2x \Rightarrow x = 2 \Rightarrow ZM = 4$.

Заметим, что $YA = AB = AZ \Rightarrow \triangle YBZ$ - прямоуг. $\Rightarrow \angle YZB = 90°$

$\Rightarrow BZ^2 = 12^2 - 8^2$, но $\triangle BZM$ тоже прямоугольный

$\Rightarrow BM^2 = BZ^2 + 4^2 = 12^2 - 8^2 + 4^2 \Rightarrow BM^2 = 144 - 64 + 16 =$

$= 96$

$\Rightarrow BM = 4\sqrt{6} \Rightarrow BC = 8\sqrt{6}$

На одной странице можно оформлять **только одну** задачу. Отметьте **крестиком** номер задачи, решение которой представлено на странице. Также укажите номер страницы и суммарное количество страниц в решении каждой задачи отдельно.

1 ☐ 2 ☐ 3 ☐ 4 ☐ 5 ☐ 6 ☒ 7 ☐

СТРАНИЦА 1 ИЗ 1

Если отмечено более одной задачи или не отмечено ни одной задачи, страница считается черновиком и не проверяется. **Страницы по каждой из задач нумеруются отдельно.** Порча QR-кода недопустима!

~~Если~~ Возьмём все возможные раскраски без учёта поворота. Тогда из раскраски, где 2 чёрных узла не симметричны относительно центра можно получить еще 3 такие же при повороте. Если же точки симметричны относительно центра, то при повороте можно получить ровно 1 такую же раскраску. Тогда можно посчитать кол-во способов из условия задачи:

$$\frac{64 \cdot 62}{2! \cdot 4} + \frac{64 \cdot 1}{2! \cdot 2} = 16 \cdot 31 + 16 =$$

не симметричные симметричные

$$= 496 + 16 = 512$$

Ответ: 512

На одной странице можно оформлять **только одну** задачу. Отметьте **крестиком** номер задачи, решение которой представлено на странице. Также укажите номер страницы и суммарное количество страниц в решении каждой задачи отдельно.

1 ☐ 2 ☐ 3 ☐ 4 ☐ 5 ☐ 6 ☐ 7 ☐

СТРАНИЦА __ ИЗ __

Если отмечено более одной задачи или не отмечено ни одной задачи, страница считается черновиком и не проверяется. **Страницы по каждой из задач нумеруются отдельно.** Порча QR-кода недопустима!

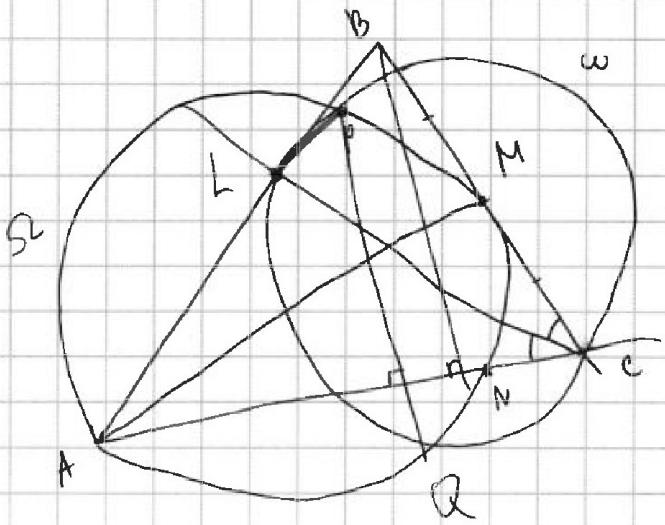

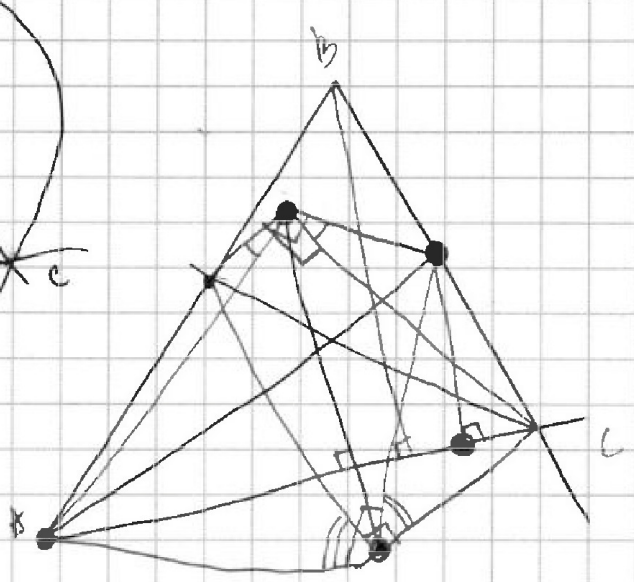

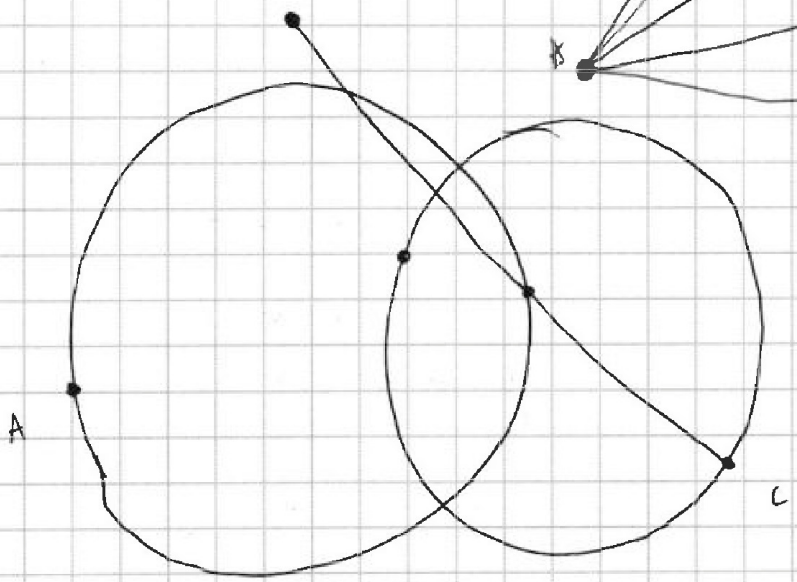

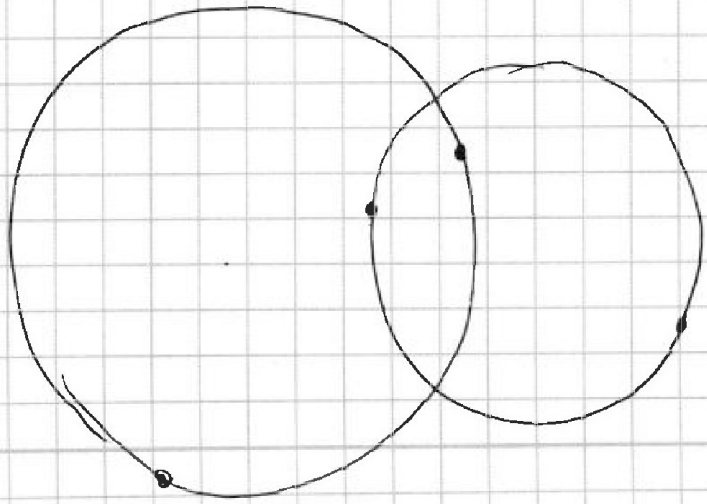

На одной странице можно оформлять **только одну** задачу. Отметьте **крестиком** номер задачи, решение которой представлено на странице. Также укажите номер страницы и суммарное количество страниц в решении каждой задачи отдельно.

1 ☒ 2 ☒ 3 ☒ 4 ☒ 5 ☒ 6 ☒ 7 ☒

СТРАНИЦА __ ИЗ __

Если отмечено более одной задачи или не отмечено ни одной задачи, страница считается черновиком и не проверяется. **Страницы по каждой из задач нумеруются отдельно.** Порча QR-кода недопустима!

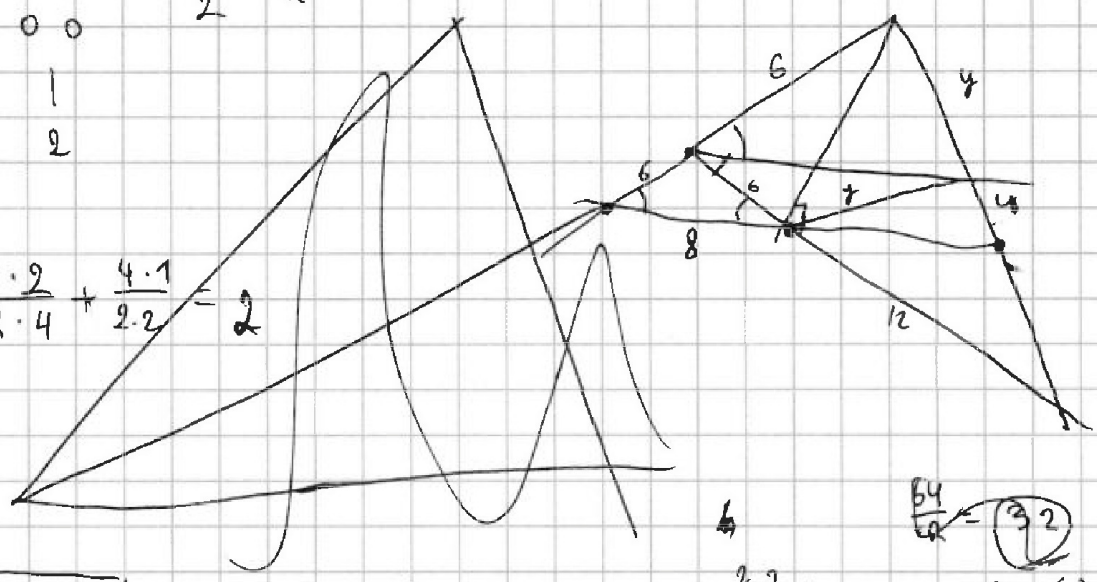

$\frac{4\cdot 3}{2} = 6$

2

$\frac{4\cdot 2}{2\cdot 4} + \frac{4\cdot 1}{2\cdot 2} = 2$

$\frac{64}{2} = 32$

$\frac{64\cdot 63}{2}$

$10x + 3y$

$\begin{cases} |2x-3y| \le 6 \\ |3x-2y| \le 4 \end{cases}$

$|5x - 5y| \le 10$

$|x-y| \le 2$

① $x \ge y$

① $x - y \le 2$

$x - 2 \le y$

$10x + 5y$

~~1·1~~

1ca. $2x \ge 3y$

$2x - 3y \le 6$

$\frac{64\cdot 62}{2\cdot 4} + \frac{64\cdot 1}{2\cdot 2}$

$\times \begin{array}{r} 31 \\ 16 \\ \hline 186 \\ 31 \\ \hline 496 \end{array}$

$A = m^2 - 4mn + 4n^2 + 13m - 26n = (m-2n)^2 + 13(m-2n) = (m-2n)(m-2n+13)$

$17p^2$ $159q^2$

$B = m^2n - 2mn^2 - 2mn$

$17p^2$ $3\cdot 5\cdot q^2$

$mn(m-2n-2)$

На одной странице можно оформлять **только одну** задачу. Отметьте **крестиком** номер задачи, решение которой представлено на странице. Также укажите номер страницы и суммарное количество страниц в решении каждой задачи отдельно.

1 ☒ 2 ☒ 3 ☒ 4 ☒ 5 ☒ 6 ☒ 7 ☒

СТРАНИЦА __ ИЗ __

Если отмечено более одной задачи или не отмечено ни одной задачи, страница считается черновиком и не проверяется. **Страницы по каждой из задач нумеруются отдельно.** Порча QR-кода недопустима!

x^4+16x^2+8x

$12-12x$ $\quad (x^2+4x)^2$

a $\quad a+d$ $\quad a+2d$ $\quad a+3d$ $\quad a+4d$ — — $-6x^2$ $\quad a+7d$

d

$x^4+16x^2+8x-12+12x=2d$

$-6x^2-x^4-16x^2-8x=4d=2x^4+32x^2+40x-24$

$2x^4+32x^2+40x-24=-6x^2-x^4-16x^2-8x$

$3x^4+54x^2+48x-24=0$

$x^4+18x^2+16x-8=0$

$10x+5y$ — ?

$|2x-3y|\le 6$

$|3x-2y|\le 4$

$\frac{81}{16}+\frac{189\cdot 4}{16}-\frac{16\cdot 3\cdot 8}{16}$ $\quad 5(2x+y)$ — ?

$\cancel{2x\ge 3y \Rightarrow 3x\ge \frac{9}{2}y \Rightarrow 4\le y}$

① $a+d=12(1-x)$

$a+3d=x^2(x+4)^2$

$a+7d=-6x^2$

$4d=-6x^2-x^2(x+4)^2$

$4d=x^2(-6-(x-4)^2)$

$x^2(-6-x^2-16+8x)$

$4d=x^2(-22-x^2+8x)$

$\frac{81}{16}+$ $\quad 81+18\cdot 36-16\cdot 24-8\cdot 16=$

$=81+648-512$

$18\times 4=72$

$36\times 18=288+36=648$

$32\times 16=192+32=512$

На одной странице можно оформлять **только одну** задачу. Отметьте **крестиком** номер задачи, решение которой представлено на странице. Также укажите номер страницы и суммарное количество страниц в решении каждой задачи отдельно.

1	2	3	4	5	6	7
☒	☒	☒	☒	☒	☒	☒

СТРАНИЦА __ ИЗ __

Если отмечено более одной задачи или не отмечено ни одной задачи, страница считается черновиком и не проверяется. **Страницы по каждой из задач нумеруются отдельно.** Порча QR-кода недопустима!

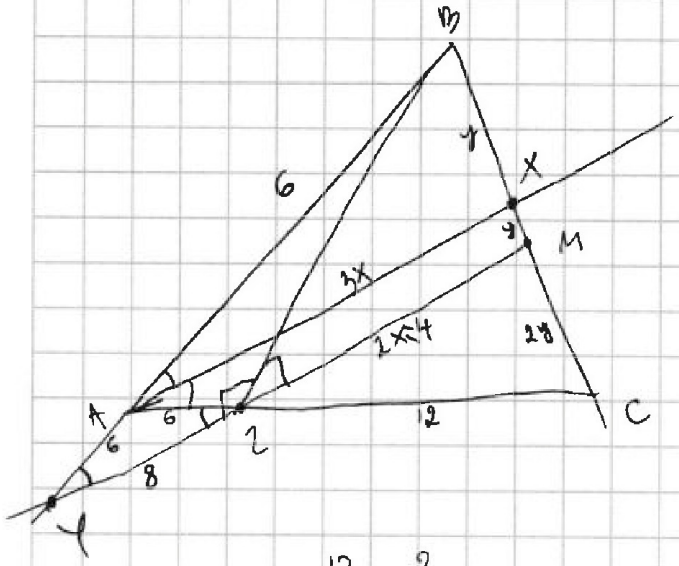

$$\frac{AB}{BX} = \frac{AC}{CX} = \frac{YB}{BM}$$

$$\frac{AB}{\cancel{BX}\ BM-XM} = \frac{18}{\cancel{CX}\ BM+XM} = \frac{6+AB}{BM}$$

$$AB\cdot BM + AB\cdot XM = 18BM - 18XM$$

$\cancel{BM\cdot 6}$

$$(BM-XM)(6+AB) = AB\cdot BM$$

$$6BM + AB\cdot BM - 6XM - XM\cdot AB = AB\cdot BM$$

$$6BM - 6XM - XM\cdot AB = 0$$

$$AB\cdot BM + 6BM - 6XM = 18BM - 18XM$$

$$AB\cdot BM = 12BM - 12XM$$

$$AB\cdot(BX+XM) = 12BX$$

$$\frac{12}{18} = \frac{2}{3}$$

$$\frac{YB}{BM} = \frac{AB}{BX} = \frac{AC}{CX} = \frac{ZC}{CM} \Rightarrow YB = ZC$$

$$6x = 8 + 2x$$

$$4x = 8$$

$$x = 2$$

$$12^2 - 8^2 =$$

$$= 144 - 64 = 80$$

$$\cancel{\frac{18}{5y} = \frac{6}{y}}$$

$$80 + 16 = (2y)^2$$

$$96 =$$

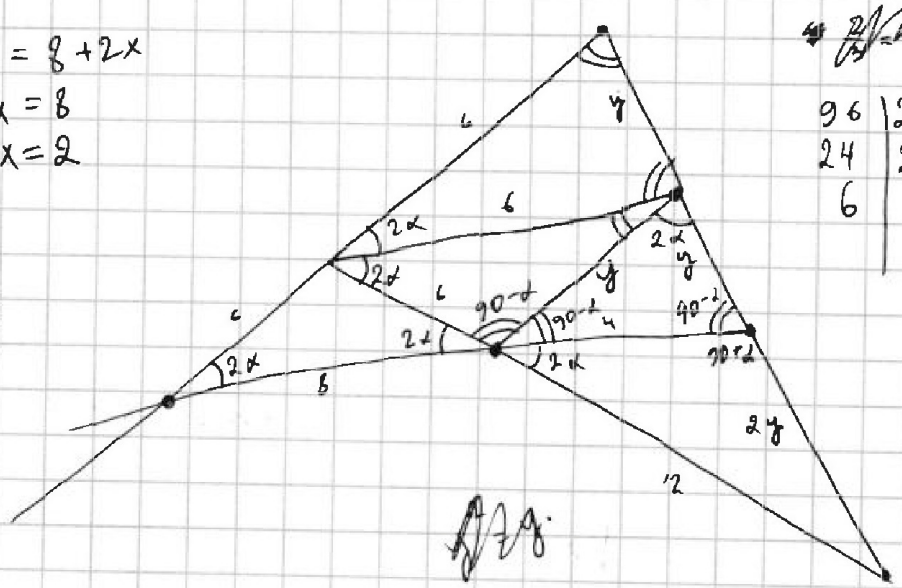

96	2
24	2
6	

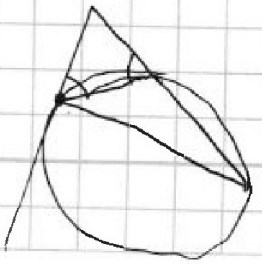

На одной странице можно оформлять **только одну** задачу. Отметьте **крестиком** номер задачи, решение которой представлено на странице. Также укажите номер страницы и суммарное количество страниц в решении каждой задачи отдельно.

1	2	3	4	5	6	7
☒	☒	☒	☒	☒	☒	☒

СТРАНИЦА __ ИЗ __

Если отмечено более одной задачи или не отмечено ни одной задачи, страница считается черновиком и не проверяется. **Страницы по каждой из задач нумеруются отдельно.** Порча QR-кода недопустима!

$mn(m-2n+2)$

$-6x^2-12+12x=6d$

$d=-x^2-2+2x$

$a=12-12x$

$a+2d=(x^2+4x)^2$

$a+6d=-6x^2$

$(x+2)^2-8$

$12-12x+2d=(x^2+4x)^2$

$12-12x+6d=-6x^2$

$-6x^2+(12-12x+2d)^3=12-12x+6d+3(x^2+4x)^2$

$-6x^2+36-36x+6d=12-12x+6d+3x^2(x+4)^2$

$-6x^2+24-24x=3x^2(x+4)^2$

$-6(x^2+4x-4)=3x^2(x+4)^2$

$m=2\cdot 5$

$n=5$

$-3((x+4)^2-24)=x^2(x+4)^2$

$-(x+4)^2+24-x^2(x+4)^2=0$

$(x+4)^2(x^2+1)=-24$

10

$16+16=32$

$-6(x+2)$

$x^2(-x^2-2-8x)=-4x^2-8+8x$

$\frac{-4-4\sqrt{2}}{2}=$

$12-12x-2x^2-4+4x=(x^2+4x)^2$

$=-2-2\sqrt{2}$

$-2x^2-8x+8$

$-2(x^2+4x-4)-x^2(x+4)^2$

$-6x^2-x^2(x+4)^2=4d$

$x^2(-6-x^2-16-8x)=-4x^2-8+8x$

На одной странице можно оформлять **только одну** задачу. Отметьте **крестиком** номер задачи, решение которой представлено на странице. Также укажите номер страницы и суммарное количество страниц в решении каждой задачи отдельно.

1	2	3	4	5	6	7
X	X	X	X	X	X	X

СТРАНИЦА __ ИЗ __

Если отмечено более одной задачи или не отмечено ни одной задачи, страница считается черновиком и не проверяется. **Страницы по каждой из задач нумеруются отдельно.** Порча QR-кода недопустима!

① + +

~~$|2x-3y| \le 6$~~

$$\begin{cases} 2x-3y \le 6 \\ 3x-2y \le 4 \end{cases} \qquad \begin{cases} \frac{2}{3}x \ge y \\ \frac{3}{2}x \ge y \end{cases}$$

$$\begin{cases} 3y \ge 2x-6 \\ 2y \ge 3x-4 \end{cases} \qquad \begin{cases} y \ge \frac{2}{3}x-2 \\ y \ge \frac{3}{2}x-2 \end{cases}$$

$10x+5y$

$\frac{3}{2}x - 2 = \frac{2}{3}x$

~~$9-4$~~

$\frac{5}{6}x = 2 \quad 6 = \frac{12}{3}$

$x = \frac{9}{5}$

$-+$

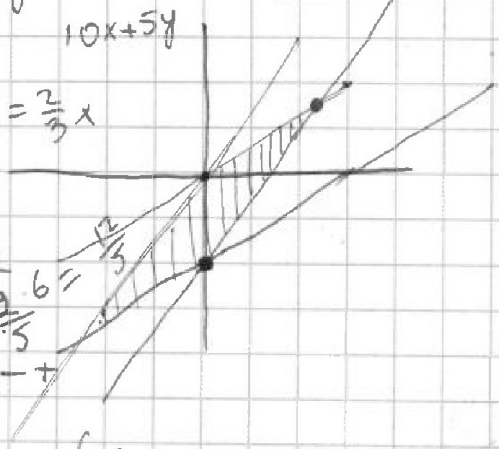

$$\begin{cases} \frac{2}{3}x \le y \\ \frac{3}{2}x \ge y \end{cases}$$

$3y-2x \le 6$

$3x-2y \le 4$

$$\begin{cases} y \le 2+\frac{2}{3}x \\ y \ge \frac{3}{2}x-2 \end{cases}$$

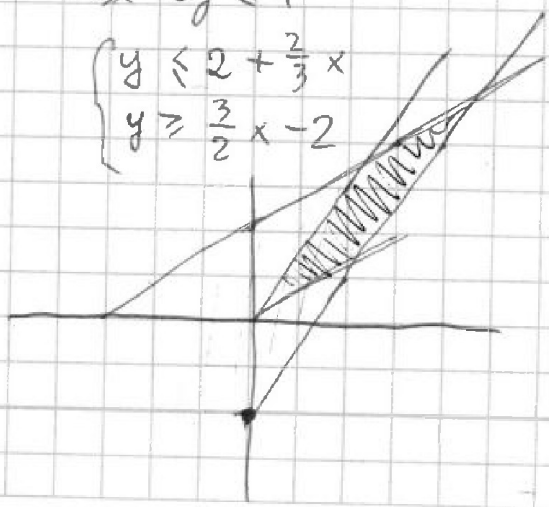

② + −

$2x-3y \le 6 \qquad \frac{2}{3}x \ge y$

$2y-3x \le 4 \qquad \frac{3}{2}x \le y$

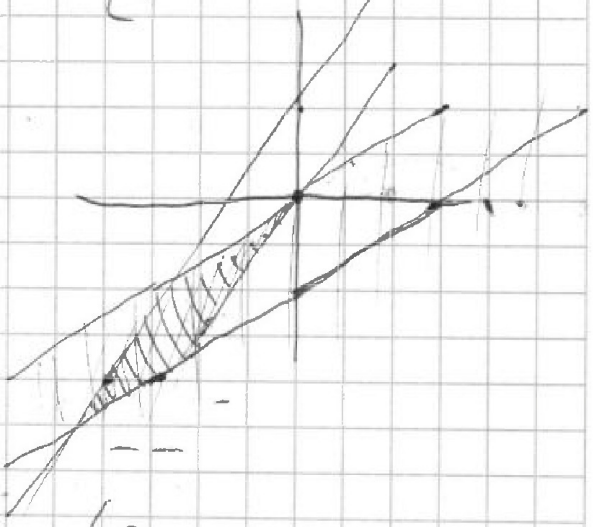

$$\begin{cases} y \ge \frac{2}{3}x - 2 \\ y \le 2+\frac{3}{2}x \end{cases}$$

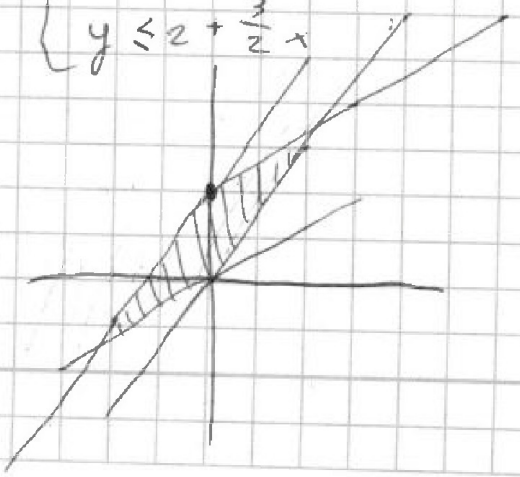

$$\begin{cases} \frac{2}{3}x \le y \\ \frac{3}{2}x \le y \end{cases}$$

$$\begin{cases} y \le 2+\frac{2}{3}x \\ y \le 2+\frac{3}{2}x \end{cases}$$

На одной странице можно оформлять **только одну** задачу. Отметьте **крестиком** номер задачи, решение которой представлено на странице. Также укажите номер страницы и суммарное количество страниц в решении каждой задачи отдельно.

1	2	3	4	5	6	7
X	X	X	X	X	X	X

СТРАНИЦА __ ИЗ __

Если отмечено более одной задачи или не отмечено ни одной задачи, страница считается черновиком и не проверяется. **Страницы по каждой из задач нумеруются отдельно.** Порча QR-кода недопустима!

$A = (m-2n)(m-2n+13)$ $\quad 17p^2$ и $15q^2$

$B = mn(m-2n-2)$

~~$\exists\ b = 17p^2$~~ Если $m \not\vdots 2$, то $A \vdots 2 \Rightarrow A \vdots 4 \Rightarrow m-2n+13 \vdots 4$

$\Rightarrow$ 1 сл. $m-2n=1$ и $m-2n+13$

$m = 1+2n$

$B = (1+2n)n(1-2) < 0$!!!

0 — 23

24 | −3 | +6

2 сл. ~~$m-2n$~~ $m-2n+13=4 \Rightarrow m-2n=-9 \Rightarrow A<0$!!!

$\times\begin{array}{r}18\\16\\\hline 108\\18\\\hline 288\end{array}$ $\Rightarrow$ $m \vdots 2 \Rightarrow A \vdots 2 \Rightarrow A \vdots 4$

$\Rightarrow$ 1 сл. $m-2n=$

$d = \dfrac{-6x^2-12+12x}{6}$

$a < 12-12x$

$a+2d = x^2(x+4)^2$

$a+6d = -6x^2$

$d = -x^2-2+2x$

$4d = 2(x^2(x+4)^2-12+12x)$

$16+288-64-8-$ $4d = -6x^2 - x^2(x+4)^2$

$x^2(-6-(x+4)^2) =$

$x^2(-6-x^2-16-8x) = 2x^2(x+4)^2-24+24x$

$x^2(2(x+4)^2+22+x^2+8x)-24+24x=0$

$x^2(2x^2+32+16x+22+x^2+8x)-24-24x=0$

$3x^4$ $\quad 12-12x-2x^2-2+2x = x^2(x+4)^2$

$-2x^2-10x+10 = x^2(x+4)^2$

$-2x^2-8x+8 = x^4+16x^2+8x^3$

$x^4+18x^2+8x^3+8x-8=0$