МОСКОВСКИЙ
ФИЗИКО-ТЕХНИЧЕСКИЙ
ИНСТИТУТ

ОЛИМПИАДА "ФИЗТЕХ"
ПО МАТЕМАТИКЕ

10 КЛАСС. Вариант 9

1. [4 балла] Натуральные числа a, b, c таковы, что ab делится на $2^{14}7^{10}$, bc делится на $2^{17}7^{17}$, ac делится на $2^{20}7^{37}$. Найдите наименьшее возможное значение произведения abc.

2. [4 балла] Известно, что дробь $\frac{a}{b}$ несократима ($a \in \mathbb{N}$, $b \in \mathbb{N}$). На доске записана дробь

$\frac{a+b}{a^2-6ab+b^2}$

$$\frac{a+b}{a^2-6ab+b^2}.$$

$= \frac{a+b}{(a+b)^2-8ab}$

При каком наибольшем m могло оказаться, что числитель и знаменатель дроби можно сократить на m?

3. [4 балла] Центр окружности ω лежит на окружности Ω, хорда AB окружности Ω касается ω в точке C так, что $AC : CB = 7$. Найдите длину AB, если известно, что радиусы ω и Ω равны 1 и 5 соответственно.

12

$\frac{ab}{a+b} =$ $\frac{b}{1+\frac{b}{a}}$ $= 2x^2-5x+3 = 1-2\sqrt{\ }+$

$\frac{1}{\frac{1}{b}+\frac{1}{a}}$ $2x^2+2x+1$

4. [5 баллов] Решите уравнение

$$\sqrt{2x^2-5x+3}-\sqrt{2x^2+2x+1}=2-7x.$$

$\frac{a^2-6ab+b^2}{a+b} = \frac{(a+b)^2-8ab}{a+b} = a+b-8\frac{ab}{a+b}$ $-7x+2=1-2\sqrt{\ }$

5. [5 баллов] На координатной плоскости дан параллелограмм с вершинами в точках $O(0;0)$, $P(-12;24)$, $Q(3;24)$ и $R(15;0)$. Найдите количество пар точек $A(x_1;y_1)$ и $B(x_2;y_2)$ с целыми координатами, лежащих в этом параллелограмме (возможно, на границе) и таких, что $2x_2-2x_1+y_2-y_1=12$.

6.

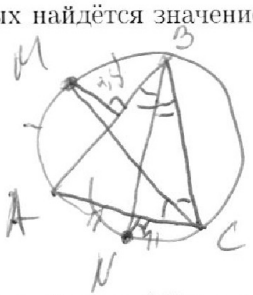

[5 баллов] Найдите все значения параметра a, для каждого из которых найдётся значение параметра b, при котором система

15

$$\begin{cases} ax-y+10b=0, \\ ((x+8)^2+y^2-1)(x^2+y^2-4) \leqslant 0 \end{cases}$$

имеет ровно 2 решения.

7. [6 баллов] Треугольник ABC вписан в окружность. Пусть M – середина той дуги AB описанной окружности, которая не содержит точку C; N – середина той дуги AC описанной окружности, которая не содержит точку B. Найдите расстояние от вершины A до центра окружности, вписанной в треугольник ABC, если расстояния от точек M и N до сторон AB и AC соответсвенно равны 4,5 и 2.

6 $27+6=33$ 14 из 33

10 из 3 3

© МФТИ, 2023

На одной странице можно оформлять **только одну** задачу.
Отметьте крестиком номер задачи,
решение которой представлено на странице:

1 [X] 2 [ ] 3 [ ] 4 [ ] 5 [ ] 6 [ ] 7 [ ]

Если отмечено более одной задачи или не отмечено ни одной задачи,
страница считается черновиком и не проверяется. Порча QR-кода недопустима!

МФТИ

№1

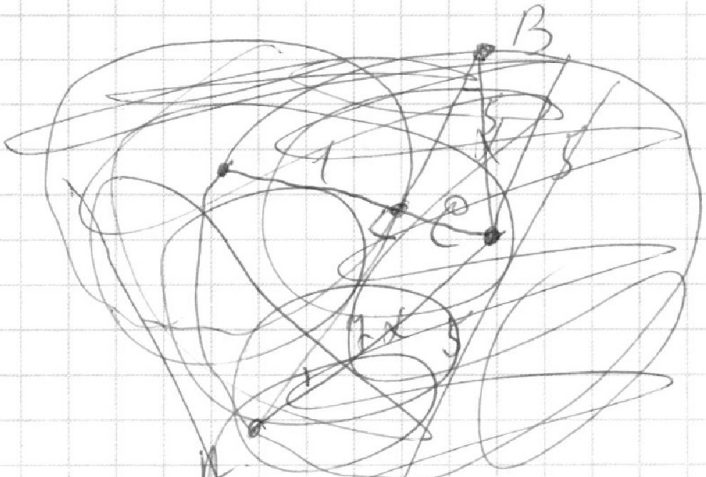

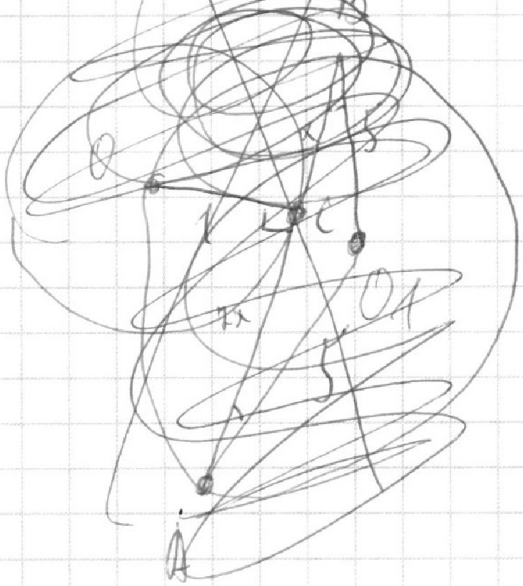

$ab = 2^{14} \cdot 7^{10}\ k \quad k \in \mathbb{N}$

$bc = 2^{17} \cdot 7^{17}\ l \quad l \in \mathbb{N}$

$ac = 2^{20} \cdot 7^{37}\ z \quad z \in \mathbb{N}$

$a^2b^2c^2 = 2^{51} \cdot 7^{64}\ klz$

т.к. $a, b, c \in \mathbb{N} \Rightarrow a \cdot b \cdot c \in \mathbb{N} \Rightarrow \sqrt{2^{51} \cdot 7^{64} klz} \in \mathbb{N}$

$7^{32} \cdot \sqrt{2^{51} klz} \in \mathbb{N}$ чтобы было min надо чтобы klz тоже было min степень двойки более чем на 1

$klz = 2 \Rightarrow abc = 2^{26} \cdot 7^{32}$

Ответ: $abc = 2^{26} \cdot 7^{32}$

На одной странице можно оформлять **только одну** задачу.
Отметьте крестиком номер задачи,
решение которой представлено на странице:

1 ☐ 2 ☐ 3 ☒ 4 ☐ 5 ☐ 6 ☐ 7 ☐

Если отмечено более одной задачи или не отмечено ни одной задачи,
страница считается черновиком и не проверяется. Порча QR-кода недопустима!

МФТИ

№ 3

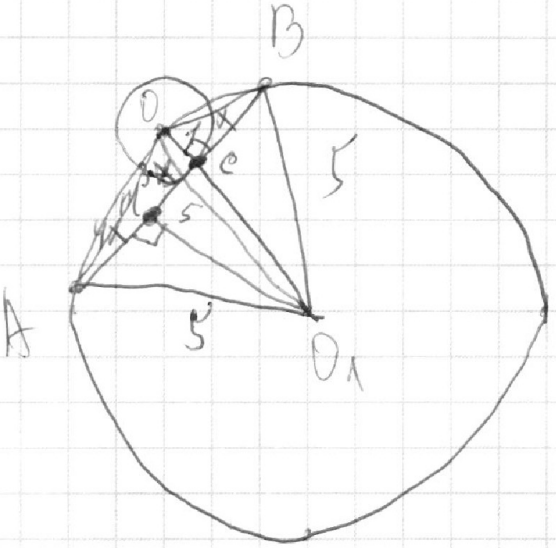

пусть $x = CB$, тогда $AB = 8x$

Проведем медиану O_1M, $O_1M = \sqrt{25-16x^2}$, по т. Пифагора $\Rightarrow O_1C = \sqrt{25-5x^2}$ по т. Пифагора $\angle OCO_1 = \angle OCM + \angle MCO_1 = 90^\circ + \angle MCO_1$, пусть $\angle MCO_1 = \alpha \Rightarrow \angle O_1CB = 180^\circ - \alpha$, по теореме косинусов для $\triangle O_1OC$: $1 + 25 - 5x^2 + 2\cdot\sqrt{25-5x^2}\sin\alpha = 25$

по теореме косинусов для $\triangle O_1CB$:

$$25 - 5x^2 + x^2 + 2x\sqrt{25-5x^2}\cos\alpha = 25$$

$$\cancel{1 + 25 - 5x^2 + 2\sqrt{25-5x^2}\sin\alpha = 25 - 5x^2 + x^2 + 2x\sqrt{25-5x^2}\cos\alpha}$$

$$\cancel{\cos\alpha = \frac{4x^2}{2x\sqrt{25-5x^2}}} \qquad \cancel{1 + 2\sqrt{25-5x^2}\sin\alpha - 2x\sqrt{\ }\cos\alpha - x^2 = 0}$$

$$\cancel{1 - x^2 + 2\sqrt{25-5x^2}(\sin\alpha - x\cos\alpha) = 0}$$

$OB = \sqrt{1+x^2}$ по т. Пифагора

На одной странице можно оформлять **только одну** задачу.
Отметьте крестиком номер задачи,
решение которой представлено на странице:

1 ☐ 2 ☐ 3 ☐ 4 ☒ 5 ☐ 6 ☐ 7 ☐

Если отмечено более одной задачи или не отмечено ни одной задачи,
страница считается черновиком и не проверяется. Порча QR-кода недопустима!

МФТИ

продолжение №4

$2513749 + 443975 = 245114\sqrt{61}$

$$\begin{array}{r} 111 \\ 2513749 \\ +\ 443975 \\ \hline 2957724 \end{array}$$

$$\frac{2957724}{245114} = \sqrt{61}$$

$$\frac{2957724}{245114} > \frac{2451140}{245114} = 0$$

$\sqrt{61} < 0 \Rightarrow$

$\Rightarrow$

$$\frac{11 + 2\sqrt{61}}{41} \quad \varnothing$$

Ответ: $x = \frac{2}{7}$

На одной странице можно оформлять **только одну** задачу.
Отметьте крестиком номер задачи,
решение которой представлено на странице:

1 ☐ 2 ☐ 3 ☐ 4 ☒ 5 ☐ 6 ☐ 7 ☐

Если отмечено более одной задачи или не отмечено ни одной задачи,
страница считается черновиком и не проверяется. Порча QR-кода недопустима!

МФТИ

продолжение №4

при $x = \frac{11+2\sqrt{61}}{41}$

$\sqrt{\frac{3274-366\sqrt{61}}{1681}} + \sqrt{\frac{3069+40\sqrt{61}}{1681}} = \frac{41}{41}$

$\frac{\sqrt{3274-366\sqrt{61}} + \sqrt{3069+40\sqrt{61}}}{41} = 1$

$\sqrt{3274-366\sqrt{61}} + \sqrt{3069+40\sqrt{61}} = 41$

$\sqrt{3274-366\sqrt{61}} = 41 - \sqrt{3069+40\sqrt{61}}$

$3274 - 366\sqrt{61} = 1681 - 82\sqrt{3069+40\sqrt{61}} + 3069 + 40\sqrt{61}$

$205 - 366\sqrt{61} = 1681 - 82\sqrt{3069+40\sqrt{61}} + 40\sqrt{61}$

$205 - 406\sqrt{61} = 1681 - 2\sqrt{3069+40\sqrt{61}}$

$1476 + 406\sqrt{61} = 2\sqrt{3069+40\sqrt{61}}$

$738 + 203\sqrt{61} = \sqrt{3069+40\sqrt{61}}$

$544644 + 2\cdot 203\cdot\sqrt{61} + (203\sqrt{61})^2 =$

$= 3069 + 3069\cdot 80\sqrt{61} + 1600\cdot 61$

$544644 + 41209\cdot 61 =$

$= 100669 + 245114\sqrt{61}$

$443975 + 251349 =$

$= 245114\sqrt{61}$

443975

251349

203×203: 609, 000, 406, 41209

41209×61: 41209, 247254

6100×16: 36600, 6100, 97600

$97600 + 147069$

147069×8: 1176552, 406, 245114

На одной странице можно оформлять **только одну** задачу.
Отметьте крестиком номер задачи,
решение которой представлено на странице:

1 ☐ 2 ☐ 3 ☐ 4 ☒ 5 ☐ 6 ☐ 7 ☐

МФТИ

Если отмечено более одной задачи или не отмечено ни одной задачи,
страница считается черновиком и не проверяется. Порча QR-кода недопустима!

№ 4

$$\sqrt{2x^2-5x+3}-\sqrt{2x^2+2x+1}=2-7x \quad \Big| \cdot\left(\sqrt{2x^2-5x+3}+\sqrt{2x^2+2x+1}\right)$$

$$2-7x = 2-7x\cdot\left(\sqrt{2x^2-5x+3}+\sqrt{2x^2+2x+1}\right)$$

$$(2-7x)\left(\sqrt{2x^2-5x+3}+\sqrt{2x^2+2x+1}-1\right)=0$$

$$x_1=\frac{2}{7}$$

$$\sqrt{2x^2-5x+3}+\sqrt{2x^2+2x+1}=1$$

$$\sqrt{2x^2-5x+3}=1-\sqrt{2x^2+2x+1} \quad \uparrow^2$$

$$2x^2-5x+3=1-2\sqrt{2x^2+2x+1}+2x^2+2x+1$$

$$-7x+2=1-2\sqrt{2x^2+2x+1}$$

$$1+7x-2=2\sqrt{2x^2+2x+1}$$

$$7x-1=2\sqrt{2x^2+2x+1}$$

$$49x^2-14x+1=8x^2+8x+4$$

$$41x^2-22x-3=0$$

$$D=484+492=976=61\cdot 16$$

$$x_2=\frac{22+4\sqrt{61}}{2\cdot 41}=\frac{11+2\sqrt{61}}{41}$$

$$x_3=\frac{11-2\sqrt{61}}{41}$$

т.к. $7x-1=2\sqrt{2x^2+2x+1}\geq 0$

$$\frac{77-14\sqrt{61}}{41}-22<0$$

На одной странице можно оформлять **только одну** задачу.
Отметьте крестиком номер задачи,
решение которой представлено на странице:

1 ☐ 2 ☐ 3 ☐ 4 ☒ 5 ☐ 6 ☐ 7 ☐

Если отмечено более одной задачи или не отмечено ни одной задачи,
страница считается черновиком и не проверяется. Порча QR-кода недопустима!

МФТИ

Продолжение №4

Проверки

$x_1 = \frac{2}{7}$ $\cancel{x_2 = \frac{11-2\sqrt{61}}{41}}$ $x_3 = \frac{11+2\sqrt{61}}{41}$ ф

при $x = \frac{2}{7}$ ✓

$\sqrt{2\cdot\frac{4}{49} - \frac{10}{7} + 3} - \sqrt{2\cdot\frac{4}{49} + \frac{4}{7} + 1} =$

$= \sqrt{\frac{8}{49} - \frac{70}{49} + \frac{147}{49}} - \sqrt{\frac{8}{49} + \frac{28}{49} + \frac{49}{49}} = \sqrt{25} - \sqrt{85} = 0$

$147 - 70 = 77$

$77 + 8 = 85$

$0 = 1 - \frac{2}{7} \Rightarrow$ проходит

при $x = \frac{11-2\sqrt{61}}{41}$

$\sqrt{2\cdot\frac{121-44\sqrt{61}+244}{1681} - \frac{55-10\sqrt{61}}{41} + 3} =$

$= \sqrt{\frac{242+244-2255-44\sqrt{61}+410\sqrt{61}+5043}{1681}} = \sqrt{\frac{3274+366\sqrt{61}}{1681}}$

$\sqrt{\frac{3274+366\sqrt{61}}{1681}} - \sqrt{\frac{242+244-44\sqrt{61}+902+44\sqrt{61}+1681}{1681}} = \sqrt{\frac{3274+366\sqrt{61}}{1681}} - \sqrt{\frac{3069-40\sqrt{61}}{1681}} =$

$= \frac{82-77+14\sqrt{61}}{41} = \frac{5+14\sqrt{61}}{41}$ домножим все на 41

$\sqrt{3274+366\sqrt{61}} - \sqrt{3069-40\sqrt{61}} = 5+14\sqrt{61}$

$\cancel{4x - \sqrt{3069-40\sqrt{61}} - \sqrt{3274+366\sqrt{61}}}$

$\cancel{\sqrt{3069-40\sqrt{61}} > 1 \Rightarrow \sqrt{40\sqrt{61}} < 90 \Rightarrow}$

$\cancel{3069 - 40\sqrt{61} \checkmark 1}$ ф

$\cancel{40\sqrt{61} \checkmark 3068}$

$\cancel{40\sqrt{61} < 40\cdot 9 < 3068 \Rightarrow 3069 - 40\sqrt{61} > 1}$

На одной странице можно оформлять **только одну** задачу.
Отметьте крестиком номер задачи,
решение которой представлено на странице:

1 ☐ 2 ☐ 3 ☐ 4 ☐ 5 ☐ 6 ☒ 7 ☐

Если отмечено более одной задачи или не отмечено ни одной задачи,
страница считается черновиком и не проверяется. Порча QR-кода недопустима!

МФТИ

продолжение №6

$a_3 = \frac{15}{\sqrt{1375}}$

$a_4 = -\frac{15}{\sqrt{1375}}$

Проверка:

при $a_1 = \sqrt{\frac{1}{63}}$, $b_1 = \frac{8}{5}\sqrt{\frac{1}{63}}$ ✓

$\frac{\left|16\sqrt{\frac{1}{63}}\right|}{\sqrt{\frac{64}{63}}} = 2$ $\qquad$ $\frac{16\sqrt{\frac{1}{63}} - 8\sqrt{\frac{1}{63}}}{\sqrt{\frac{64}{63}}} = 1$

$\frac{16}{8} = 2$ ✓ $\qquad$ $\frac{8}{8} = 1$ ✓

при $a_2 = -\sqrt{\frac{1}{63}}$, $b_2 = -\frac{8}{5}\sqrt{\frac{1}{63}}$ ✓

$\frac{\left|-16\sqrt{\frac{1}{63}}\right|}{\sqrt{\frac{64}{63}}} = 2$

$2 = 2$

при $a_3 = \frac{15}{\sqrt{1375}}$, $b_3 = \sqrt{\frac{64}{1375}}$

$\frac{\left|10\sqrt{\frac{64}{1375}}\right|}{\sqrt{\frac{225+1371}{1375}}} = 2$

$\frac{\left|\sqrt{6400}\right|}{\sqrt{1600}} = 2$ ✓

при $a_4 = -\frac{15}{\sqrt{1375}}$, $b_4 = -\sqrt{\frac{64}{1375}}$

$\sqrt{4} = 2$ ✓

$a_1 = \sqrt{\frac{1}{63}}$

$a_2 = -\sqrt{\frac{1}{63}}$

$a_3 = \frac{15}{\sqrt{1375}} = \frac{3}{\sqrt{55}}$

$a_4 = -\frac{15}{\sqrt{1375}} = -\frac{3}{\sqrt{55}}$

Ответ: $a_1 = \sqrt{\frac{1}{63}}$

$a_2 = -\sqrt{\frac{1}{63}}$

$a_3 = \frac{3}{\sqrt{55}}$

$a_4 = -\frac{3}{\sqrt{55}}$

На одной странице можно оформлять **только одну** задачу.
Отметьте крестиком номер задачи,
решение которой представлено на странице:

1 ☐ 2 ☐ 3 ☐ 4 ☐ 5 ☐ 6 ☒ 7 ☐

Если отмечено более одной задачи или не отмечено ни одной задачи,
страница считается черновиком и не проверяется. Порча QR-кода недопустима!

МФТИ

продолжение №6

1 случай:

$ax - y + 10b = 0$ касается обеих окр.

$$\begin{cases} \dfrac{|10b|}{\sqrt{a^2+1}} = 2 \\ \dfrac{|10b - 8a|}{\sqrt{a^2+1}} = 1 \end{cases}$$

2 ~~случай~~

$ax - y + 10b = 0$ пересекает окр с ~~одной~~ подписью равным двум и не задевает с подписью 1, 3 случай наоборот: пересекает с подписью 1 и не задев с подписью 2

$$\begin{cases} \dfrac{|10b|}{\sqrt{a^2+1}} < 2 \\ \dfrac{|10b - 8a|}{\sqrt{a^2+1}} > 1 \end{cases}$$

$$\begin{cases} \dfrac{|10b|}{\sqrt{a^2+1}} > 2 \\ \dfrac{|10 - 8a|}{\sqrt{a^2+1}} < 1 \end{cases}$$

На одной странице можно оформлять **только одну** задачу.
Отметьте крестиком номер задачи,
решение которой представлено на странице:

1 ☐ 2 ☐ 3 ☐ 4 ☐ 5 ☐ 6 ☒ 7 ☐

Если отмечено более одной задачи или не отмечено ни одной задачи,
страница считается черновиком и не проверяется. Порча QR-кода недопустима!

МФТИ

продолжение №6

$$\begin{cases} \dfrac{|10b|}{\sqrt{a^2+1}} = 2 \\ \dfrac{|10b-8a|}{\sqrt{a^2+1}} = 1 \end{cases}$$

$|10b-8a| = \sqrt{a^2+1}$ $\quad \sqrt{a^2+1} \neq 0$ т.к

$|10b| = 2\sqrt{a^2+1}$ $\quad a^2 \geq 0 \Rightarrow$

$\Rightarrow a^2+1>0$

$\cancel{100b^2 - 160ab + 64a^2 = a^2+1}$

$\cancel{100b^2 = 4a^2+4}$

$\cancel{4a^2+4+64a^2-a^2-1 = 160ab}$

$\cancel{67a^2+3 = 160ab}$

$|10b-8a| = \sqrt{a^2+1}$

$|5b| = \sqrt{a^2+1}$

$|10b-8a| = |5b|$

$100b^2 - 160ab + 64a^2 = 25b^2$

$(5b-8a)(15b-8a) = 0$

$5b = 8a \longrightarrow |16a| = 2\sqrt{a^2+1}$

$256a^2 = 4a^2+4$

$252a^2 = 4$

$15b = 8a$

$|-5b| = \sqrt{\frac{225}{64}b^2+1}$

$256b^2 = \frac{225}{64}b^2+1$

$\cancel{1600 - 225 = 1375}$

$\frac{1375}{64}b^2 = 1$

$b_3 = \sqrt{\frac{64}{1375}}$ $\quad b_4 = -\sqrt{\frac{64}{1375}}$

$a^2 = \frac{4}{252} = \frac{1}{63}$

$a_1 = \sqrt{\frac{1}{63}}$ $\quad b_1 = \frac{8}{5}\sqrt{\frac{1}{63}}$

$a_2 = -\sqrt{\frac{1}{63}}$ $\quad b_2 = -\frac{8}{5}\sqrt{\frac{1}{63}}$

На одной странице можно оформлять **только одну** задачу.
Отметьте крестиком номер задачи,
решение которой представлено на странице:

1 ☐ 2 ☐ 3 ☐ 4 ☐ 5 ☐ 6 ☒ 7 ☐

Если отмечено более одной задачи или не отмечено ни одной задачи,
страница считается черновиком и не проверяется. Порча QR-кода недопустима!

№6

$$\begin{cases} ax - y + 10b = 0 \\ ((x+8)^2 + y^2 - 1)(x^2 + y^2 - 4) \le 0 \end{cases}$$

$$\left[\begin{array}{l} \begin{cases} (x+8)^2 + y^2 - 1 \le 0 \\ x^2 + y^2 - 4 \ge 0 \end{cases} \quad x_0 = -8 \quad y_0 = 0 \quad x_0 = 0 \quad y_0 = 0 \\ \begin{cases} (x+8)^2 + y^2 - 1 \ge 0 \\ x^2 + y^2 - 4 \le 0 \end{cases} \end{array}\right.$$

имеет ровно 2 реш

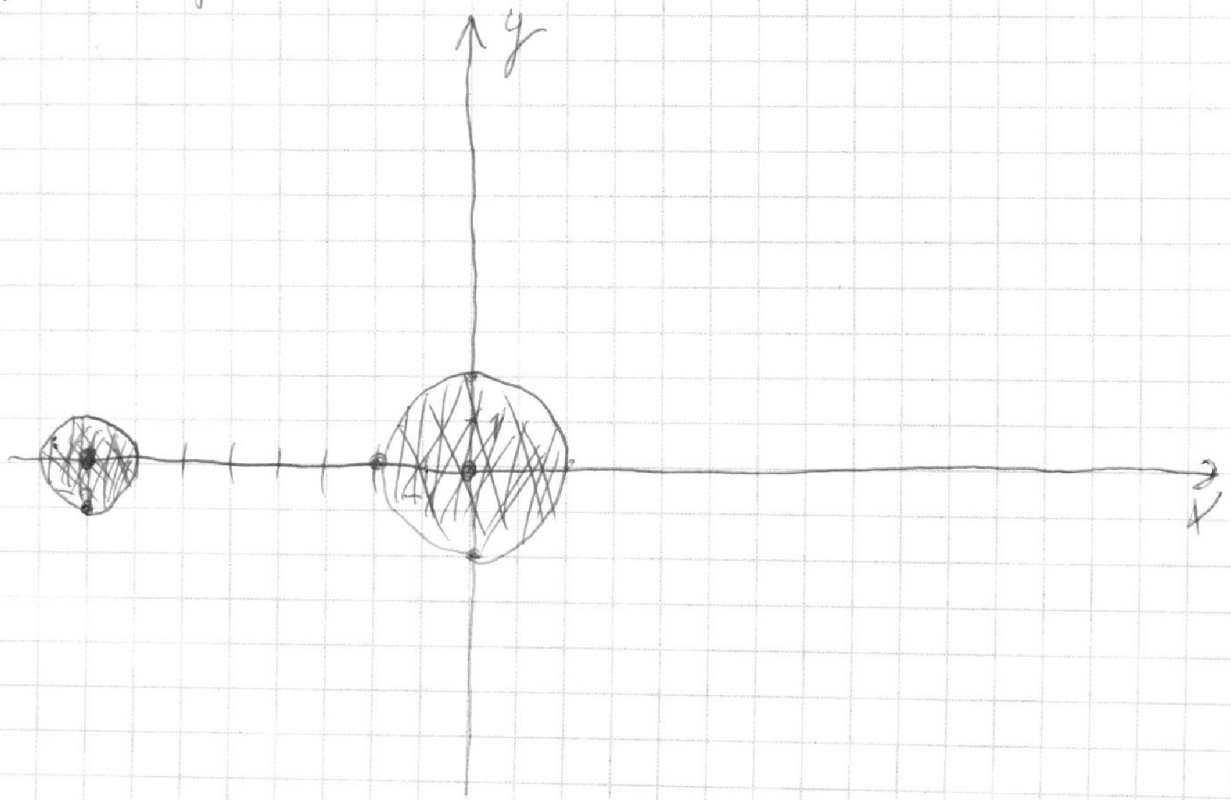

$ax - y + 10b = 0$ ← прямая

На одной странице можно оформлять **только одну** задачу.
Отметьте крестиком номер задачи,
решение которой представлено на странице:

1	2	3	4	5	6	7
X	X	X	X	X	X	X

Если отмечено более одной задачи или не отмечено ни одной задачи,
страница считается черновиком и не проверяется. Порча QR-кода недопустима!

МФТИ

№ 3

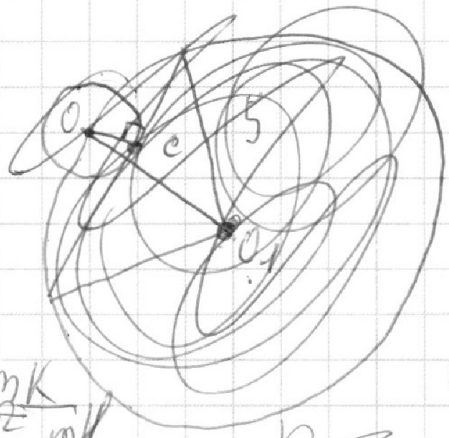

$\frac{a+b}{a^2-6ab+b^2}=mk$

$a^2-6ab+b^2=mn$

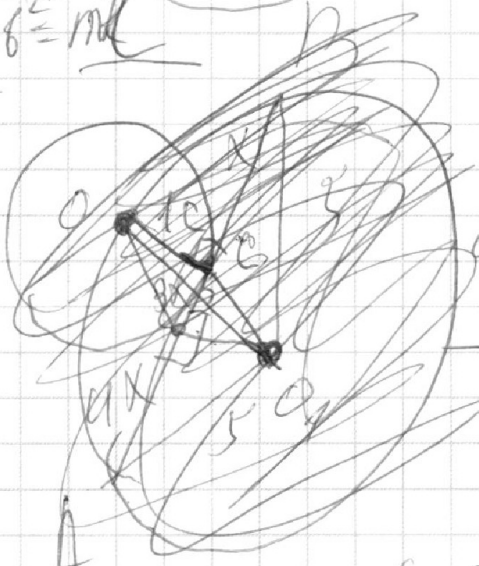

$\frac{1}{a^2-6ab+b^2}$

$\frac{a+b}{a^2-6ab+b^2}=$

$D=30b^2-4b^2=32b^2$

$a_2=\frac{6b+4\sqrt{2}b}{2}=3b+2\sqrt{2}b$

$(3+2\sqrt{2})b$

$a+b=mk$

$(a+b)^2-8ab=mn$

$m^2k^2-8ab=mn$

$m^2k^2-mn=8ab$

$a^2-6ab+b^2+a^2-6ab+b$

$\frac{a+b}{a^2-6ab+b^2}$

На одной странице можно оформлять **только одну** задачу.
Отметьте крестиком номер задачи,
решение которой представлено на странице:

1	2	3	4	5	6	7
X	X	X	X	X	X	X

Если отмечено более одной задачи или не отмечено ни одной задачи,
страница считается черновиком и не проверяется. Порча QR-кода недопустима!

МФТИ

продолжение № 3

$$\sin\alpha = \frac{25 - 25 + 5x^2 - 1}{2\sqrt{25 - 5x^2}} = \frac{5x^2 - 1}{2\sqrt{25-5x^2}}$$

$x \neq \sqrt{5}, -\sqrt{5}$

при $x = \sqrt{5}, -\sqrt{5}$

$1 + 25 - 25 + 0 = 25 \Rightarrow$

$1 \neq 25$

$$\cos\alpha = \frac{4x^2}{2x\sqrt{25-5x^2}}$$

при $x \neq 0$

$x \neq 0$ т.к $x = CB$

$25 = 25$

$26 + 10\sin\alpha = 25$

$10\sin\alpha = 1$

$\sin\alpha = \frac{1}{10}$

$$\cos\alpha = \frac{2x}{\sqrt{25-5x^2}}$$

$$1 - x^2 + 2\sqrt{25-5x^2}\left(\frac{5x^2-1}{2\sqrt{25-5x^2}} - \frac{2x^2}{\sqrt{25-5x^2}}\right) = 0$$

$$1 - x^2 + 5x^2 - 1 - 4x^2 = 0$$

На одной странице можно оформлять **только одну** задачу.
Отметьте крестиком номер задачи,
решение которой представлено на странице:

1	2	3	4	5	6	7
X	X	X	X	X	X	X

Если отмечено более одной задачи или не отмечено ни одной задачи,
страница считается черновиком и не проверяется. Порча QR-кода недопустима!

МФТИ

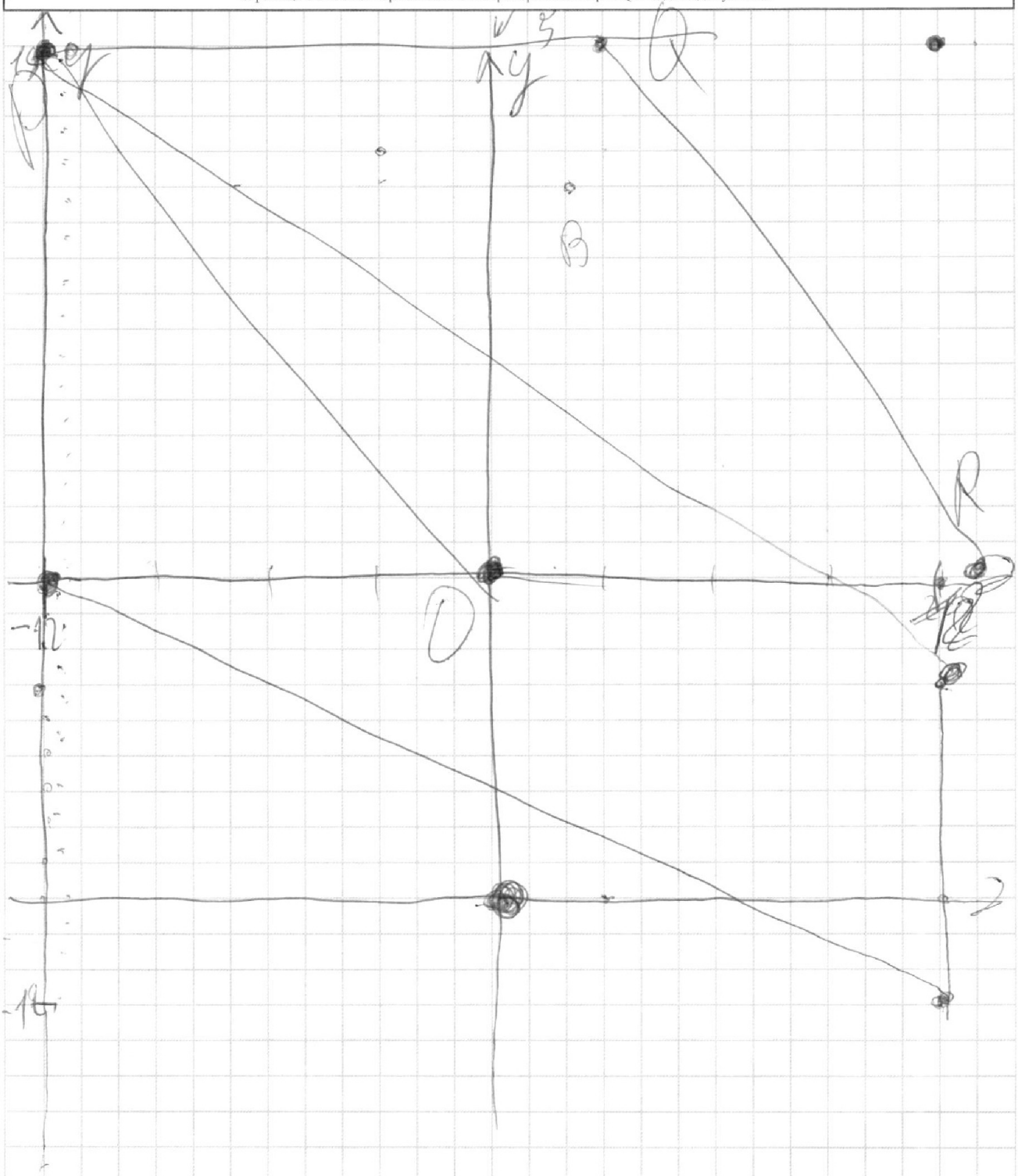

На одной странице можно оформлять **только одну** задачу.
Отметьте крестиком номер задачи,
решение которой представлено на странице:

1	2	3	4	5	6	7
☒	☒	☒	☒	☒	☒	☒

Если отмечено более одной задачи или не отмечено ни одной задачи,
страница считается черновиком и не проверяется. Порча QR-кода недопустима!

МФТИ

продолжение № 3

$OA = \sqrt{1+49x^2}$

$\cos\alpha = \frac{4x^2}{2x\sqrt{25-5x^2}} = \frac{2x}{\sqrt{25-5x^2}}$

$\sin\alpha = \frac{25-25+5x^2-1}{2\sqrt{25-5x^2}} = \frac{5x^2-1}{2\sqrt{25-5x^2}}$

$1-x^2+2\sqrt{25-5x^2}\left(\frac{5x^2-1}{2\sqrt{25-5x^2}}-\frac{2x^2}{\sqrt{25-5x^2}}\right)=0$

$1-x^2+5x^2-1-4x^2=0$

$0=0$

На одной странице можно оформлять **только одну** задачу.
Отметьте крестиком номер задачи,
решение которой представлено на странице:

1	2	3	4	5	6	7
X	X	X	X	X	X	X

Если отмечено более одной задачи или не отмечено ни одной задачи,
страница считается черновиком и не проверяется. Порча QR-кода недопустима!

МФТИ

№ 2

$$\frac{a+b}{a^2-6ab+b^2} = \frac{a+b}{(a+b)^2-8ab} = \frac{m\cdot k}{m\cdot n}$$

$$a^2-6ab+b^2 = \left(a-(3-2\sqrt{2})b\right)\left(a-(3+2\sqrt{2})b\right)$$

$$D = 36b^2-4b^2 = 32b^2$$

$$a_1 = \frac{6b+4\sqrt{2}b}{2} = (3+2\sqrt{2})b$$

$$a_2 = (3-2\sqrt{2})b$$

$$a+b = m\cdot k$$

$$\left(a-(3-2\sqrt{2})b\right)\left(a-(3+2\sqrt{2})b\right) = m\cdot n$$

$3-2\sqrt{2} \notin \mathbb{N}$ $\qquad$ $n \notin \mathbb{N}$

$3+2\sqrt{2} \notin \mathbb{N}$

На одной странице можно оформлять **только одну** задачу.
Отметьте крестиком номер задачи,
решение которой представлено на странице:

1 ☒ 2 ☒ 3 ☒ 4 ☒ 5 ☒ 6 ☒ 7 ☒

Если отмечено более одной задачи или не отмечено ни одной задачи,
страница считается черновиком и не проверяется. Порча QR-кода недопустима!

МФТИ

~~продолжение №6~~

$$\cancel{\begin{cases} |10b| - 2\sqrt{a^2+1} < 0 \\ (10b - 2\sqrt{a^2+1})(10b + 2\sqrt{a^2+1}) < 0 \\ (10b - 8a - \sqrt{a^2+1})(10b - 8a + \sqrt{a^2+1}) > 0 \end{cases}}$$

$$\cancel{\begin{cases} (10b - 2\sqrt{a^2+1})(10b + 2\sqrt{a^2+1}) > 0 \\ (10b - 8a - \sqrt{a^2+1})(10b - 8a + \sqrt{a^2+1}) < 0 \end{cases}}$$

№2

$$\cancel{\frac{a+b}{a^2-6ab+b^2} = \frac{a}{a^2-6ab+b^2} + \frac{b}{a^2-6ab+b^2} = \frac{1}{a-6b+b^2} + \frac{1}{a^2-6a+b} = \frac{a^2-6a+b+a-6b+b^2}{}}$$

$$\cancel{D = 36b^2 - 4a^2 - 6ab}$$

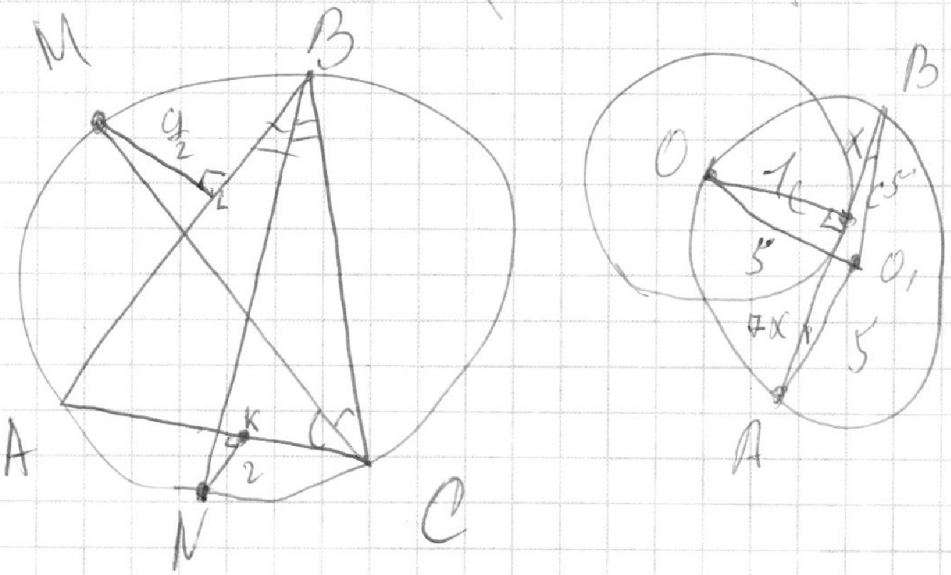